Εκπαίδευση Μουσουλμανοπαίδων 2002-04

ΕΚΠΑΙΔΕΥΣΗ ΣΤΙΣ ΦΥΣΙΚΕΣ ΕΠΙΣΤΗΜΕΣ

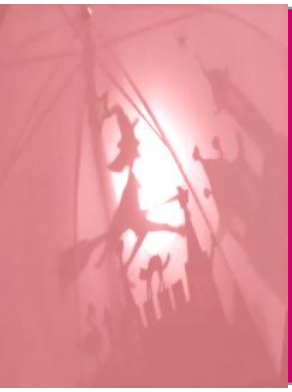

Ο ΚΟΣΜΟΣ ΤΗΣ ΖΩΗΣ

Ο ΚΑΤΑΣΚΕΥΑΣΜΕΝΟΣ ΚΟΣΜΟΣ

Α΄ μέρος: Α΄τάξη Γυμνασίου

Βιβλίο Δραστηριοτήτων

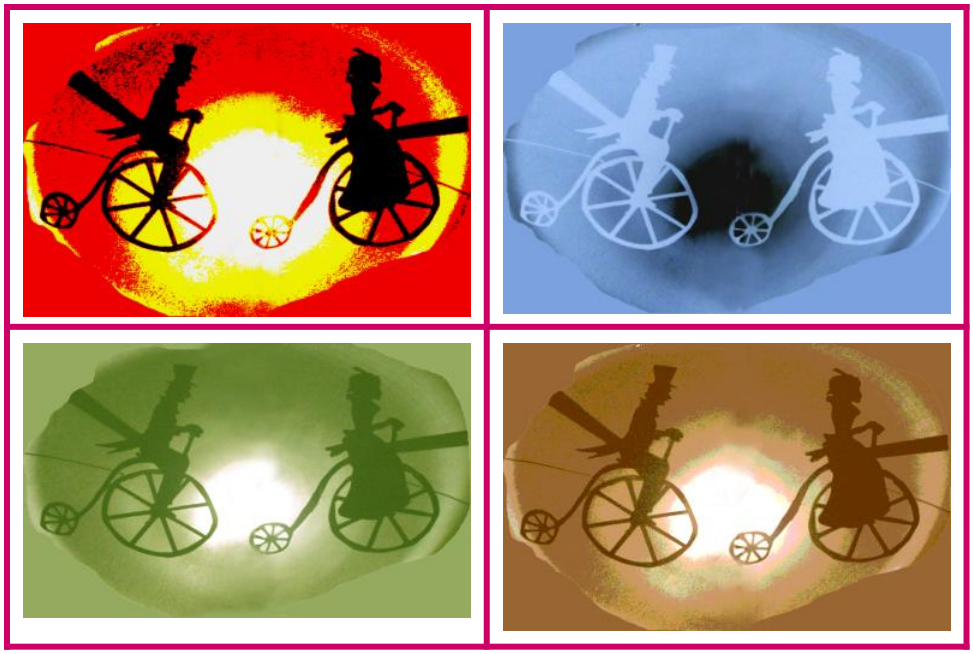

Αθήνα 2004

Βιβλίο Δραστηριοτήτων

Ο ΚΟΣΜΟΣ ΤΗΣ ΖΩΗΣ –
Ο ΚΑΤΑΣΚΕΥΑΣΜΕΝΟΣ ΚΟΣΜΟΣ

ΕΚΠΑΙΔΕΥΣΗ ΜΟΥΣΟΥΛΜΑΝΟΠΑΙΔΩΝ 2002 – 2004
ΕΠΕΑΕΚ ΙΙ ΜΕΤΡΟ 1.1 ΕΝΕΡΓΕΙΑ 1.1.1
ΦΟΡΕΑΣ ΥΛΟΠΟΙΗΣΗΣ: ΕΘΝΙΚΟ ΚΑΙ ΚΑΠΟΔΙΣΤΡΙΑΚΟ ΠΑΝΕΠΙΣΤΗΜΙΟ ΑΘΗΝΩΝ / ΕΛΚΕ
ΥΠΕΥΘΥΝΗ ΕΡΓΟΥ: ΚΑΘΗΓΗΤΡΙΑ ΑΝΝΑ ΦΡΑΓΚΟΥΔΑΚΗ

Η ΠΡΑΞΗ ΣΥΓΧΡΗΜΑΤΟΔΟΤΕΙΤΑΙ ΑΠΟ ΚΟΙΝΟΤΙΚΟΥΣ ΠΟΡΟΥΣ (ΕΥΡΩΠΑΪΚΟ ΚΟΙΝΩΝΙΚΟ ΤΑΜΕΙΟ) ΚΑΙ ΕΘΝΙΚΟΥΣ ΠΟΡΟΥΣ ΚΑΤΑ 75% ΚΑΙ 25% ΑΝΤΙΣΤΟΙΧΑ, ΣΕ ΣΧΕΣΗ ΜΕ ΤΟ ΣΥΝΟΛΙΚΟ ΠΡΟΫΠΟΛΟΓΙΣΜΟ ΤΟΥ ΕΡΓΟΥ

Δράση: ΕΚΠΑΙΔΕΥΣΗ ΣΤΙΣ ΦΥΣΙΚΕΣ ΕΠΙΣΤΗΜΕΣ

Ομάδα ανάπτυξης, εφαρμογής και αξιολόγησης εκπαιδευτικού υλικού

ΕΠΙΣΤΗΜΟΝΙΚΟΣ ΥΠΕΥΘΥΝΟΣ: Βασίλης Τσελφές

ΣΥΓΓΡΑΦΙΚΗ/ΕΠΙΣΤΗΜΟΝΙΚΗ ΟΜΑΔΑ: Δημήτρης Ψύλλος, Πέτρος Καριώτογλου, Νανά Αντωνιάδου, Γιώργος Φασουλόπουλος, Γιώργος Έψιμος και Μανώλης Πατσαδάκης.

ΣΥΝΤΟΝΙΣΤΕΣ ΠΙΛΟΤΙΚΗΣ ΕΦΑΡΜΟΓΗΣ: Χρήστος Γκοτζαρίδης και Αντώνης Πολατίδης.

ΕΚΠΑΙΔΕΥΤΙΚΟΙ ΠΟΥ ΣΥΜΜΕΤΕΙΧΑΝ ΣΤΗΝ ΠΙΛΟΤΙΚΗ ΕΦΑΡΜΟΓΗ ΤΩΝ ΥΛΙΚΩΝ: Ευθύμιος Αθανασόπουλος, Βασίλης Αλειφέρης, Ιωάννης Γαβαλάς, Ευδοκία Γούσγουλα, Κυριακή Δοβρίδου, Δημήτρης Δούζης, Κλεόβουλος Ηλιάδης, Μαρία Ιωαννίδου, Κατερίνα Καρατζιά, Στέλιος Κοντός, Αντώνης Κοπασάκης, Νίκος Κραγιόπουλος, Γιώργος Λαγκάζαλης, Κων/νος Ματακίδης, Μαρία Μουστάκα, Αικατερίνη Ντόντη, Βασίλης Ουρλάκης, Δημήτρης Πανιώρας, Σπύρος Πανταζής, Αναστασία Παραθυρά, Σταύρος Ρόιδος, Ελευθερία Σκουλαρίδου, Νίκος Σουνδουλουνάκης και Όλγα Χαιροπούλου.

ΤΕΧΝΙΚΗ ΕΠΙΜΕΛΕΙΑ: Κώστας Πιπίλης

ΦΩΤΟΓΡΑΦΙΕΣ ΕΞΩΦΥΛΛΟΥ: Από έργα φοιτητριών του ΤΕΑΠΗ που πραγματοποιήθηκαν στο πλαίσιο μαθήματος Θεάτρου Σκιών, με διδάσκουσα την Αντιγόνη Παρούση.

ΠΑΡΑΓΩΓΗ: ΚΟΙΝΟΠΡΑΞΙΑ ΤΩΝ ΕΤΑΙΡΕΙΩΝ «MULTIMEDIA Α.Ε.»,
«ΕΛΛΗΝΙΚΑ ΓΡΑΜΜΑΤΑ Α.Ε.» & «ΕΚΤΥΠΩΣΕΙΣ IRIS ΑΕΒΕ»

ISBN 960

ΥΠΟΥΡΓΕΙΟ ΕΘΝΙΚΗΣ ΠΑΙΔΕΙΑΣ ΚΑΙ ΘΡΗΣΚΕΥΜΑΤΩΝ
ΕΙΔΙΚΗ ΥΠΗΡΕΣΙΑ ΔΙΑΧΕΙΡΙΣΗΣ ΕΠΕΑΕΚ
ΕΥΡΩΠΑΪΚΗ ΕΝΩΣΗ
ΣΥΓΧΡΗΜΑΤΟΔΟΤΗΣΗ
ΕΥΡΩΠΑΪΚΟ ΚΟΙΝΩΝΙΚΟ ΤΑΜΕΙΟ
ΕΥΡΩΠΑΪΚΟ ΤΑΜΕΙΟ ΠΕΡΙΦΕΡΕΙΑΚΗΣ ΑΝΑΠΤΥΞΗΣ

ΠΑΙΔΕΙΑ ΜΠΡΟΣΤΑ
2ο Επιχειρησιακό Πρόγραμμα
Εκπαίδευσης και Αρχικής
Επαγγελματικής Κατάρτισης

ΕΚΠΑΙΔΕΥΣΗ ΜΟΥΣΟΥΛΜΑΝΟΠΑΙΔΩΝ 2002-04
ΕΚΠΑΙΔΕΥΣΗ ΣΤΙΣ ΦΥΣΙΚΕΣ ΕΠΙΣΤΗΜΕΣ

Βιβλίο Δραστηριοτήτων

Ο ΚΟΣΜΟΣ ΤΗΣ ΖΩΗΣ – Ο ΚΑΤΑΣΚΕΥΑΣΜΕΝΟΣ ΚΟΣΜΟΣ

Α΄ μέρος: Α΄ Τάξη Γυμνασίου

Β΄ μέρος: Α΄ Τάξη Γυμνασίου

Συγγραφική ομάδα: Νανά Αντωνιάδου, Δημήτρης Ψύλλος, Βασίλης Τσελφές και Γιώργος Φασουλόπουλος

Αθήνα 2004

ΕΥΧΑΡΙΣΤΙΕΣ

Θα θέλαμε να εκφράσουμε τις ευχαριστίες μας στους μαθητές και στις μαθήτριες των Γυμνασίων της Θράκης στα οποία πραγματοποιήθηκε η πιλοτική εφαρμογή του εκπαιδευτικού υλικού.

Ευχαριστούμε, επίσης, τους εκπαιδευτικούς που συμμετείχαν στα επιμορφωτικά σεμινάρια και στις συζητήσεις με υπομονή και συνέπεια, για σχεδόν δύο σχολικές χρονιές. Οι παρατηρήσεις τους ήταν πολύ σημαντικές για την ολοκλήρωση της δουλειάς μας.

Τέλος, ευχαριστούμε όλους τους συνεργάτες του προγράμματος «Εκπαίδευση Μουσουλμανοπαίδων 2002 – 2004». Η συνύπαρξή μας στο πεδίο και οι συζητήσεις στους χώρους των συνεδριάσεων συνέθεσαν για μας μια θετική εμπειρία, της οποίας τα σημάδια διατρέχουν το εκπαιδευτικό υλικό που έχετε στα χέρια σας.

Οι συγγραφείς

ΠΡΟΛΟΓΟΣ

Σε αυτή τη σειρά των μαθημάτων **θα μελετήσουμε** τον **κόσμο της ζωής** (ένα κομμάτι από τον πραγματικό κόσμο μέσα στον οποίο βρεθήκαμε να ζούμε) και ένα κομμάτι **του κατασκευασμένου,** από τον άνθρωπο, **κόσμου**.

Με τον **κόσμο της ζωής**, ένα μέρος του πραγματικού κόσμου, ασχολείται κυρίως η **Βιολογία,** αλλά και πλήθος συγγενείς προς αυτή επιστήμες (όπως η Ιατρική, η Γεωπονία, η Γενετική, η Οικολογία…).

Με κατασκευασμένα από εμάς κομμάτια του κόσμου ασχολούνται κυρίως η **Φυσική**, η **Χημεία** και η **Τεχνολογία**.

Τον κόσμο της ζωής δεν μπορούμε (τουλάχιστον μέχρι τώρα) να τον κατασκευάσουμε. **Μπορούμε κυρίως** να τον **παρατηρούμε** και να **προσπαθούμε να κατανοήσουμε πώς λειτουργεί**. Όπου, βέβαια, είναι δυνατόν παρεμβαίνουμε και τον αλλάζουμε, προσέχοντας όμως να μην τον καταστρέψουμε.

Ο **κατασκευασμένος** κόσμος είναι **πολύ πιο απλός** από τον **πραγματικό**, πολύ πιο απλός από τον κόσμο της ζωής. Εμείς τον φτιάχνουμε έτσι. Το αποτέλεσμα είναι ότι τα κομμάτια του λειτουργούν πολύ **πιο** «**κανονικά**» και «**προβλέψιμα**» από ό,τι τα κομμάτια του πραγματικού κόσμου. Τα χαρακτηριστικά τους μπορούν να **μετρηθούν** και τα φαινόμενά τους **ακολουθούν** αρκετά σταθερούς **«νόμους»**. Έτσι τα φτιάχνουμε, τα μετασχηματίζουμε και τα χρησιμοποιούμε στην καθημερινή μας ζωή, για να την κάνουμε πιο εύκολη.

Στο βάθος πάντα **ελπίζουμε** ότι οι κανονικότητες, οι νόμοι και οι μετρήσεις, που βρίσκουμε με τις κατασκευές μας, **θα** μας **βοηθήσουν να κατανοήσουμε και τον πραγματικό κόσμο** (ακόμη και τον κόσμο της ζωής). Η ελπίδα αυτή δεν έχει γίνει ακόμη πραγματικότητα, αν και πολλές φορές φάνηκε ότι οι επιστήμονες πλησίαζαν αυτό το στόχο.

Για παράδειγμα, με μία απλή κατασκευή, όπως είναι το **εκκρεμές** (αυτή την κατασκευή θα μελετήσουμε στη σειρά των μαθημάτων που έχετε στα χέρια σας, ως κομμάτι του κατασκευασμένου κόσμου) μπορούμε να φτιάξουμε ρολόγια, βαλβίδες ασφαλείας, εντυπωσιακά διακοσμητικά, παιχνίδια, κ.λπ.

Προεκτείνοντας, στη συνέχεια, τις κανονικότητες και τους «νόμους» που ακολουθεί το εκκρεμές και στον πραγματικό κόσμο (κανονικότητες και νόμοι των αρμονικών κινήσε-

ων), φαίνεται ότι μπορούμε να κατανοήσουμε καλύτερα πράγματα που δεν μπορούμε ούτε καν να δούμε (όπως τη δομή και τις ιδιότητες της ύλης).

Από την άλλη μεριά, τις σύνθετες ζωντανές υπάρξεις, όπως είναι ένα κύτταρο ή ένας οργανισμός (αυτά θα τα μελετήσουμε ως μέρη του κόσμου της ζωής), μπορούμε κυρίως να τις κατανοήσουμε ως προς το πώς είναι δομημένες και το πώς λειτουργούν. Δεν φαίνεται να μπορούμε ούτε να τις κατασκευάσουμε ούτε να φτιάξουμε κάτι καλό και σημαντικό απ' αυτές. Έτσι, η παρέμβασή μας πάνω τους είναι «σοφή» αν έχει στόχο κυρίως την προστασία τους. Πράγματα που δεν μπορούμε να τα φτιάξουμε δεν είναι καθόλου έξυπνο να τα χαλάμε…, αν και δεν ακολουθούμε πάντα αυτόν τον κανόνα (ίσως δεν είμαστε τόσο έξυπνοι όσο νομίζουμε).

Με τη σειρά, λοιπόν, των μαθημάτων που ακολουθούν, **θα αρχίσετε** ένα διπλό «**ταξίδι**» στο χώρο ενός μεγάλου ανθρώπινου εγχειρήματος: Ενα «ταξίδι» επιστημονικής μελέτης και εργασίας, από τη μια στον κόσμο, της ζωής, και από την άλλη, σε ένα κομμάτι του κατασκευασμένου, από τον άνθρωπο, κόσμου.

Το «ταξίδι» αυτό αρκετοί υποστηρίζουν ότι είναι όμορφο.
Εμείς νομίζουμε ότι θα σας αρέσει αν έχετε περιέργεια και υπομονή.
Γι' αυτό θα σας λέγαμε ότι το «ταξίδι» που τώρα αρχίζετε είναι στο χέρι σας αν θα το τελειώσετε κιόλας.

Εμείς σας ευχόμαστε καλή επιτυχία!

Α΄ Μέρος

Ο ΚΟΣΜΟΣ ΤΗΣ ΖΩΗΣ

Νανά Αντωνιάδου και Δημήτρης Ψύλλος

ΠΕΡΙΕΧΟΜΕΝΑ

Φύλλο Εργασίας 1: Τι είναι ζωή; …… 15
Φύλλο Εργασίας 2: Χαρακτηριστικά της ζωής …… 17
Φύλλο Εργασίας 3: Μελέτη του κυττάρου …… 18
Φύλλο Εργασίας 4: Κατασκευή μοντέλου ζωικού και φυτικού κυττάρου 21
Φύλλο Εργασίας 5: Μικροσκοπική παρατήρηση κυττάρου ……23
Φύλλο Εργασίας 6: Επίπεδα οργάνωσης της ζωής …… 24
Φύλλο Εργασίας 7: Η ποικιλία της ζωής στη γη …… 28
Φύλλο Εργασίας 8: Η μετακίνηση των οργανισμών ……32
Φύλλο Εργασίας 9: Η στήριξη των οργανισμών …… 34
Φύλλο Εργασίας 10: Η κίνηση των ζώων …… 37
Φύλλο Εργασίας 11: Μύες και κινήσεις …… 40
Φύλλο Εργασίας 12: Ο ανθρώπινος σκελετός …… 43
Φύλλο Εργασίας 13: Τροφή και οργανισμοί …… 46
Φύλλο Εργασίας 14: Πώς τρέφονται τα φυτά; …… 50
Φύλλο Εργασίας 15: Το ταξίδι της τροφής στο ανθρώπινο σώμα …… 52
Φύλλο Εργασίας 16: Τα δόντια μας …… 55
Φύλλο Εργασίας 17: Διατροφή και υγεία …… 60
Φύλλο Εργασίας 18: Σερφάροντας στο κυκλοφορικό σύστημα …… 65
Φύλλο Εργασίας 19: Η καρδιά μας …… 74
Φύλλο Εργασίας 20: Η κυκλοφορία του αίματος …… 77
Φύλλο Εργασίας 21: Η αναπνοή στον άνθρωπο …… 80
Φύλλο Εργασίας 22: Πώς λειτουργούν οι πνεύμονες; …… 85
Φύλλο Εργασίας 23: Η αναπαραγωγή στα ζώα …… 88
Φύλλο Εργασίας 24: Η αναπαραγωγή στον άνθρωπο …… 94
Φύλλο Εργασίας 25: Το ανθρώπινο σώμα …… 97

ΦΥΛΛΟ ΕΡΓΑΣΙΑΣ 1: ΤΙ ΕΙΝΑΙ ΖΩΗ;

1. Αν κοιτάξετε γύρω σας θα δείτε ότι:

- Κάποια πράγματα έχουν ζωή, π.χ. ένα φυτό, και λέγονται **έμβια** ή **ζωντανοί οργανισμοί**.
- Κάποια άλλα δεν έχουν ζωή, π.χ. μια πέτρα, και λέγονται **άβια**.
- Κάποια άλλα είχαν κάποτε ζωή γιατί προέρχονται από ζωντανούς οργανισμούς αλλά τώρα δεν έχουν, π.χ. ένα βιβλίο, και λέγονται **νεκρά**.

− Πάρτε τη φωτογραφία που σας έδωσε ο καθηγητής σας και κολλήστε τη στο παρακάτω πλαίσιο:

− Σημειώστε τα αντικείμενα ή τους οργανισμούς που αναγνωρίζετε στη φωτογραφία.

…….
……
……

- Γράψτε στην κατάλληλη στήλη του παρακάτω πίνακα τα αντικείμενα και τους οργανισμούς που αναγνωρίσατε στη φωτογραφία.

Έμβια	Άβια	Νεκρά

2. Για την ταξινόμηση των αντικειμένων της φωτογραφίας σε έμβια, άβια και νεκρά βασιστήκατε σε κάποια χαρακτηριστικά γνωρίσματα της ζωής που έχουν ή δεν έχουν.

- Συζητήστε μεταξύ σας και καταγράψτε ποια χαρακτηριστικά της ζωής ξεχωρίζουν τα έμβια (ζωντανοί οργανισμοί) από τα άβια αντικείμενα:

……..
……..
……..
……..
……..
……..

- Συζητήστε μεταξύ σας σε ποια κατηγορία θα τοποθετούσατε ένα σπέρμα, π.χ. ένα φασόλι, και γιατί;

ΦΥΛΛΟ ΕΡΓΑΣΙΑΣ 2: ΧΑΡΑΚΤΗΡΙΣΤΙΚΑ ΤΗΣ ΖΩΗΣ

1. Αν και είναι δύσκολο να ορίσει κάποιος με ακρίβεια τι είναι «ζωή», μπορεί όμως να την αναγνωρίσει από τα χαρακτηριστικά της, που είναι ίδια για όλους τους ζωντανούς οργανισμούς. Στον παρακάτω πίνακα, στη στήλη Α δίνονται τα χαρακτηριστικά της ζωής και στη στήλη Β παραδείγματα των χαρακτηριστικών αυτών.

− Μελετήστε τα χαρακτηριστικά της ζωής στη στήλη Α και τα παραδείγματα των χαρακτηριστικών αυτών στη στήλη Β και στη συνέχεια **αντιστοιχίστε με βελάκια** κάθε χαρακτηριστικό της στήλης Α με το αντίστοιχο παράδειγμα της στήλης Β.

Στήλη **Α** Χαρακτηριστικά των οργανισμών	Στήλη **Β** Παραδείγματα
Κίνηση • Θρέψη • Αναπαραγωγή • Ανάπτυξη • Απέκκριση • Αναπνοή • Ερεθιστικότητα •	• Μια γάτα γεννάει γατάκια • Το πρωί πήγες στην τουαλέτα • Στο σχολείο έρχεσαι περπατώντας • Κάθε πρωί πίνεις το γάλα σου • Το δένδρο στην αυλή μεγάλωσε • Το καλοκαίρι ιδρώνεις • Για να ζήσεις, χρειάζεσαι οξυγόνο

2. Φτιάξτε μια αφίσα με τις εικόνες που έχετε μπροστά σας.

ΟΔΗΓΙΕΣ ΓΙΑ ΤΗΝ ΚΑΤΑΣΚΕΥΗ ΤΗΣ ΑΦΙΣΑΣ

Για να φτιάξετε την αφίσα, θα χρειαστεί:

- Να κολλήσετε τις εικόνες στο μεγάλο χαρτί.
- Να γράψετε τίτλο στο επάνω μέρος του χαρτιού και λεζάντα στο κάτω μέρος κάθε εικόνας με το χαρακτηριστικό των οργανισμών που απεικονίζει.
- Να κρεμάσετε την αφίσα στον τοίχο και να ετοιμαστείτε για την παρουσίασή της στους συμμαθητές σας.

ΦΥΛΛΟ ΕΡΓΑΣΙΑΣ 3: ΜΕΛΕΤΗ ΤΟΥ ΚΥΤΤΑΡΟΥ

Η βασική μονάδα της ζωής είναι το **ΚΥΤΤΑΡΟ**.

Το κύτταρο εμφανίζει όλες τις λειτουργίες της ζωής.

Όλοι οι οργανισμοί αποτελούνται από κύτταρα.

Οι οργανισμοί που αποτελούνται από ένα κύτταρο λέγονται **μονοκύτταροι**.

Οι οργανισμοί που αποτελούνται από πολλά κύτταρα λέγονται **πολυκύτταροι**.

1.

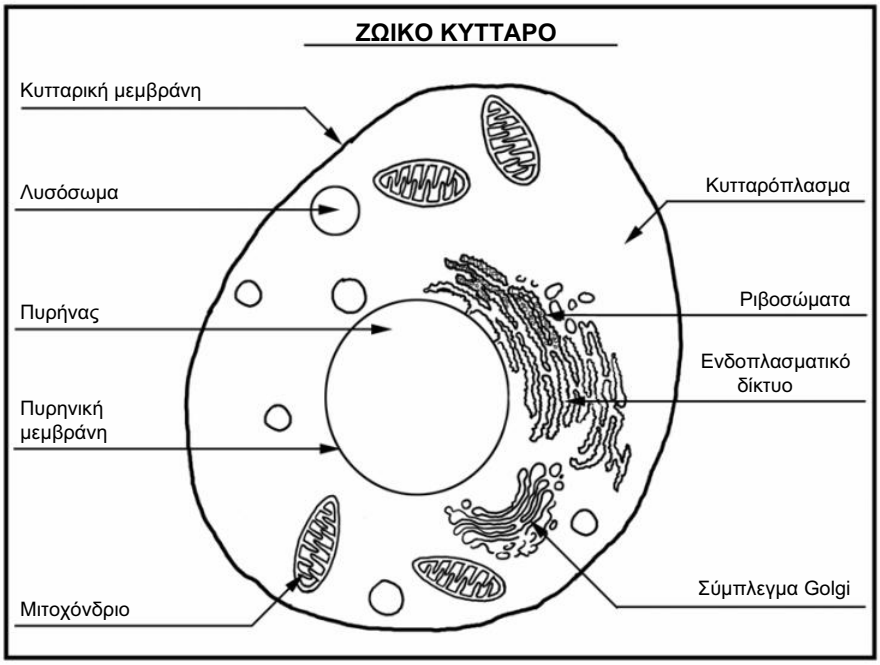

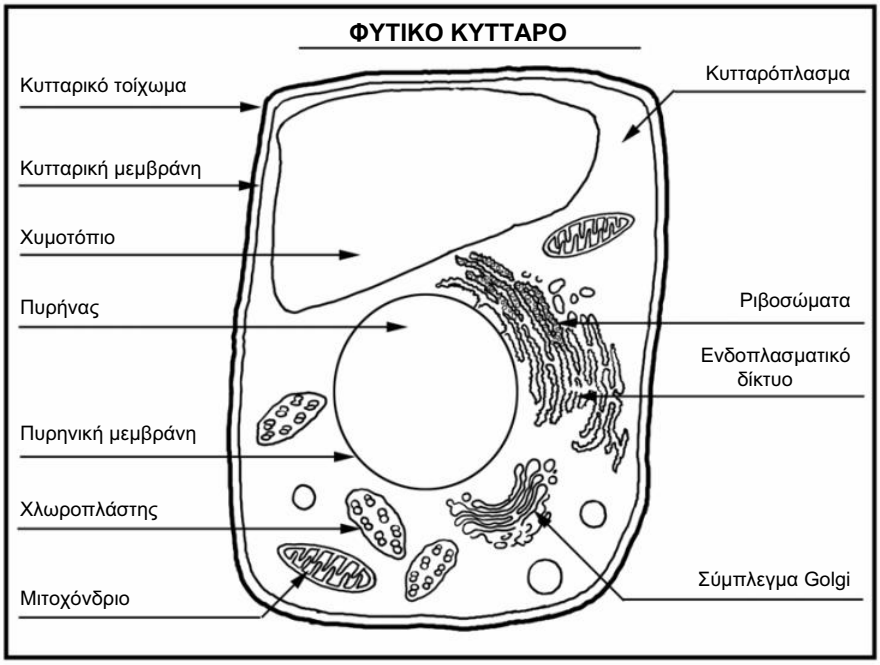

Στην επόμενη σελίδα βλέπεις τις εικόνες ενός ζωικού και ενός φυτικού κυττάρου.

− Χρωμάτισε τα μέρη κάθε κυττάρου με διαφορετικά χρώματα, φροντίζοντας να χρησιμοποιείς το ίδιο χρώμα για τα μέρη που μοιάζουν.

− Παρατήρησε την εικόνα του ζωικού κυττάρου και αναγνώρισε τα τρία βασικά του μέρη, που είναι η **κυτταρική μεμβράνη**, το **κυτταρόπλασμα** και ο **πυρήνας**.

2. Παρατήρησε την εικόνα του φυτικού κυττάρου, για να διαπιστώσεις αν υπάρχουν και σ' αυτό η κυτταρική μεμβράνη, το κυτταρόπλασμα και ο πυρήνας.

➢ Τι παρατηρείς επιπλέον στην κυτταρική μεμβράνη του φυτικού κυττάρου;
……

− Παρατήρησε στο κυτταρόπλασμα κάθε κυττάρου τα διάφορα οργανίδια. Αναγνώρισε τα **μιτοχόνδρια**.

➢ Υπάρχουν και στα δύο κύτταρα; ΝΑΙ ή ΟΧΙ (υπογράμμισε)

− Στο φυτικό κύτταρο, αναγνώρισε τους **χλωροπλάστες** και το **χυμοτόπιο**.

➢ Υπάρχουν στο ζωικό κύτταρο; ΝΑΙ ή ΟΧΙ (υπογράμμισε)

ΕΙΚΟΝΕΣ ΖΩΙΚΟΥ ΚΑΙ ΦΥΤΙΚΟΥ ΚΥΤΤΑΡΟΥ

3. Ασκήσεις – Ερωτήσεις για τη μελέτη του ζωικού και φυτικού κυττάρου

− Παρατήρησε τις εικόνες του ζωικού και του φυτικού κυττάρου. Μελέτησε τις παρακάτω προτάσεις που είναι σε πλαίσιο. Αντιστοίχισε σε κάθε πρόταση, μία από τις επόμενες λέξεις: **πυρήνας**, **χυμοτόπιο**, **μιτοχόνδρια**, **κυτταρική μεμβράνη**, **κυτταρόπλασμα**, **κυτταρικό τοίχωμα**, **χλωροπλάστες**.

…..…… → Είναι όλος ο χώρος ανάμεσα στην κυτταρική μεμβράνη και τον πυρήνα.

…… → Εδώ παράγεται η ενέργεια που χρειάζεται το κύτταρο.

…… → Περιβάλλει το κύτταρο, αλλά επιπλέον παίζει ρόλο στην ανταλλαγή ουσιών ανάμεσα στο κύτταρο και το εξωτερικό περιβάλλον και ελέγχει την είσοδο και έξοδο των διαφόρων ουσιών στο κύτταρο.

…… → Αποτελεί το μεγαλύτερο μέρος του εσωτερικού του φυτικού κυττάρου και χρησιμεύει ως χώρος αποθήκευσης νερού και άλλων ουσιών.

…….. → Είναι ένα εξωτερικό περίβλημα της κυτταρικής μεμβράνης του φυτικού κυττάρου.

…… → Βρίσκεται στο εσωτερικό του κυττάρου και περιέχει το γενετικό υλικό. Χρειάζεται για να ελέγχει τις δραστηριότητες και την κατασκευή όλου του κυττάρου.

…… → Έχουν πράσινο χρώμα και βρίσκονται μόνο στα φυτικά κύτταρα.

− Σύγκρινε τις εικόνες του ζωικού και του φυτικού κυττάρου και προσπάθησε να καταγράψεις τις ομοιότητες και τις διαφορές που υπάρχουν μεταξύ τους..

ΦΥΛΛΟ ΕΡΓΑΣΙΑΣ 4: ΚΑΤΑΣΚΕΥΗ ΜΟΝΤΕΛΟΥ ΖΩΙΚΟΥ ΚΑΙ ΦΥΤΙΚΟΥ ΚΥΤΤΑΡΟΥ

Η μέχρι τώρα εμπειρία σας από τη μελέτη του ζωικού και του φυτικού κυττάρου αφορούσε σε κύτταρα δύο διαστάσεων (δηλαδή, ζωγραφισμένα στο χαρτί). Στην πραγματικότητα, όμως, τα κύτταρα είναι τρισδιάστατα, όπως και τα αντικείμενα γύρω σας. Γι' αυτό σήμερα θα κατασκευάσετε δύο τρισδιάστατα κύτταρα, ένα ζωικό και ένα φυτικό, που τα λέμε **μοντέλα** κυττάρων.

Τα υλικά που θα χρειαστείτε είναι:

- 3 σακουλίτσες τροφίμων, 2 μεγάλες και 1 μικρή
  (οι μεγάλες σακουλίτσες θα παριστάνουν την κυτταρική μεμβράνη και η μικρή σακουλίτσα με το χρωματισμένο νερό το χυμοτόπιο)
- νερό (θα παριστάνει το κυτταρόπλασμα)
- 2 καρύδια (θα παριστάνουν τους πυρήνες των κυττάρων)
- διάφοροι σπόροι όπως κόκκοι πιπεριού, φασόλια, φουντούκια, αρακάς
  (θα παριστάνουν τα διάφορα οργανίδια)
- 1 μικρό χαρτόκουτο (θα παριστάνει το κυτταρικό τοίχωμα).

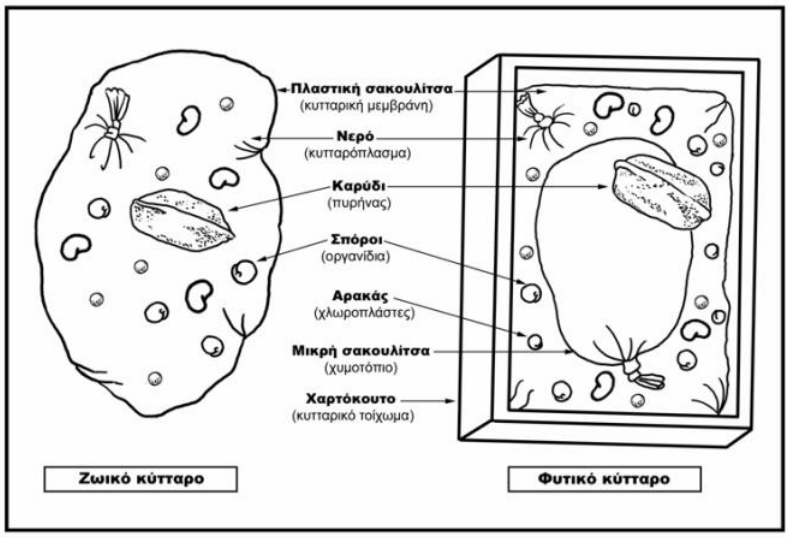

Στο παρακάτω σχήμα φαίνεται η μορφή που θα έχουν οι κατασκευές σας.

1. Για να φτιάξετε το ζωικό κύτταρο:

− Βάλτε στη μεγάλη σακουλίτσα:
  - το ένα καρύδι
  - μερικούς κόκκους πιπέρι
  - λίγα φουντούκια
  - λίγα φασόλια
  - αρκετή ποσότητα νερού.

− Δέστε καλά τη σακουλίτσα. Το μοντέλο του ζωικού κυττάρου είναι έτοιμο!

2. Για να φτιάξετε το φυτικό κύτταρο:

− Γεμίστε τη μικρή σακουλίτσα με χρωματισμένο νερό και δέστε την καλά.

− Βάλτε στη μεγάλη σακουλίτσα:
  - τη μικρή σακουλίτσα με το χρωματισμένο νερό
  - το ένα καρύδι
  - μερικούς κόκκους πιπέρι
  - λίγα φουντούκια
  - λίγα φασόλια
  - σπέρματα αρακά
  - αρκετή ποσότητα νερού.

− Δέστε καλά τη σακουλίτσα και τοποθετήστε τη στο χαρτόκουτο. Το μοντέλο του φυτικού κυττάρου είναι έτοιμο!

3. Αντιστοιχίστε τα τμήματα του κάθε μοντέλου κυττάρου που κατασκευάσατε με τα μέρη του κυττάρου. Θα σας βοηθήσουν οι εικόνες του ζωικού και του φυτικού κυττάρου από το προηγούμενο μάθημα (Φύλλο Εργασίας 3).

   καρύδι - πυρήνας
   φασόλια - μιτοχόνδρια
   φουντούκια - λυσοσώματα
   κόκκοι πιπεριού - ριβοσώματα
   αρακάς - χλωροπλάστες
   χαρτόκουτο - κυτταρικό τοίχωμα

4. Εντοπίστε τις ομοιότητες και τις διαφορές που έχουν το ζωικό και το φυτικό κύτταρο που κατασκευάσατε και συζητήστε γι’ αυτές

ΦΥΛΛΟ ΕΡΓΑΣΙΑΣ 5: ΜΙΚΡΟΣΚΟΠΙΚΗ ΠΑΡΑΤΗΡΗΣΗ ΚΥΤΤΑΡΟΥ

1. Ελέγξτε αν έχετε τα παρακάτω υλικά που θα χρειαστείτε:

Μικροσκόπιο
Αντικειμενοφόρες πλάκες
Καλυπτρίδες
Λαβίδα με λεπτά άκρα
Βελόνα ανατομίας
Σταγονομετρικά φιαλίδια με νερό και Iugol
Απορροφητικό χαρτί
Λεπίδα
Φλούδα βολβού κρεμμυδιού

- Ετοιμάστε παρασκεύασμα φυτικού κυττάρου (βολβός κρεμμυδιού) και παρατηρήστε το στο μικροσκόπιο, σύμφωνα με τις οδηγίες του καθηγητή σας.

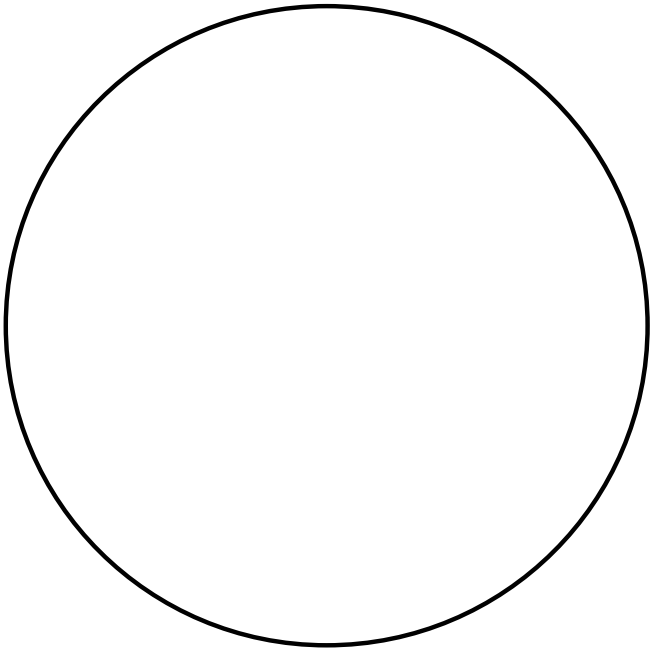

- Ζωγραφίστε την εικόνα που βλέπετε:

➢ Ποια μέρη του κυττάρου αναγνωρίζετε;

……

ΦΥΛΛΟ ΕΡΓΑΣΙΑΣ 6: ΕΠΙΠΕΔΑ ΟΡΓΑΝΩΣΗΣ ΤΗΣ ΖΩΗΣ

1. Επειδή οι πολυκύτταροι φυτικοί και ζωικοί οργανισμοί έχουν πολλά κύτταρα, για να κάνουν τις βιολογικές τους λειτουργίες, έχουν διάφορα επίπεδα οργάνωσης της ζωής. Αυτά τα επίπεδα είναι: **το κύτταρο**, **ο ιστός**, **το όργανο**, **το σύστημα οργάνων** και **ο οργανισμός**. Στον παρακάτω πίνακα, στη στήλη Α δίνονται τα επίπεδα οργάνωσης της ζωής και στη στήλη Β οι εικόνες και οι ορισμοί του καθενός.

− Μελετήστε προσεκτικά τις δύο στήλες, συζητήστε μεταξύ σας και αντιστοιχίστε με βελάκια τους όρους της στήλης Α με τις προτάσεις της στήλης Β, όπως στο παράδειγμα παρακάτω.

Στήλη Α	Στήλη Β	
Κύτταρο	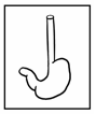	Διαφορετικοί ιστοί που κάνουν μια συγκεκριμένη λειτουργία
Ιστός	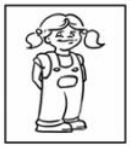	Σύνολο οργανικών συστημάτων που συνεργάζονται αρμονικά μεταξύ τους
Όργανο	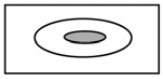	Δομική και λειτουργική μονάδα της ζωής
Σύστημα οργάνων	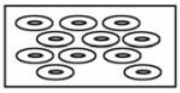	Όμοια μορφολογικά κύτταρα που εξειδικεύονται, για να κάνουν μια λειτουργία
Οργανισμός	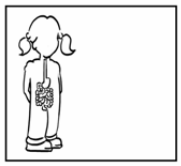	Σύνολο οργάνων που συνεργάζονται για μια λειτουργία

2. Κόψτε τις κάρτες «Επίπεδα οργάνωσης» ενός ζωικού οργανισμού (άνθρωπος) και ενός φυτικού οργανισμού (τριανταφυλλιά). Στη συνέχεια, κολλήστε και ενώστε τις κάρτες με βελάκια στον αντίστοιχο κενό χώρο (άνθρωπος, τριανταφυλλιά) με τη σωστή σειρά, ως εξής:

   κύτταρο ⟶ ιστός ⟶ όργανο ⟶ σύστημα οργάνων ⟶ οργανισμός

   Προσοχή! Λάβετε υπόψη σας ότι τα φυτά δεν διαθέτουν συστήματα οργάνων.

ΖΩΙΚΟΣ ΟΡΓΑΝΙΣΜΟΣ: **ΑΝΘΡΩΠΟΣ**

ΦΥΤΙΚΟΣ ΟΡΓΑΝΙΣΜΟΣ: **ΤΡΙΑΝΤΑΦΥΛΛΙΑ**

ΔΡΑΣΤΗΡΙΟΤΗΤΑ 2: ΚΑΡΤΕΣ «ΕΠΙΠΕΔΑ ΟΡΓΑΝΩΣΗΣ»

Α) Ζωικού οργανισμού (Άνθρωπος)

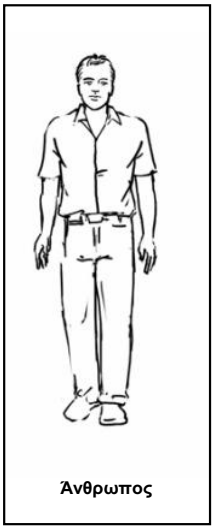

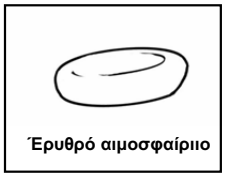

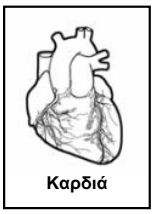

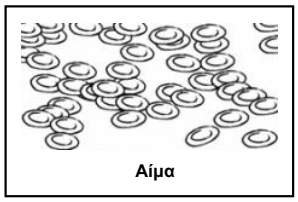

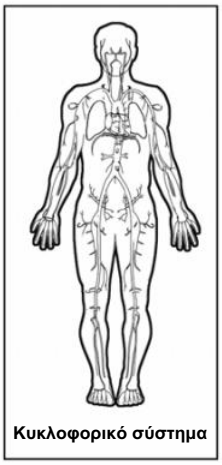

Β) Φυτικού οργανισμού (Τριανταφυλλιά)

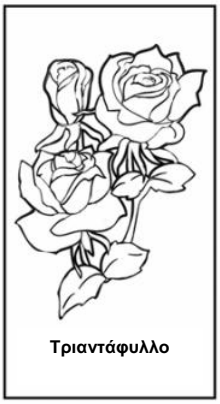

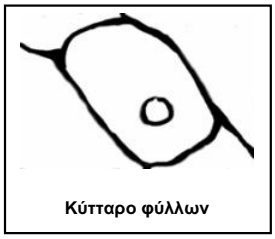

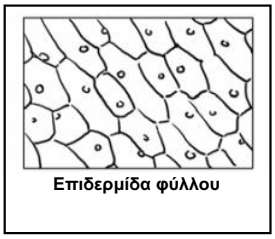

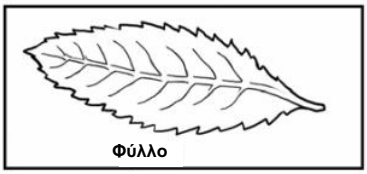

ΦΥΛΛΟ ΕΡΓΑΣΙΑΣ 7: Η ΠΟΙΚΙΛΙΑ ΤΗΣ ΖΩΗΣ ΣΤΗ ΓΗ

Έχετε προσέξει:

- ότι στην περιοχή σας οι οργανισμοί παρουσιάζουν ομοιότητες και διαφορές;
- ότι οι διαφορές αυτές παρατηρούνται σε άτομα ή ομάδες ατόμων του ίδιου είδους ή σε άτομα διαφορετικού είδους;
- ότι γενικά οι οργανισμοί παρουσιάζουν μια ποικιλία;

Το σύνολο των διαφορών που παρουσιάζουν οι οργανισμοί λέγεται **ποικιλότητα.**

1. Διαβάστε τις παρακάτω προτάσεις, συζητήστε μεταξύ σας και συμπληρώστε ποια από αυτές είναι Σωστή (Σ) ή Λάθος (Λ)

---------- Όλα τα πουλιά πετούν.

---------- Στα έλη και στα στάσιμα νερά υπάρχουν το καλοκαίρι πολλά κουνούπια.

---------- Στην έρημο δεν υπάρχουν οργανισμοί.

---------- Ένα καρύδι είναι οργανισμός.

---------- Στις λίμνες της περιοχής δεν υπάρχουν πολλά πουλιά.

---------- Το πεύκο δεν είναι οργανισμός.

---------- Στις πόλεις δεν υπάρχουν ζώα.

---------- Το δελφίνι ζει στη θάλασσα.

---------- Τα χελιδόνια φεύγουν το χειμώνα.

---------- Όλα τα αγόρια της τάξης δεν μοιάζουν μεταξύ τους.

---------- Τα μανιτάρια δεν είναι οργανισμοί.

---------- Όλες οι κότες έχουν το ίδιο χρώμα.

---------- Η λευκή αρκούδα ζει στην περιοχή σας.

---------- Όλα τα πουλιά δεν έχουν το ίδιο ράμφος.

2. Θα έχετε παρατηρήσει ότι σε κάθε φυσική περιοχή, όπως δάσος, λίμνη, θάλασσα, ζουν πληθώρα οργανισμών, φυτών και ζώων.

− Μελετήστε την εικόνα «Τα ζώα και τα φυτά της Ροδόπης» και προσπαθήστε να αναγνωρίσετε όσο το δυνατόν περισσότερους οργανισμούς.

− Καταγράψτε τα ονόματα των οργανισμών ή τις περιγραφές των οργανισμών που αναγνωρίσατε:

Ονόματα:

---	---	---
---	---	---
---	---	---
---	---	---

Περιγραφές:

……...
……...
……...
……...
……...
……...

− Συζητήστε μεταξύ σας, αν μπορείτε να τα ομαδοποιήσετε με δικά σας κριτήρια.

3. Πάρτε ένα κοχύλι από το μπολ και παρατηρήστε το.

− Γράψτε κάποια χαρακτηριστικά του σε ένα χαρτάκι, όπως μέγεθος, χρώμα, σχήμα, κάποιο σημαδάκι. Αν θέλετε, μπορείτε να το ζωγραφίσετε κιόλας.
− Όταν τελειώσετε, επιστρέψτε το κοχύλι στο μπολ.
− Στη συνέχεια, ανταλλάξτε το χαρτάκι σας με μια άλλη ομάδα και επιχειρήστε να βρείτε στο μπολ ποιο κοχύλι είναι αυτό που περιγράφεται στο χαρτάκι που πήρατε από την άλλη ομάδα.
− Ετοιμαστείτε για τη συζήτηση στην τάξη.

4. Διαβάστε τα παρακάτω ερωτήματα χωρίς να δοκιμάσετε να τα απαντήσετε:

- Γιατί τα πουλιά έχουν διαφορετικά ράμφη;
- Πότε η σουπιά χρησιμοποιεί το μελάνι της;
- Γιατί τα πίσω πόδια του βατράχου είναι μεγάλα;
- Γιατί το καλοκαίρι ιδρώνουμε;

Θα μπορούσατε να προσθέσετε και εσείς παρόμοια ερωτήματα, που να δείχνουν ότι με κάποια χαρακτηριστικά τους οι οργανισμοί καταφέρνουν να επιβιώνουν καλύτερα στο περιβάλλον που ζουν. Αυτά τα χαρακτηριστικά λέγονται **προσαρμογές**.

− Γράψτε ένα ζώο και ένα φυτό που γνωρίζετε, καθώς και κάποιο ιδιαίτερο χαρακτηριστικό που τα βοηθά στην επιβίωσή τους:

ΟΝΟΜΑ ΟΡΓΑΝΙΣΜΟΥ	ΙΔΙΑΙΤΕΡΟ ΧΑΡΑΚΤΗΡΙΣΤΙΚΟ

− Συζητήστε μεταξύ σας, σε τι εξυπηρετεί το συγκεκριμένο οργανισμό το χαρακτηριστικό αυτό.

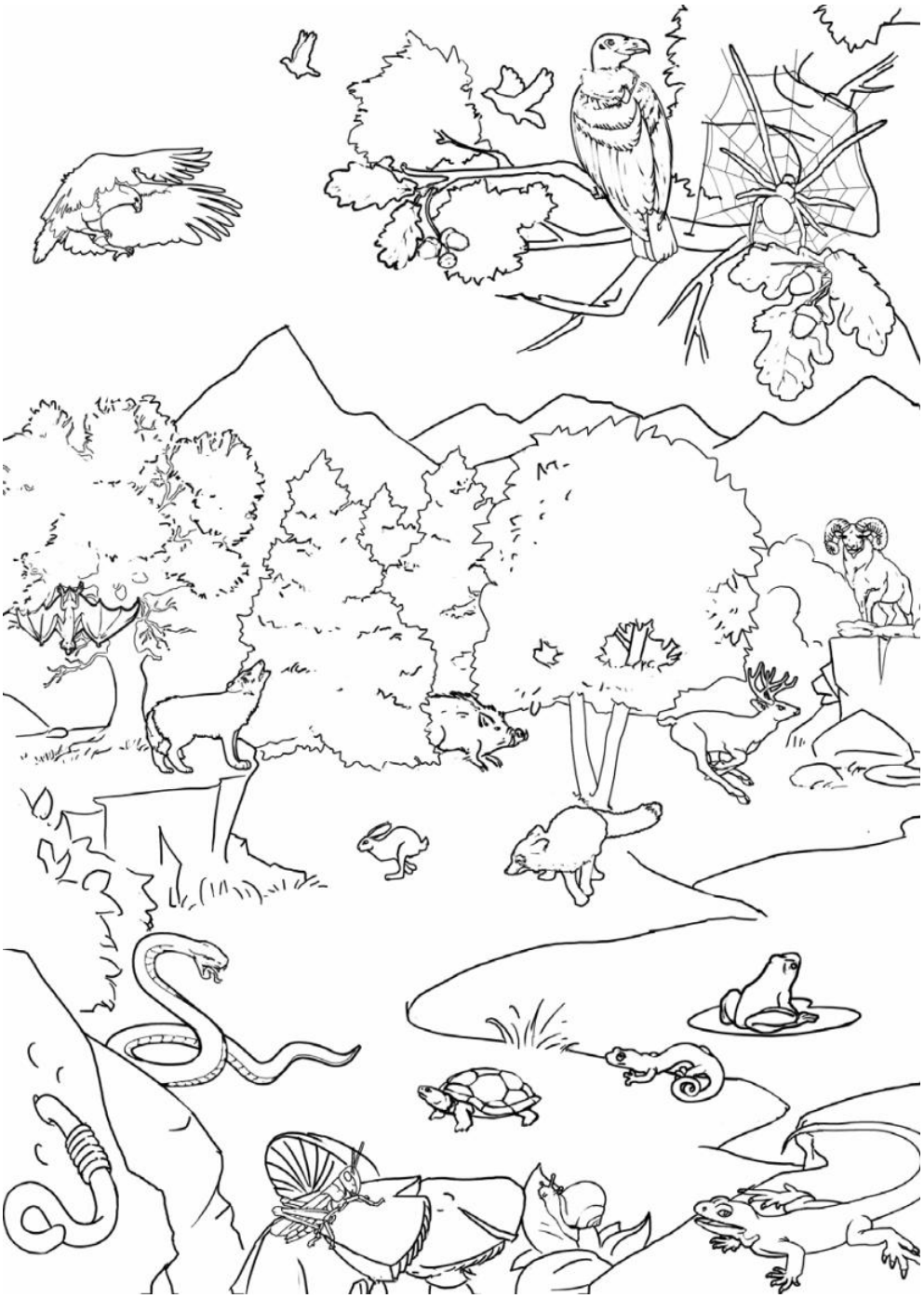

ΔΡΑΣΤΗΡΙΟΤΗΤΑ 2: «ΤΑ ΖΩΑ ΚΑΙ ΤΑ ΦΥΤΑ ΤΗΣ ΡΟΔΟΠΗΣ»

ΦΥΛΛΟ ΕΡΓΑΣΙΑΣ 8: Η ΜΕΤΑΚΙΝΗΣΗ ΤΩΝ ΟΡΓΑΝΙΣΜΩΝ

1. Η ***κίνηση*** είναι βασικό χαρακτηριστικό περισσότερο των ζώων και λιγότερο των φυτών. Η ***μετακίνηση***, όμως, ενός οργανισμού είναι συνδυασμός διαφόρων κινήσεων.

− Συζητήστε μεταξύ σας και συμπληρώστε, αν είναι κίνηση ή μετακίνηση:

- ο χορός των μελισσών ……
- η γάτα που κυνηγά ένα ποντίκι ……...
- η μετανάστευση των πουλιών ……

2. Τα ζώα μετακινούνται, για να καλύψουν βασικές καθημερινές ανάγκες τους.

− Συζητήστε μεταξύ σας και γράψτε μερικούς λόγους για τους οποίους τα ζώα χρειάζεται να μετακινούνται:

……...……..……..…
……...…..…
……..……
……...……..……..…
……...…..…
……..……
……...……..……..…
……...…..…
……..……

3. Η κινητικότητα των οργανισμών επηρεάζεται από διάφορους παράγοντες, π.χ. ***το φως***, *τη* ***θερμοκρασία***, *την* ***υγρασία***, *την* ***απουσία εχθρών***, *την* ***παρουσία τροφής*** κ.ά.

− Συζητήστε μεταξύ σας και συμπληρώστε τη στήλη Β του παρακάτω πίνακα:

Στήλη Α **Κινητικότητα οργανισμών**	**Στήλη Β** **Παράγοντες που επηρεάζουν την κινητικότητα**
− Οι λαγοί μετακινούνται για την αναζήτηση της τροφής τους κατά τις νυχτερινές ώρες.	……..
− Τα σαλιγκάρια εμφανίζονται κατά τις βραδινές ώρες ή τις βροχερές μέρες.	……..
− Πολλά τρωκτικά της ερήμου δραστηριοποιούνται τη νύχτα.	……
− Η κουκουβάγια βγαίνει για κυνήγι τη νύχτα.	……..
− Οι νυχτοπεταλούδες εμφανίζονται κατά τις νυχτερινές ώρες.	……..

ΦΥΛΛΟ ΕΡΓΑΣΙΑΣ 9: Η ΣΤΗΡΙΞΗ ΤΩΝ ΟΡΓΑΝΙΣΜΩΝ

Όπως ένα σπίτι, για να σταθεί, χρειάζεται την ύπαρξη ενός βασικού σκελετού, έτσι και οι οργανισμοί για τη στήριξή τους χρειάζεται να διαθέτουν έναν ειδικό μηχανισμό, ***το σκελετό***. Στα ζώα παρατηρούνται τρεις τύποι σκελετών: ο ***υδροστατικός σκελετός***, ο ***εξωσκελετός*** και ο ***ενδοσκελετός***.

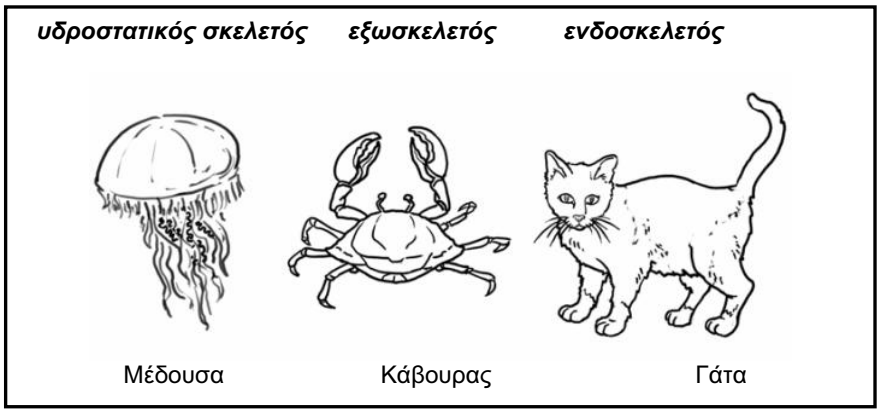

Στα παρακάτω σχέδια βλέπετε τρία ζώα που αντιστοιχούν στους τρεις διαφορετικούς τρόπους στήριξης των ζώων.

1. Για να καταλάβετε πώς λειτουργεί ο κάθε τρόπος στήριξης, παρατηρήστε το πλαστικό γάντι κουζίνας που έχετε μπροστά σας. Μοιάζει με το χέρι σας, αλλά δεν έχει τη μορφή του. Για να πάρει τη μορφή του χεριού σας, χρειάζεται να κάνετε την καθεμία από τις παρακάτω ενέργειες:

   (α) Να γεμίσετε το γάντι με νερό.

   (β) Να τοποθετήσετε εξωτερικά του γαντιού το χαρτόνι που έχει το σχήμα του χεριού και να το συγκρατήσετε με τους συνδετήρες.

   (γ) Να τοποθετήσετε στο εσωτερικό του γαντιού τα 5 αρθρωτά καλαμάκια.

- Οι τρεις τρόποι στήριξης του γαντιού που χρησιμοποιήσατε, σε ποια είδη σκελετών αντιστοιχούν;

  (α) Το γάντι με νερό αντιστοιχεί στον …….

  (β) Το γάντι με χαρτόνι αντιστοιχεί στον ……..…….

  (γ) Το γάντι με καλαμάκια αντιστοιχεί στον ……

2. Μελετήστε τις κάρτες «εικόνες ζώων» και συζητήστε μεταξύ σας για το είδος του σκελετού του κάθε ζώου.

- Κόψτε με το ψαλίδι τις εικόνες των ζώων και χωρίστε τες ανάλογα με το είδος του σκελετού.

- Γράψτε τα ονόματα των ζώων που έχουν:

Α. Υδροστατικό σκελετό: ……..……..

……..……...

Β. Εξωσκελετό: ….……..……

…….……..……...

Γ. Ενδοσκελετό: ……

….……..……...

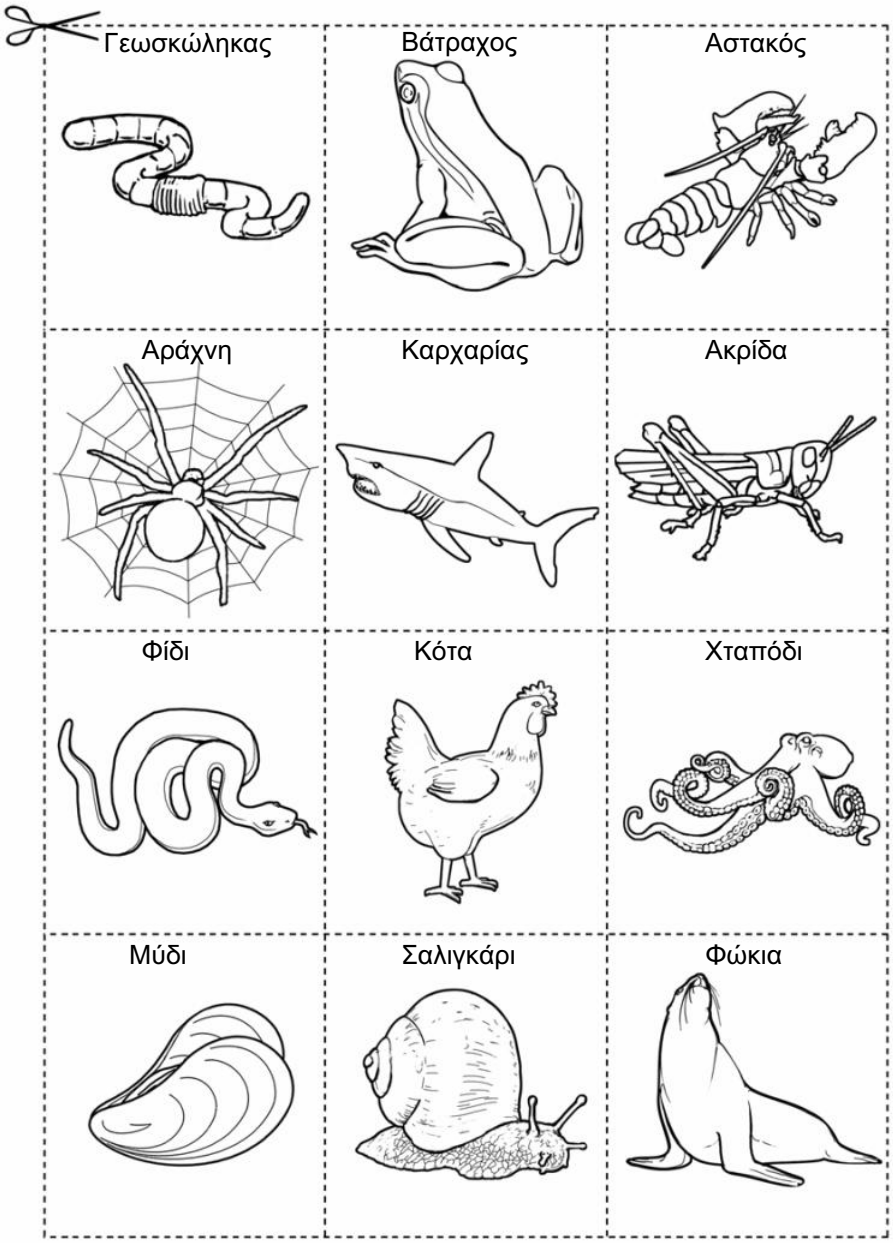

ΔΡΑΣΤΗΡΙΟΤΗΤΑ 2: ΚΑΡΤΕΣ «ΕΙΚΟΝΕΣ ΖΩΩΝ»

ΦΥΛΛΟ ΕΡΓΑΣΙΑΣ 10: Η ΚΙΝΗΣΗ ΤΩΝ ΖΩΩΝ

1. Τα ζώα κινούνται με διάφορους τρόπους. Το είδος της κίνησης του κάθε ζώου εξαρτάται από το περιβάλλον στο οποίο ζει (ξηρά, νερό, αέρας) και από τον τρόπο διαβίωσης. Υπάρχουν, λοιπόν, ζώα που κολυμπούν, άλλα που βαδίζουν, άλλα που κάνουν άλματα, άλλα που πετούν και άλλα που έρπουν.

− Μελετήστε τις κάρτες «ζώα σε κίνηση» και συμπληρώστε το όνομα του ζώου στην αντίστοιχη θέση του πίνακα:

Προσοχή! *Αν ένα ζώο κινείται με περισσότερους από έναν τρόπο, θα το τοποθετήσετε σε όλες τις θέσεις που αντιστοιχεί.*

Είδος κίνησης	**Όνομα ζώου**
Κολύμβηση	
Βάδισμα	
Άλμα	
Πτήση	
Ερπυσμός	
Καλπασμός	

2. Ετοιμαστείτε να παίξετε παντομίμα τις κινήσεις ενός ζώου της αρεσκείας σας. Στην παντομίμα θα μιμηθείτε τις κινήσεις του ζώου χωρίς να μιλάτε. Οι άλλες ομάδες θα πρέπει να καταλάβουν ποιο ζώο μιμείστε.

- Αποφασίστε στην ομάδα σας ποιο ζώο θα μιμηθείτε στο παιχνίδι. Συζητήστε για τις κινήσεις που κάνει στο περιβάλλον που ζει. Επιλέξτε το μέλος της ομάδας που θα αναλάβει να παρουσιάσει στην τάξη τις κινήσεις του ζώου της επιλογής σας.

3. Στα σπονδυλόζωα, στα οποία ανήκει και ο άνθρωπος, το βασικό στοιχείο του εσωτερικού σκελετού είναι η ***σπονδυλική στήλη***, η οποία αποτελείται από ***οστά*** (κόκαλα) που συνδέονται μεταξύ τους με τις ***αρθρώσεις***.

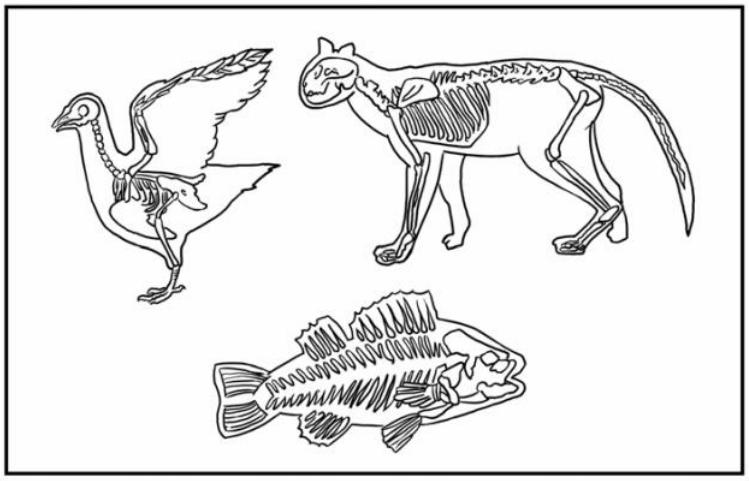

- Μελετήστε τις παρακάτω εικόνες του σκελετού ενός ψαριού, ενός πουλιού και μιας γάτας.

- Σημειώστε ποια είναι τα κοινά χαρακτηριστικά των σκελετών τους:

……

……

- Σημειώστε το ιδιαίτερο χαρακτηριστικό του σκελετού που τα βοηθά στη μετακίνησή τους στο περιβάλλον που ζουν.

  ψάρι: ……..

  πουλί: …….

  γάτα: …….

- Συζητήστε μεταξύ σας με ποιον τρόπο τα ιδιαίτερα αυτά χαρακτηριστικά (***προσαρμογές***) τα βοηθούν στη μετακίνησή τους.

ΔΡΑΣΤΗΡΙΟΤΗΤΑ 1: ΚΑΡΤΕΣ «ΖΩΑ ΣΕ ΚΙΝΗΣΗ»

Ξιφίας 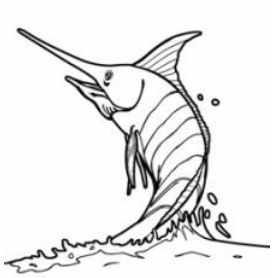	Βάτραχος 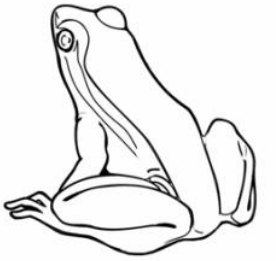	Καμήλα 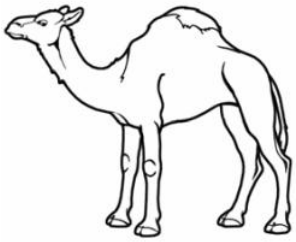
Καγκουρό 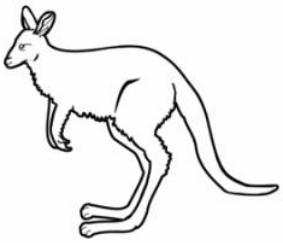	Δελφίνι 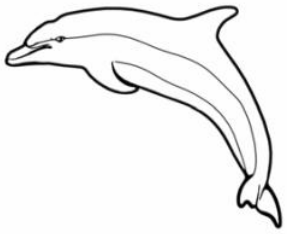	Νυχτερίδα 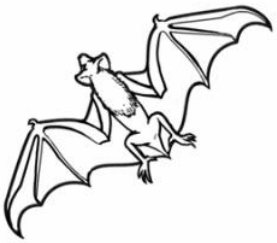
Φίδι 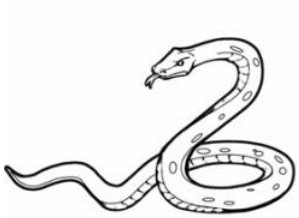	Κότα 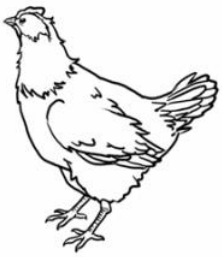	Πάπια 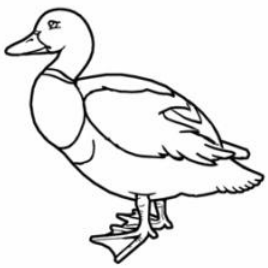
Χελιδόνι 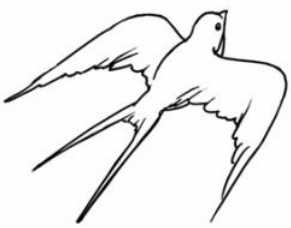	Άλογο 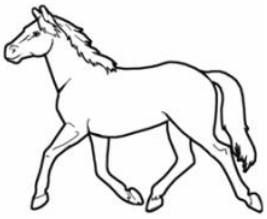	Σαύρα 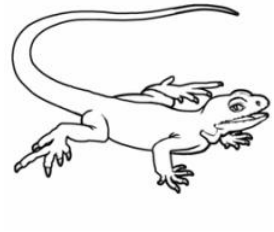

ΦΥΛΛΟ ΕΡΓΑΣΙΑΣ 11: ΜΥΕΣ ΚΑΙ ΚΙΝΗΣΕΙΣ

Ο σκελετός των ζώων, εκτός από τη στήριξη του σώματος, βοηθάει και στην κίνηση με έναν ειδικό μηχανισμό, τους ***μυς.***

Οι μύες στηρίζονται στα οστά, τα οποία και κινούν. Κάθε μυς μπορεί να συστέλλεται ή να χαλαρώνει. Οι μύες δρουν σε ζευγάρια (ανά δύο), δηλαδή όταν ο ένας μυς συστέλλεται ο άλλος χαλαρώνει. Κατά τη συστολή του μυός το μήκος του μικραίνει και τραβάει τα κόκαλα στα οποία στηρίζεται, με αποτέλεσμα αυτά να κινούνται.

1.

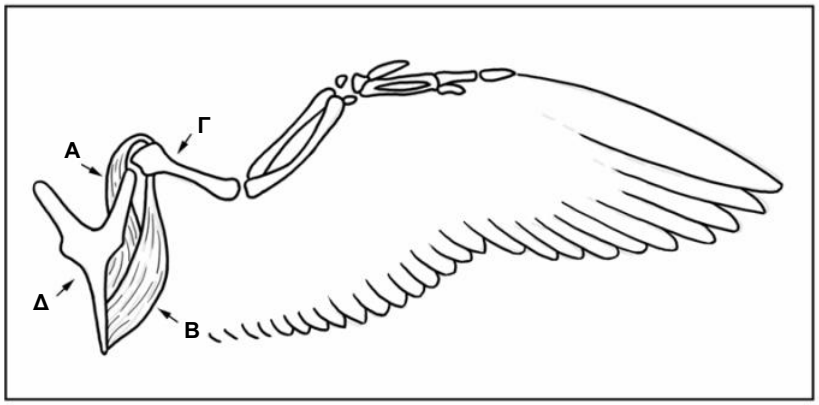

Το παρακάτω σχέδιο παριστάνει την πτέρυγα ενός πουλιού.

- Μελετήστε το σχέδιο και παρατηρήστε τους μύες Α και Β, οι οποίοι στηρίζονται πάνω στα οστά Γ και Δ.
- Χρωματίστε με κίτρινο χρώμα τα οστά (κόκαλα) και με κόκκινο τους μυς.
- Συζητήστε μεταξύ σας ποιος μυς πρέπει να συσταλθεί για να ανέβει η πτέρυγα και ποιος για να κατέβει και συμπληρώστε τα κενά:

  Η πτέρυγα ανεβαίνει, όταν συστέλλεται ο μυς ……, ενώ κατεβαίνει, όταν συστέλλεται ο μυς …..

2.

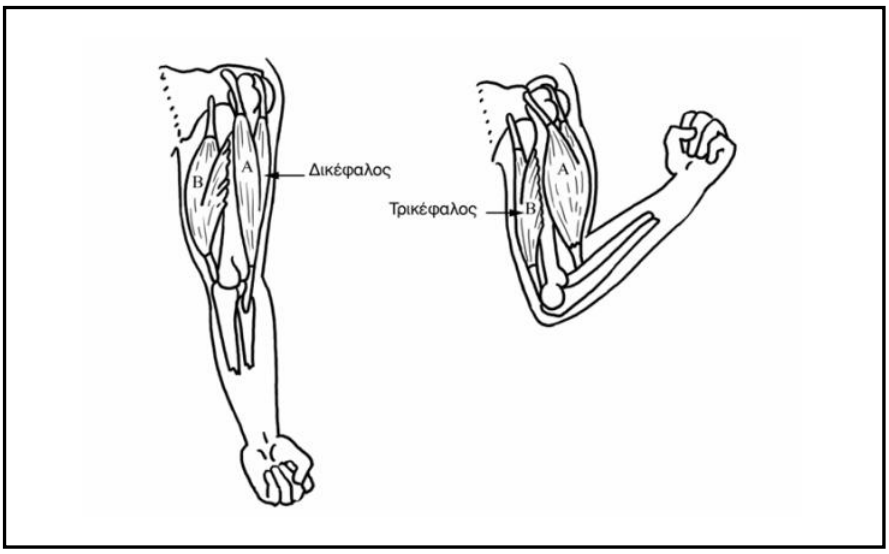

Στην παρακάτω εικόνα φαίνονται τα οστά (κόκαλα) και οι μύες κατά την κάμψη του ανθρώπινου χεριού:

− Φτιάξτε ένα αντίστοιχο μοντέλο, με βάση τις παρακάτω οδηγίες:

ΟΔΗΓΙΕΣ ΓΙΑ ΤΗΝ ΚΑΤΑΣΚΕΥΗ ΤΟΥ ΜΟΝΤΕΛΟΥ

- Σχεδιάστε πάνω στο χαρτόνι, στο μέγεθος που επιθυμείτε, τα κομμάτια που θα παριστάνουν τα κόκαλα (ΣΧΕΔΙΟ 1). Στη συνέχεια, κόψτε τα κομμάτια με κοπίδι ή ψαλίδι.
- Συνδέστε με πινέζες μεταξύ τους τα κομμάτια του βραχίονα με του πήχη και του ώμου. Στη συνέχεια, στερεώστε με συρραπτικό τα κομμάτια του χεριού και του πήχη (ΣΧΕΔΙΟ 2).
- Στερεώστε τα λαστιχάκια με συρραπτικό πάνω στα κομμάτια της κατασκευής που φτιάξατε (ΣΧΕΔΙΟ 3).

ΕΧΕΤΕ ΚΑΤΑΣΚΕΥΑΣΕΙ ΕΝΑ ΜΟΝΤΕΛΟ ΚΑΜΨΗΣ ΤΟΥ ΑΝΘΡΩΠΙΝΟΥ ΧΕΡΙΟΥ!

− Δοκιμάστε το μοντέλο σας έχοντας υπόψη ότι, όταν το χέρι είναι ανοιχτό, ο τρικέφαλος μυς συστέλλεται και ο δικέφαλος χαλαρώνει. Προσοχή, οι δύο μύες δεν μπορούν να χαλαρώνουν ταυτόχρονα!

− Συμπληρώστε τα κενά στο παρακάτω κείμενο:

Το χέρι κάμπτεται, όταν συστέλλεται ο …… μυς, ενώ ταυτόχρονα χαλαρώνει ο ……..……. μυς.

ΔΡΑΣΤΗΡΙΟΤΗΤΑ 2: ΣΧΕΔΙΑ ΤΗΣ ΚΑΤΑΣΚΕΥΗΣ

ΣΧΕΔΙΟ 1

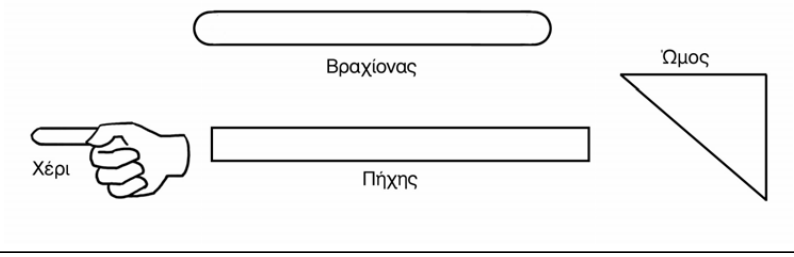

ΣΧΕΔΙΟ 2

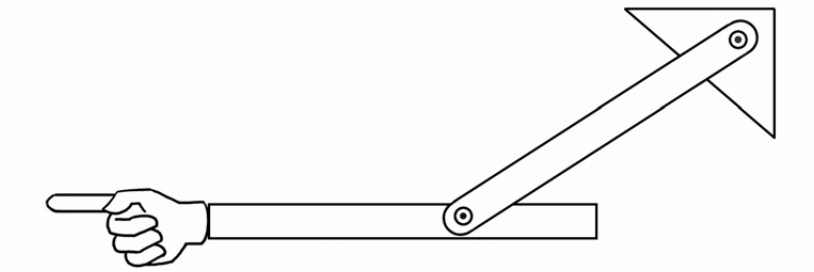

ΣΧΕΔΙΟ 3

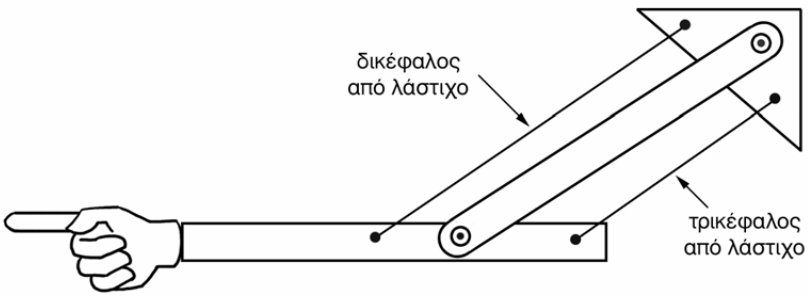

ΦΥΛΛΟ ΕΡΓΑΣΙΑΣ 12: Ο ΑΝΘΡΩΠΙΝΟΣ ΣΚΕΛΕΤΟΣ

1.

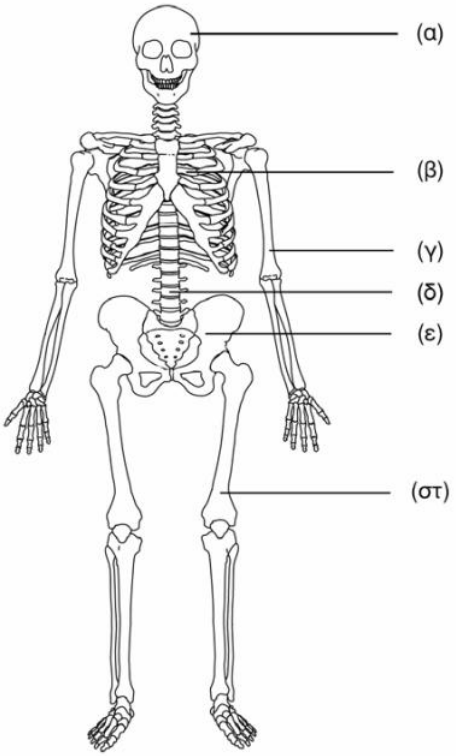

Ο ανθρώπινος σκελετός αποτελείται από οστά (κόκαλα), που είναι πάνω από 200, και προσφέρει πολλά στο σώμα, όπως:
   - το στηρίζει και του δίνει σχήμα
   - το βοηθάει στην κίνηση, γιατί είναι αρθρωτός και στηρίζει τους μυς
   - προστατεύει τα ευαίσθητα όργανα του σώματος με τις κοιλότητες που σχηματίζει.

− Παρατηρήστε στην παρακάτω εικόνα του ανθρώπινου σκελετού, το μεγάλο αριθμό των οστών. Με λίγη προσοχή, μπορείτε να τα κατατάξετε σε ομάδες ανάλογα με τη θέση τους (κεφαλή, σπονδυλική στήλη, θώρακας, άνω και κάτω άκρα) ή ανάλογα με τη μορφή τους (πλατιά, κοντά, μακριά).

- Σημειώστε σε ποια κατηγορία ανήκουν τα οστά που δείχνουν τα βελάκια στο σκελετό της παραπάνω εικόνας, ως προς τη θέση τους και ως προς τη μορφή τους:

Θέση	Μορφή
(α) …..κεφαλή……..	……
(β) ……..	……
(γ) ……..	……μακρύ οστό……
(δ) ……..	……
(ε) ……..	……
(στ) ……..	……

2.

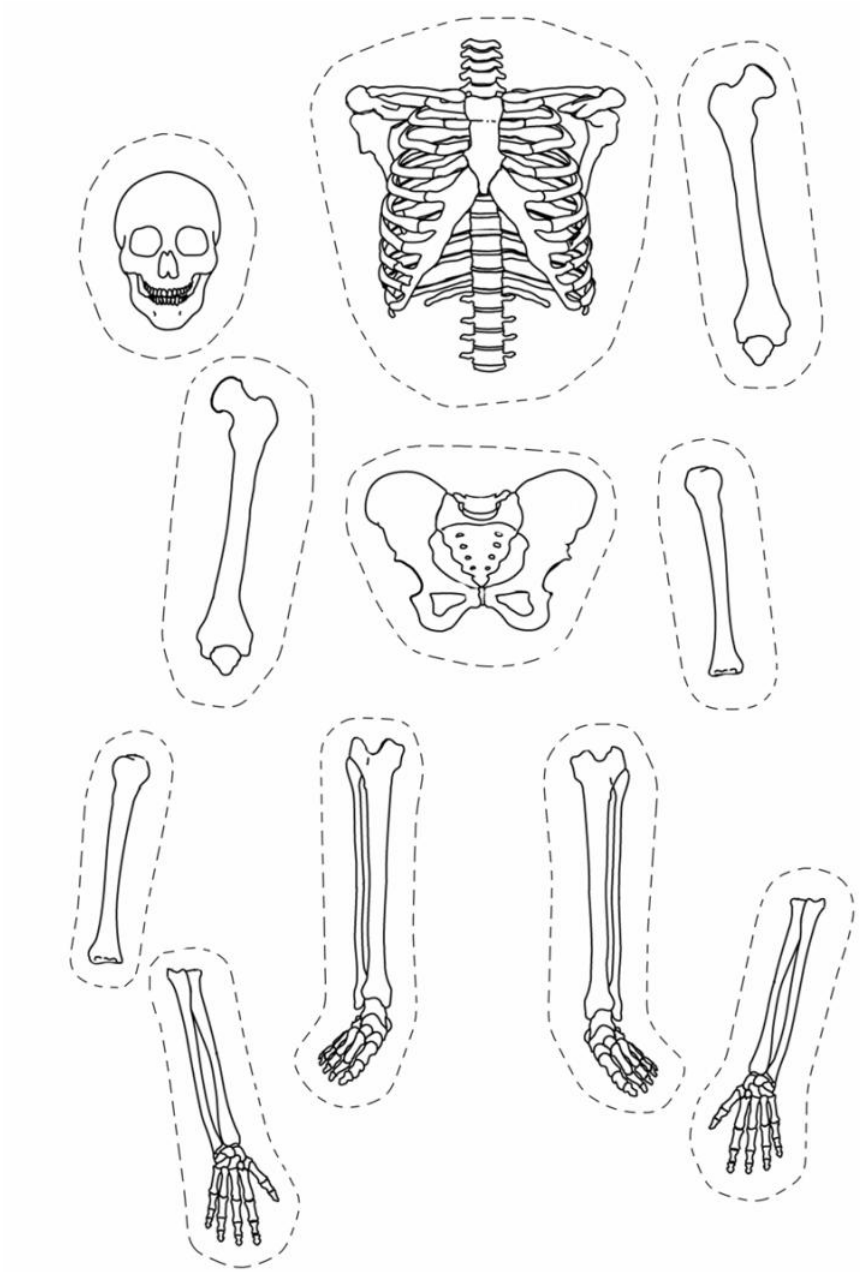

Στην επόμενη σελίδα, σας δίνονται σε σχέδιο κομμάτια του ανθρώπινου σκελετού (παζλ), για να φτιάξετε ένα δικό σας χάρτινο σκελετό.

- Χρωματίστε με μπλε χρώμα το κρανίο, με κόκκινο τη σπονδυλική στήλη, με πορτοκαλί το θώρακα, με καφέ τα άνω άκρα (χέρια) και με πράσινο τα κάτω άκρα (πόδια).

- Κόψτε τα κομμάτια με ψαλίδι και τοποθετήστε τα το ένα δίπλα στο άλλο, έτσι ώστε να κατασκευάσετε τον ανθρώπινο σκελετό. Μπορείτε να τα συρράψετε με ένα συρραπτικό ή να τα κολλήσετε σε ένα φύλλο χαρτιού.

ΔΡΑΣΤΗΡΙΟΤΗΤΑ 2: ΠΑΖΛ ΧΑΡΤΙΝΟΥ ΣΚΕΛΕΤΟΥ

ΦΥΛΛΟ ΕΡΓΑΣΙΑΣ 13: ΤΡΟΦΗ ΚΑΙ ΟΡΓΑΝΙΣΜΟΙ

1. Κάθε οργανισμός πρέπει να εξασφαλίζει συνεχώς την τροφή του. Για ποιους, όμως, λόγους οι οργανισμοί χρειάζεται να τρέφονται;

− Διαβάστε το παρακάτω κείμενο και υπογραμμίστε τους λόγους θρέψης των οργανισμών.

Γιατί τρώμε;

Θα έχετε διαπιστώσει ότι όλοι οι οργανισμοί καταβάλλουν καθημερινά μεγάλες προσπάθειες για την ανεύρεση τροφής, γιατί η τροφή είναι απαραίτητη για την επιβίωσή τους.
Ένας αθλητής που ασκείται καθημερινά, χάνει νερό με τον ιδρώτα, ξοδεύει μεγάλες ποσότητες ενέργειας και χρειάζεται να διατηρεί τη δομή του, να αναπτύσσεται, να επιδιορθώνει τις φθορές του σώματός του. Όλα αυτά του τα εξασφαλίζει η καθημερινή τροφή με τη μεγάλη ποικιλία της, γιατί στο σώμα του η τροφή μετατρέπεται σε απλούστερα υλικά, τις θρεπτικές ουσίες, που γίνονται στοιχεία του σώματός του, ενέργεια για τις καθημερινές του ασχολίες, θερμότητα, υλικά για την αποκατάσταση των φθορών του σώματός του κ.ά.

Ωστόσο, μην ξεχνάτε την παροιμία που λέει «πρέπει να τρώμε, για να ζούμε και όχι να ζούμε, για να τρώμε»!

− Καταγράψτε τους λόγους θρέψης των οργανισμών που σημειώσατε στο παραπάνω κείμενο, καθώς και άλλους που εσείς νομίζετε:

Οι οργανισμοί τρέφονται, για να:

.....
.....
.....
.....
.....

2.

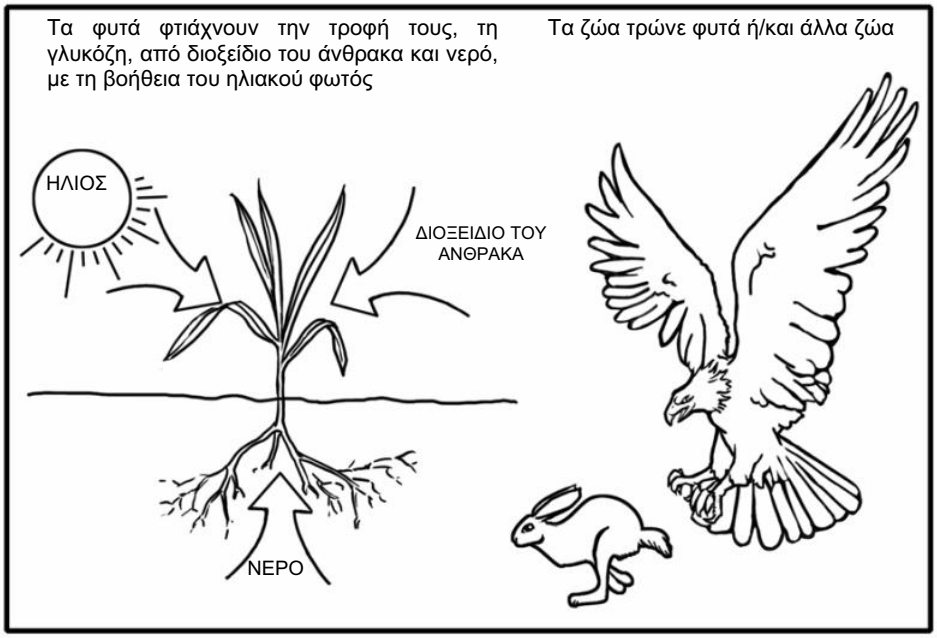

Ο τρόπος θρέψης φυτών και ζώων δεν είναι ο ίδιος.

− Μελετήστε την παρακάτω εικόνα, που δείχνει τον τρόπο θρέψης ενός φυτού και ενός ζώου

− Συζητήστε στην ομάδα σας για τον τρόπο θρέψης των φυτών και των ζώων και καταγράψτε τη βασική διαφορά.

……
……
……
……

3. Τα φυτά, επειδή φτιάχνουν την τροφή τους με απλά υλικά που παίρνουν από το περιβάλλον, λέγονται ***αυτότροφοι* οργανισμοί ή *παραγωγοί***, ενώ τα ζώα, επειδή τρέφονται με άλλους οργανισμούς, λέγονται ***καταναλωτές***. Υπάρχουν οργανισμοί που τρέφονται από τη διάσπαση των νεκρών οργανισμών ή των νεκρών τμημάτων οργανισμών. Αυτοί οι οργανισμοί λέγονται ***διασπαστές ή αποικοδομητές***. Οι

καταναλωτές και οι αποικοδομητές που τρέφονται από άλλους οργανισμούς λέγονται ***ετερότροφοι οργανισμοί***.

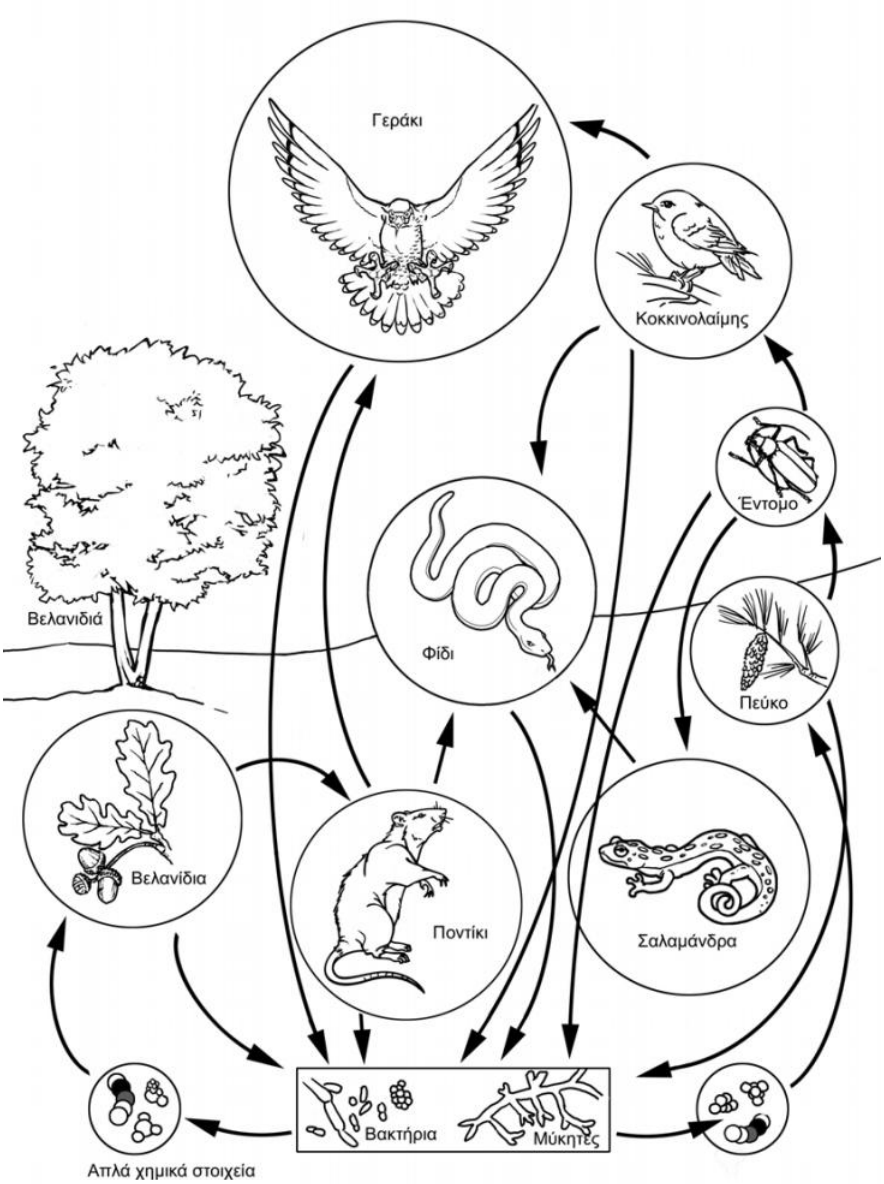

- Η παρακάτω εικόνα δείχνει τους οργανισμούς που ζουν σε μια περιοχή και με τα βελάκια σημειώνονται οι τροφικές σχέσεις των οργανισμών («ποιος τρώει ποιον»).

- Μελετήστε την εικόνα και κατατάξτε τους οργανισμούς που υπάρχουν σ' αυτή στις αντίστοιχες στήλες του παρακάτω πίνακα:

ΑΥΤΟΤΡΟΦΟΙ	**ΕΤΕΡΟΤΡΟΦΟΙ**		
	Καταναλωτές		**Αποικοδομητές ή διασπαστές**
	Φυτοφάγοι	Σαρκοφάγοι	

ΦΥΛΛΟ ΕΡΓΑΣΙΑΣ 14: ΠΩΣ ΤΡΕΦΟΝΤΑΙ ΤΑ ΦΥΤΑ;

1. Το 1630 ένας ερευνητής, ο Γιόχαν Βαν Χέλμοντ, για να απαντήσει στο ερώτημα «πώς τρέφονται τα φυτά;» έκανε το παρακάτω πείραμα:

> Φύτεψε μια μικρή ιτιά βάρους 2,5 κιλών σε ένα βαρέλι με 90 κιλά χώμα και στη συνέχεια, το μόνο που έκανε ήταν να την ποτίζει με νερό. Ύστερα από 5 χρόνια η ιτιά ζύγιζε 75 κιλά και το χώμα 89,9 κιλά.

− Υπολογίστε, πόση είναι η αύξηση του βάρους της ιτιάς και πόση η μείωση του βάρους του χώματος;

- Υπολογισμός αύξησης βάρους της ιτιάς: ……
- Υπολογισμός μείωσης βάρους χώματος:……..

− Συζητήστε μεταξύ σας, πού οφείλεται η αύξηση του βάρους της ιτιάς;

2.

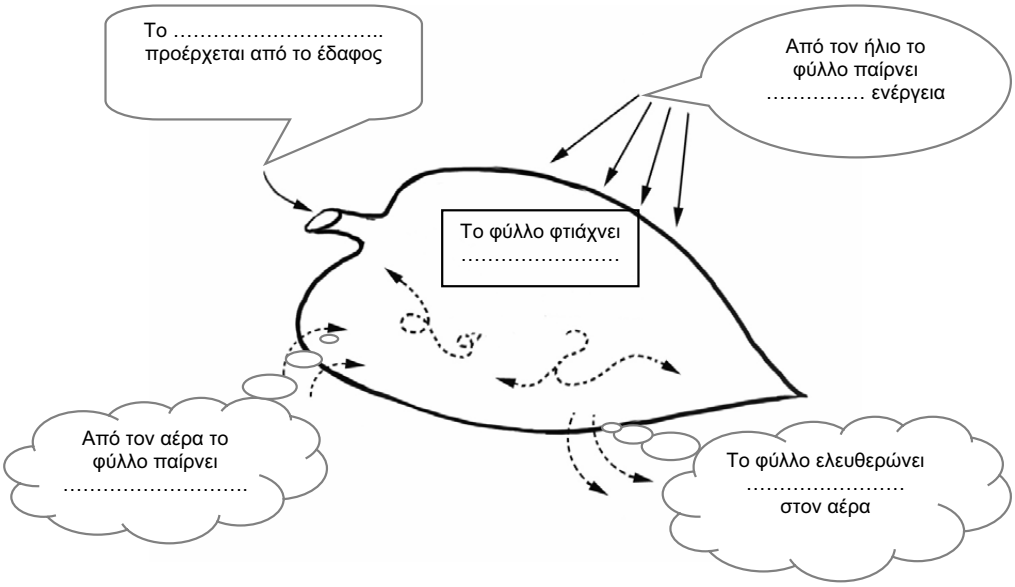

Τα φυτά είναι αυτότροφοι οργανισμοί και φτιάχνουν μόνα τους την τροφή τους με τη διαδικασία της **φωτοσύνθεσης** που γίνεται σ*τους* ***χλωροπλάστες*** των φύλλων. Κατά τη φωτοσύνθεση, τα φυτά παίρνουν **ηλιακή ενέργεια** από τον ήλιο, **νερό** από το έδαφος, **διοξείδιο του άνθρακα** από τον αέρα, φτιάχνουν **γλυκόζη** και ελευθερώνουν **οξυγόνο.**

− Στο παρακάτω σχέδιο παριστάνεται σχηματικά η διαδικασία της φωτοσύνθεσης (με τα βελάκια προς το φύλλο παριστάνονται τα υλικά που χρειάζονται, για να γίνει η φωτοσύνθεση, ενώ με τα βελάκια προς τα έξω τα υλικά που παράγονται με την φωτοσύνθεση).

− Χρωματίστε με πράσινο χρώμα το φύλλο.

− Μελετήστε την εικόνα και συμπληρώστε τα κενά.

3.

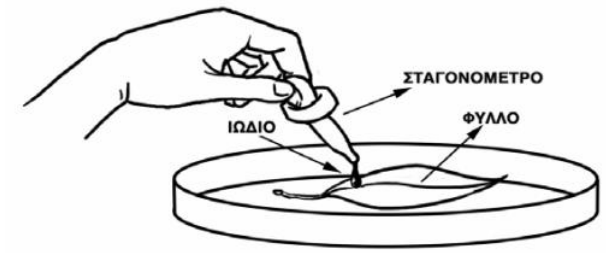

Για να διαπιστώσετε την παρουσία του αμύλου στα φύλλα, θα χρησιμοποιήσετε διάλυμα Lugol, το οποίο δίνει ένα χαρακτηριστικό μπλε χρώμα στις περιοχές του φύλλου όπου υπάρχει άμυλο.

Πείραμα 1: Ρίξτε λίγες σταγόνες διαλύματος Lugol πάνω σε μια φέτα ψωμιού, για να δείτε το χαρακτηριστικό χρώμα που παίρνει το άμυλο.

Πείραμα 2: Ρίξτε λίγες σταγόνες διαλύματος Lugol στο αποχρωματισμένο φύλλο.

- Παρατηρείτε αλλαγή του χρώματος σε κάποιες περιοχές του φύλλου; ΝΑΙ ή ΟΧΙ

Αν ΝΑΙ, γιατί; ……..

……..

ΦΥΛΛΟ ΕΡΓΑΣΙΑΣ 15: ΤΟ ΤΑΞΙΔΙ ΤΗΣ ΤΡΟΦΗΣ ΣΤΟ ΑΝΘΡΩΠΙΝΟ ΣΩΜΑ

Πέψη είναι η διάσπαση της τροφής σε απλούστερες ουσίες. Γίνεται στον ***πεπτικό σωλήνα,*** με τη βοήθεια διαφόρων ουσιών που παράγονται από ειδικούς ***αδένες***. Ο οργανισμός, από τα προϊόντα της διάσπασης της τροφής, παίρνει τις χρήσιμες ουσίες με την ***απορρόφηση*** και αποβάλλει τις άχρηστες με την ***απέκκριση***.

1.

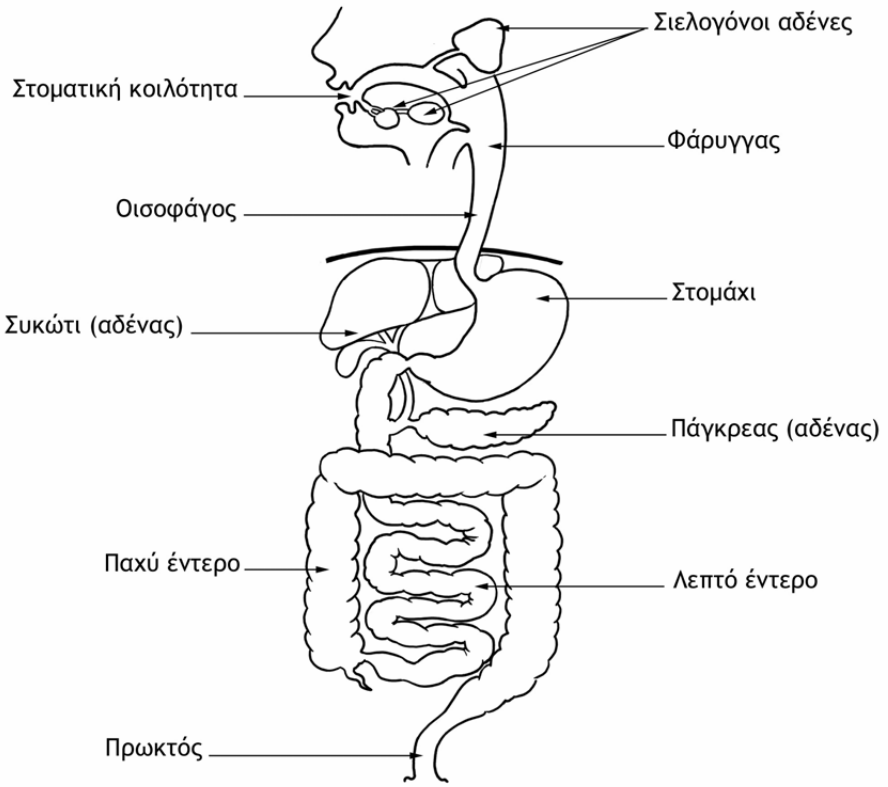

Η παρακάτω εικόνα δείχνει το πεπτικό σύστημα του ανθρώπου (***πεπτικός σωλήνας και αδένες***).

- Μελετήστε τα μέρη του πεπτικού σωλήνα και τους αδένες (όνομα, θέση).
- Χρωματίστε με κίτρινο χρώμα τα μέρη του πεπτικού σωλήνα και με κόκκινο χρώμα τους αδένες.

2. Στις κάρτες «Ρόλος κάθε οργάνου του πεπτικού συστήματος» αναγράφεται ο ρόλος κάθε οργάνου του πεπτικού συστήματος του ανθρώπου.

- Κόψτε τις κάρτες.
- Διαβάστε το περιεχόμενο της κάθε κάρτας ξεχωριστά και συζητήστε μεταξύ σας σε ποιο όργανο αναφέρεται.
- Γράψτε το όνομα του αντίστοιχου οργάνου και ζωγραφίστε την εικόνα του στο πίσω μέρος της κάθε κάρτας.
- Βάλτε στη σωστή σειρά τις κάρτες, για να σχηματίσετε το πεπτικό σύστημα του ανθρώπου.

3.

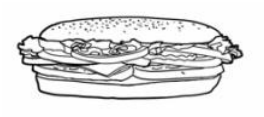

Έστω ότι τρώτε ένα σάντουιτς!

- Συζητήστε μεταξύ σας και περιγράψτε από ποια μέρη του πεπτικού σωλήνα περνάει η τροφή και τι παθαίνει στο καθένα. Ετοιμαστείτε να παρουσιάσετε το αποτέλεσμα της συζήτησης στην τάξη.

ΔΡΑΣΤΗΡΙΟΤΗΤΑ 2: ΚΑΡΤΕΣ «ΡΟΛΟΣ ΚΑΘΕ ΟΡΓΑΝΟΥ ΤΟΥ ΠΕΠΤΙΚΟΥ ΣΥΣΤΗΜΑΤΟΣ»

Εδώ θα συμβούν πολλά!
Θα ανακατευτείς με το γαστρικό υγρό που θα σου δώσω. Αν έφερες μαζί σου μικροοργανισμούς, θα τους καταπολεμήσω με το υδροχλωρικό οξύ. Μαζί και οι κινήσεις των τοιχωμάτων μου θα σε βοηθήσουν να γίνεις χυμός. ΣΤΟΠ, πριν πας στο έντερο πρέπει να περιμένεις στην έξοδο για επιθεώρηση!

Εδώ, μάλλον θα περιμένεις αρκετά!
Στην αρχή θα ανακατευτείς με τη χολή που στέλνει το συκώτι και με το παγκρεατικό υγρό που δίνει το πάγκρεας. Για να ολοκληρωθεί όμως η πέψη, χρειάζεται να σου δώσω κι εγώ ένα υγρό και μαζί με τις κινήσεις των τοιχωμάτων μου θα γίνεις πολτός. Ετοιμάσου να δώσεις τις θρεπτικές ουσίες από τις λάχνες μου στο αίμα. Ο σκοπός επετεύχθη, η απορρόφηση των θρεπτικών ουσιών έγινε! Τα υπολείμματα θα συνεχίσουν το ταξίδι τους στο παχύ έντερο.

Επιτέλους, έφτασες στο τέρμα!
Είμαι το τελευταίο τμήμα του πεπτικού σωλήνα. Άφησε τις άχρηστες ουσίες στο περιβάλλον.

Ένα απλό πέρασμα είμαι!
Ήδη ξεκίνησες το ταξίδι χωρίς γυρισμό. Προσοχή, για να μην πας στον αναπνευστικό σωλήνα, σου έκλεισα το δρόμο με την επιγλωττίδα.

Στάζω στην κυριολεξία χολή!
Όλο το 24ωρο τη μαζεύω σε μια κύστη, για να σου τη δώσω, εφόσον περιέχεις λίπη, κάπου στην αρχή του λεπτού εντέρου.

Κουράγιο, το ταξίδι σου τελειώνει!
Αν και είσαι πια μόνο άχρηστα υλικά, χρειάζεται να μείνεις εδώ αρκετά. Θα αφήσεις νερό και θα γίνεις πιο πυκνόρρευστο υλικό.

Μη φοβάσαι για την πτώση εδώ!
Θα σε βοηθήσω με τις συσπάσεις των τοιχωμάτων μου να μεταφερθείς με ασφάλεια στην επόμενη στάση, στο στομάχι.

Είμαστε κάπου κοντά στο στόμα!
Αν περιέχεις ζάχαρη, μας χρειάζεσαι. Με το σάλιο που παράγουμε και στέλνουμε στο στόμα, θα γίνει η πρώτη διάσπαση του αμύλου.

Είμαι κι εγώ εδώ!	Εδώ είναι η αρχή!
Παράγω το παγκρεατικό υγρό, για να σου το δώσω κάπου στην αρχή του λεπτού εντέρου και για να σε βοηθήσω στη διάσπαση σχεδόν όλων των τροφών.	Χρειάζεται να περιμένεις να σε γευθούν, να μασηθείς με τα δόντια και να γίνεις μικρά κομματάκια, να μαλακώσεις με το σάλιο που δίνουν οι σιελογόνοι αδένες και να μετατραπείς, με τη βοήθεια της γλώσσας, σε μπουκιά.

ΦΥΛΛΟ ΕΡΓΑΣΙΑΣ 16: ΤΑ ΔΟΝΤΙΑ ΜΑΣ

1. Συζητήστε στην ομάδα σας για τη σημασία των δοντιών.

2.

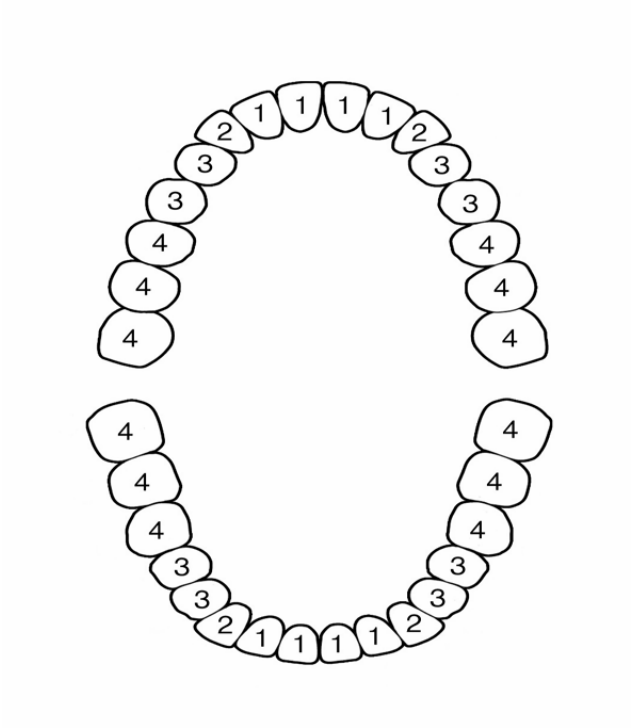

Τα πρώτα δόντια, που λέγονται ***νεογιλά,*** είναι προσωρινά και αντικαθίστανται στην ηλικία των έξι ετών από τα ***μόνιμα*** δόντια. Στο παρακάτω σχέδιο φαίνεται το σύνολο των μόνιμων δοντιών στην άνω και στην κάτω σιαγόνα ενός ενήλικα, καθώς και οι τέσσερις τύποι των δοντιών (διαφορετικοί αριθμοί).

- Χρωματίστε με διαφορετικά χρώματα τους διαφορετικούς τύπους δοντιών, όπως:

  1 κοπτήρες = πράσινο χρώμα

  2 κυνόδοντες = μπλε χρώμα

  3 προγόμφιοι = κόκκινο χρώμα

  4 γομφίοι = πορτοκαλί χρώμα

- Μετρήστε τα μόνιμα δόντια της εικόνας και σημειώστε τον αριθμό ……..
- Μετρήστε και σημειώστε πόσα είναι τα δόντια σας …….
  - Υπάρχει διαφορά του αριθμού των δοντιών σας με εκείνα της εικόνας; ΝΑΙ ή ΟΧΙ; (υπογραμμίστε)
  - Αν ΝΑΙ, σε ποιο τύπο δοντιών βρίσκεται η διαφορά;

3. Πολύ συχνά παρατηρούνται διάφορα οδοντικά προβλήματα, όπως δυσοσμία στόματος (άσχημη μυρωδιά), χρωματισμός δοντιών, τερηδόνα (σάπισμα δοντιών), αιμάτωμα ούλων, ουλίτιδα (καταστροφή ούλων), στραβά δόντια κ.ά.

- Συζητήστε μεταξύ σας για τις αιτίες αυτών των προβλημάτων και καταγράψτε τουλάχιστον δύο:

  ……..……

  ……

- Η βασική αιτία για την τερηδόνα και την ουλίτιδα είναι η οδοντική μικροβιακή πλάκα. Για να καταλάβετε πότε εμφανίζεται τερηδόνα στα δόντια:

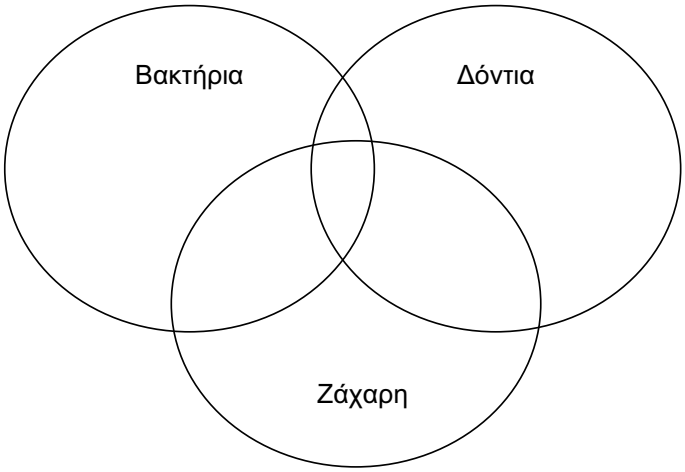

  - Μελετήστε το παρακάτω διάγραμμα των τριών κύκλων που τέμνονται μεταξύ τους. Ο κάθε κύκλος αντιστοιχεί σε έναν από τους τρεις παράγοντες που από κοινού συμβάλλουν στην εμφάνιση της τερηδόνας. Οι παράγοντες αυτοί είναι τα βακτήρια της οδοντικής πλάκας, η ζάχαρη των τροφών και τα δόντια.

  - Βάψτε με μαύρο χρώμα το κοινό τμήμα των τριών κύκλων (τομή) που αντιστοιχεί στην τερηδόνα.

4. Για τη σωστή υγιεινή των δοντιών χρειάζεται:

   - ❑ βούρτσισμα δύο φορές την ημέρα (ΕΙΚΟΝΑ 1)
   - ❑ καθαρισμός με το οδοντικό νήμα (ΕΙΚΟΝΑ 2)
   - ❑ πλύσεις με στοματικό διάλυμα
   - ❑ καθαρισμός της οδοντικής μικροβιακής πλάκας με φθοριούχο οδοντόκρεμα
   - ❑ επίσκεψη στον οδοντογιατρό τουλάχιστον δύο φορές το χρόνο

- ❑ διατροφή κυρίως με φρούτα, λαχανικά, γάλα και λιγότερο με τροφές πλούσιες σε ζάχαρη

- Βάλτε ένα **X** μπροστά από καθεμία από τις παραπάνω ενέργειες που εσείς κάνετε στη ζωή σας!

- Γράψτε ποιες από τις παραπάνω ενέργειες θα μπορούσατε να κάνατε στο εξής:

  .....
  .....
  .....
  .....
  .....

ΔΡΑΣΤΗΡΙΟΤΗΤΑ 4: ΕΙΚΟΝΑ 1 «ΣΩΣΤΟΣ ΤΡΟΠΟΣ ΒΟΥΡΤΣΙΣΜΑΤΟΣ ΔΟΝΤΙΩΝ»

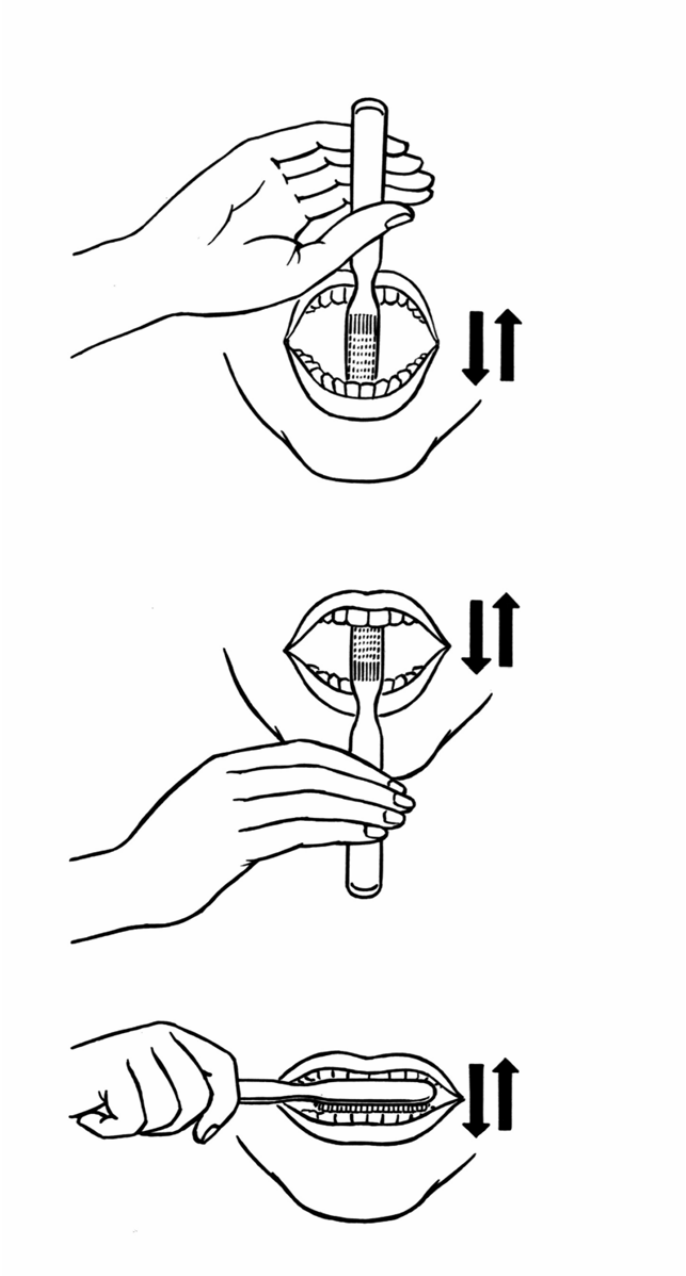

ΔΡΑΣΤΗΡΙΟΤΗΤΑ 4: ΕΙΚΟΝΑ 2 «ΧΡΗΣΗ ΟΔΟΝΤΙΚΟΥ ΝΗΜΑΤΟΣ»

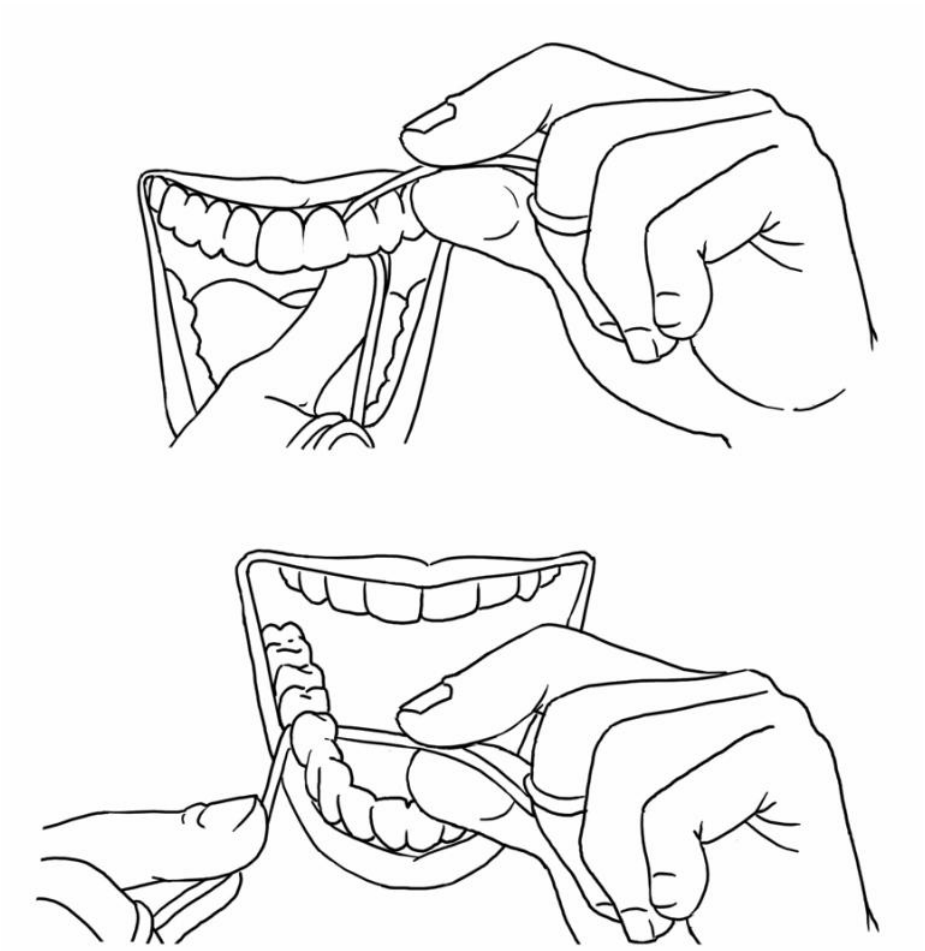

ΦΥΛΛΟ ΕΡΓΑΣΙΑΣ 17: ΔΙΑΤΡΟΦΗ ΚΑΙ ΥΓΕΙΑ

1. Οι τροφές που τρώμε περιέχουν μια ποικιλία ουσιών.

   Παρακάτω σας δίνεται ένας κατάλογος με μερικές από τις πιο συνηθισμένες τροφές (μπορείτε, αν θέλετε, να συμπληρώσετε και δικές σας):

• αλλαντικά • αβγό • βούτυρο • γάλα • γιαούρτι • γλυκά • ελιές • κοτόπουλο • κακάο • σοκολάτα • κρουασάν • μαρμελάδα • μέλι • ψάρι • θαλασσινά • ρύζι • μακαρόνια • πατάτες τηγανητές, βραστές) • πατατάκια	• τσάι • νερό • αναψυκτικά • κρέας (μοσχάρι, χοιρινό, αρνί) • όσπρια (φασόλια, φακές, αρακάς…) • ψωμί (άσπρο, μαύρο) • *λαχανικά* *(καρότα, λάχανο, μαρούλι, ντομάτα, χόρτα…)* • *φρούτα* *(πορτοκάλι, μήλο, αχλάδι, σταφύλι, ροδάκινο…)* • *ξηροί καρποί* *(καρύδια, αμύγδαλα, φιστίκια, φουντούκια...)* …… …… …… …… ……

- Φτιάξτε το μενού της αρεσκείας σας για μια τυπική ημέρα, διαλέγοντας από τις παραπάνω τροφές.

ΠΡΟΤΕΙΝΟΜΕΝΟ ΕΝΔΕΙΚΤΙΚΟ ΜΕΝΟΥ ΗΜΕΡΑΣ

Πρωινό:

……

Πρόγευμα:

……

Γεύμα:

……

……

Απογευματινό:

……

Δείπνο:

……

- Συζητήστε με το διπλανό σας τις επιλογές σας και προσπαθήστε να τις αιτιολογήσετε.

2. Η καθημερινή μας διατροφή πρέπει να περιέχει τις εξής θρεπτικές ουσίες: ***πρωτεΐνες***, ***υδατάνθρακες***, ***λίπη***, ***μεταλλικά άλατα***, ***βιταμίνες*** *και* ***νερό***. Οι ουσίες αυτές χρησιμοποιούνται στον οργανισμό ως εξής:
   - οι πρωτεΐνες ως δομικά και λειτουργικά υλικά
   - οι υδατάνθρακες για ενέργεια
   - τα λίπη σαν αποθήκες ενέργειας
   - τα μεταλλικά άλατα για τα απαραίτητα στοιχεία τους
   - οι βιταμίνες (σε μικρές ποσότητες) για την καλή λειτουργία του
   - το νερό σε όλες τις λειτουργίες του

- Μελετήστε την εικόνα που δείχνει τις κατηγορίες των θρεπτικών ουσιών, καθώς και ορισμένες τροφές στις οποίες βρίσκονται:

ΠΡΩΤΕΪΝΕΣ

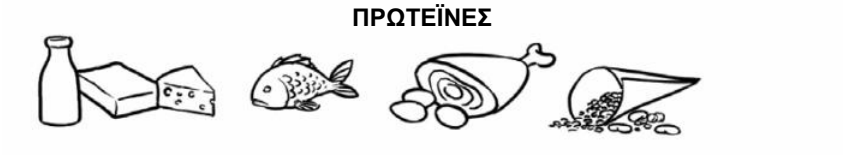

Γάλα – Τυριά Ψάρια Κρέας – Αυγά Σόγια

ΛΙΠΗ

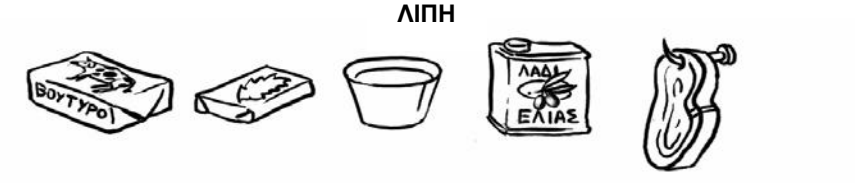

Ζωικό Βούτυρο Φυτικό Βούτυρο Γάλα Λάδι Κρέας

ΥΔΑΤΑΝΘΡΑΚΕΣ

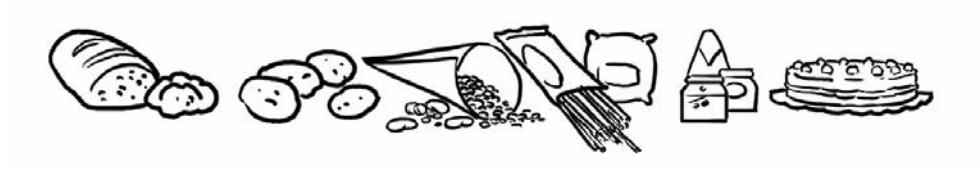

Ψωμί Πατάτες Όσπρια Μακαρόνια Μέλι Γλυκά

ΜΕΤΑΛΛΙΚΑ ΑΛΑΤΑ

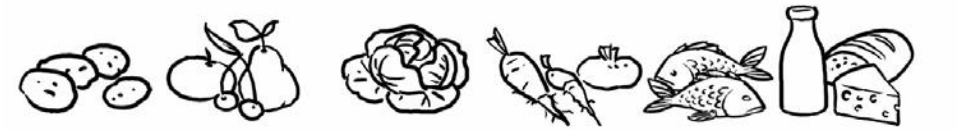

Πατάτες Φρούτα Λαχανικά Ψάρια Γαλακτοκομικά

ΒΙΤΑΜΙΝΕΣ

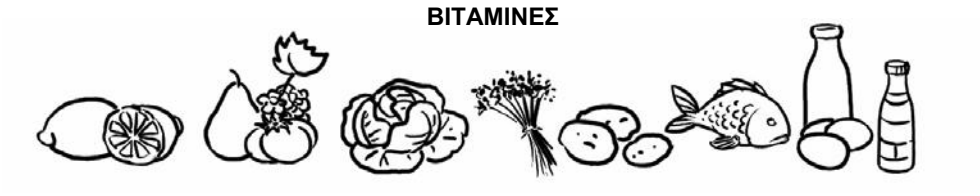

Λεμόνι Φρούτα Λαχανικά Πατάτες Ψάρια Γάλα – Αυγά – Χυμοί

ΝΕΡΟ

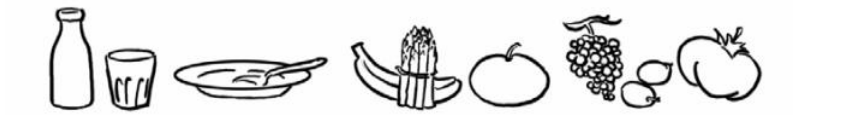

Νερό Σούπα Φρούτα Λαχανικά

- Σημειώστε, ποιες από αυτές τις θρεπτικές ουσίες περιέχει το προτεινόμενο μενού σας;

  ……..……
  ……..……
  ……

  - Σκεφτείτε, τι θα αλλάζατε στο μενού και γιατί;

3. Η ισορροπημένη διατροφή περιλαμβάνει τις εξής πέντε ομάδες τροφών: γαλακτοκομικά, κρεατικά, λαχανικά, φρούτα, ψωμί και δημητριακά. Για να είναι σωστή η ισορροπημένη διατροφή, πρέπει να περιλαμβάνει:

- όλες τις ομάδες τροφών
- διαφορετικά τρόφιμα από κάθε ομάδα τροφών
- ορισμένες ποσότητες από κάθε ομάδα τροφών
- μέτρο στην ποσότητα τροφής

- Μελετήστε την εικόνα με την πυραμίδα της μεσογειακής διατροφής:

- Συζητήστε με το διπλανό σας τις τυχόν αλλαγές στο προτεινόμενο μενού ημέρας που γράψατε και ξαναγράψτε το:

ΠΡΟΤΕΙΝΟΜΕΝΟ ΕΝΔΕΙΚΤΙΚΟ ΜΕΝΟΥ ΗΜΕΡΑΣ

Πρωινό:

……..

Πρόγευμα:

……..

Γεύμα:

……..

……..

Απογευματινό:

……..

Δείπνο:

……..

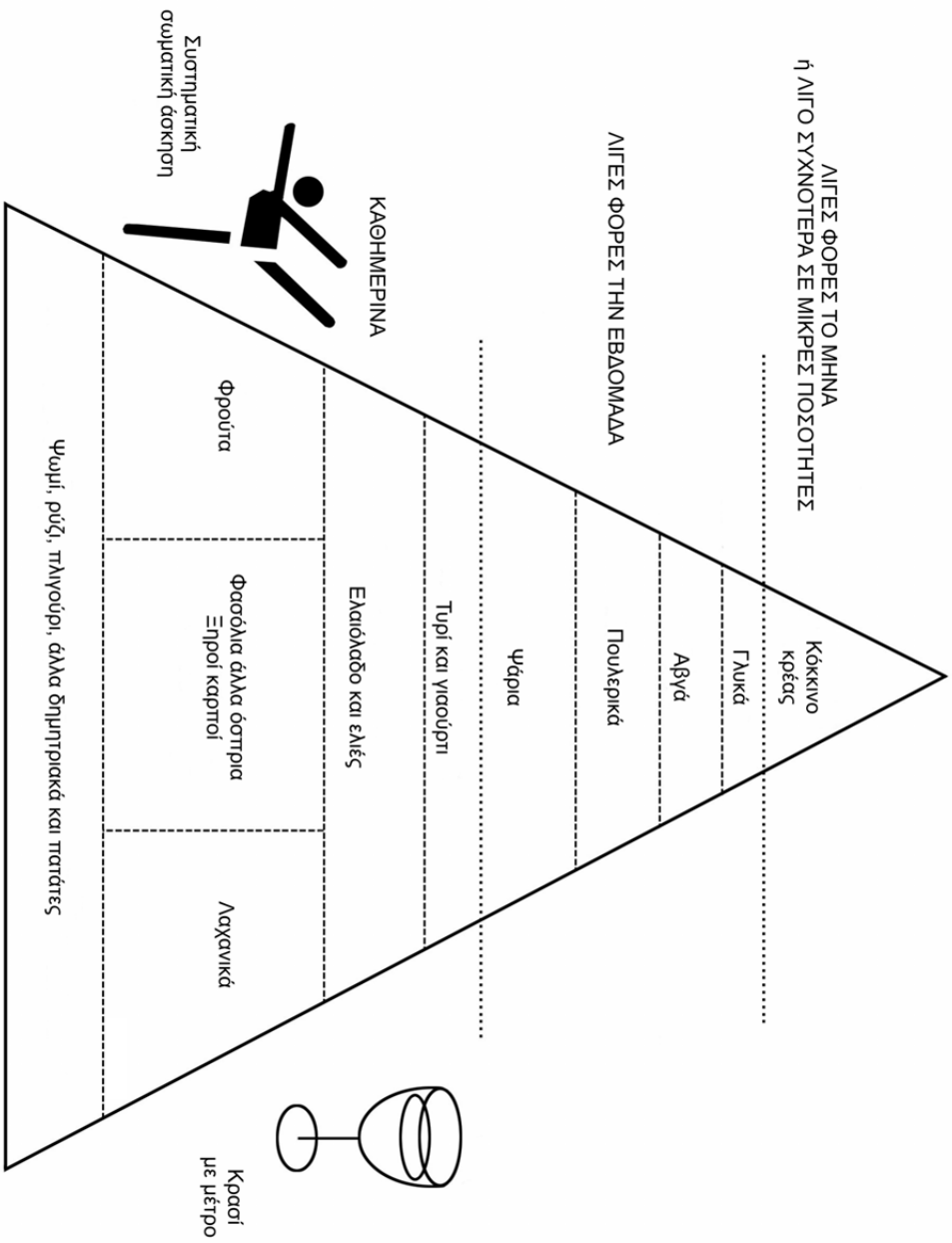

ΔΡΑΣΤΗΡΙΟΤΗΤΑ 3: ΕΙΚΟΝΑ «Η ΜΕΣΟΓΕΙΑΚΗ ΔΙΑΤΡΟΦΗ»

ΦΥΛΛΟ ΕΡΓΑΣΙΑΣ 18: ΣΕΡΦΑΡΟΝΤΑΣ ΣΤΟ ΚΥΚΛΟΦΟΡΙΚΟ ΣΥΣΤΗΜΑ ΤΟΥ ΑΝΘΡΩΠΟΥ

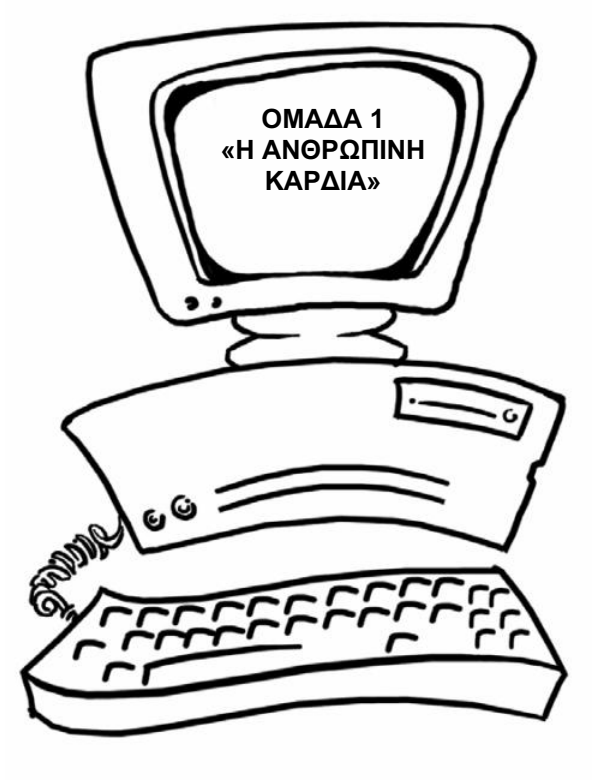

Σας έχει ανατεθεί, ως ομάδα, να ετοιμάσετε μια ιστοσελίδα με θέμα την ανθρώπινη καρδιά.

1. Συζητήστε μεταξύ σας για τη θεματολογία της ιστοσελίδας. Μην παραλείψετε να συμπεριλάβετε θέματα όπως: η θέση της καρδιάς στο σώμα, το μέγεθός της, η εσωτερική δομή (ανατομία) και η λειτουργία της, με τι μοιάζει κ.ά. Θα χρειαστεί να διαβάσετε το σχετικό μάθημα για την ανθρώπινη καρδιά από το σχολικό σας βιβλίο.

2. Ετοιμάστε, στο φύλλο χαρτιού που σας δίνεται, την ιστοσελίδα σας, για να τη μοιράσετε στους συμμαθητές σας. Θα χρειαστεί να σημειώσετε τη διεύθυνση του δικτυακού τόπου (www. _ _ _ _ _ _ _ .gr) και να διαμορφώσετε το περιεχόμενο με τα θέματα – συνδέσεις.

3. Συζητήστε μεταξύ σας για τον τρόπο παρουσίασης της ιστοσελίδας. Η παρουσίαση στην τάξη θα είναι προφορική. Μπορείτε να επιλέξετε τον τρόπο παρουσίασης της αρεσκείας σας, όπως: κατασκευή αφίσας με σχέδια δικά σας ή από αυτά που σας έδωσε ο καθηγητής σας, διαφάνεια με εικόνα της εσωτερικής δομής της καρδιάς, παιχνίδι ρόλων που εσείς θα παίξετε, ένα κουίζ αλληλεπιδραστικό (ερωτήσεις – απαντήσεις) κ.ά.

4. Ετοιμαστείτε για την παρουσίαση στην τάξη.

Χρόνος προετοιμασίας 30 λεπτά!

ΚΑΛΗ ΕΠΙΤΥΧΙΑ!

ΙΣΤΟΣΕΛΙΔΑ: «Η ΑΝΘΡΩΠΙΝΗ ΚΑΡΔΙΑ»

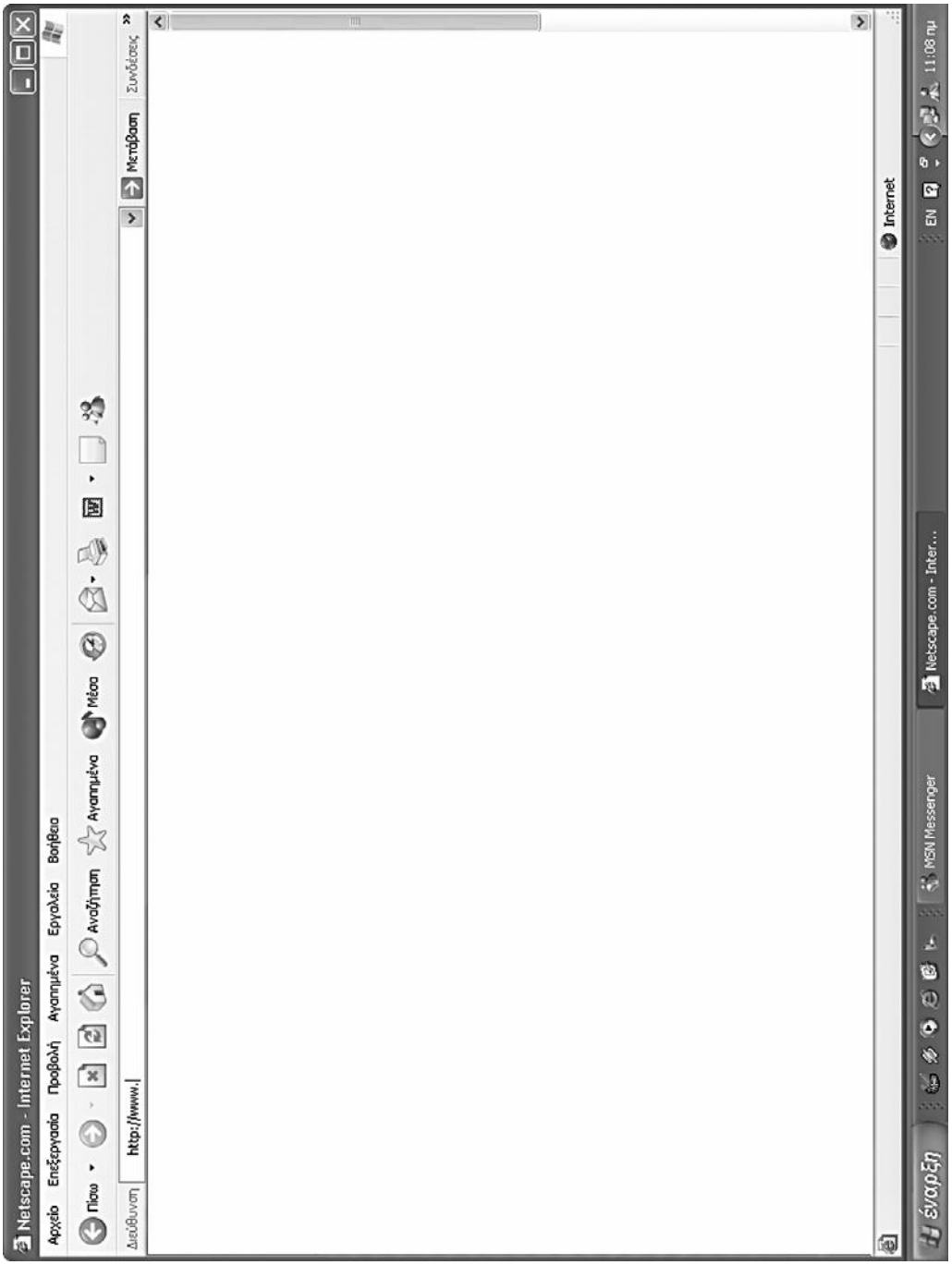

ΦΥΛΛΟ ΕΡΓΑΣΙΑΣ 18: ΣΕΡΦΑΡΟΝΤΑΣ ΣΤΟ ΚΥΚΛΟΦΟΡΙΚΟ ΣΥΣΤΗΜΑ ΤΟΥ ΑΝΘΡΩΠΟΥ

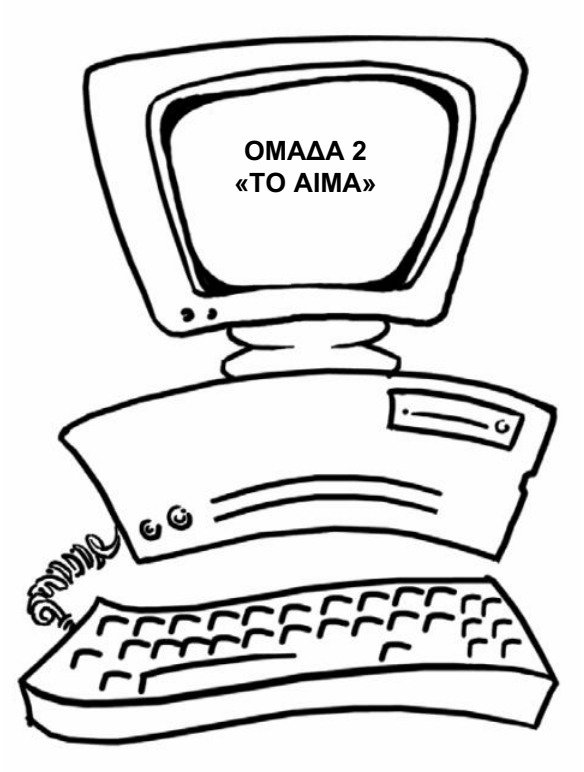

Σας έχει ανατεθεί, ως ομάδα, να ετοιμάσετε μια ιστοσελίδα με θέμα το αίμα.

1. Συζητήστε μεταξύ σας για τη θεματολογία της ιστοσελίδας. Μην παραλείψετε να συμπεριλάβετε θέματα όπως: τα συστατικά του αίματος, περιγραφή και λειτουργία κάθε συστατικού (πλάσμα, ερυθρά αιμοσφαίρια, λευκά αιμοσφαίρια, αιμοπετάλια), τις ομάδες αίματος κ.ά. Θα χρειαστεί να διαβάσετε το σχετικό μάθημα για το αίμα από το σχολικό σας βιβλίο.

2. Ετοιμάστε, στο φύλλο χαρτιού που σας δίνεται, την ιστοσελίδα σας, για να τη μοιράσετε στους συμμαθητές σας. Θα χρειαστεί να σημειώσετε τη διεύθυνση του δικτυακού τόπου (www. _ _ _ _ _ _ _ .gr) και να διαμορφώσετε το περιεχόμενο με τα θέματα – συνδέσεις.

3. Συζητήστε μεταξύ σας για τον τρόπο παρουσίασης της ιστοσελίδας. Η παρουσίαση στην τάξη θα είναι προφορική. Μπορείτε να επιλέξετε τον τρόπο παρουσίασης της αρεσκείας σας, όπως κατασκευή αφίσας με σχέδια δικά σας ή από αυτά που σας έδωσε ο καθηγητής σας, διαφάνεια με εικόνα κάθε συστατικού του αίματος, δραματοποίηση (σκετς) για τη μετάγγιση, ένα κουίζ αλληλεπιδραστικό (ερωτήσεις – απαντήσεις) κ.ά.

4. Ετοιμαστείτε για την παρουσίαση στην τάξη.

Χρόνος προετοιμασίας 30 λεπτά!

ΚΑΛΗ ΕΠΙΤΥΧΙΑ!

ΙΣΤΟΣΕΛΙΔΑ: «ΤΟ ΑΙΜΑ»

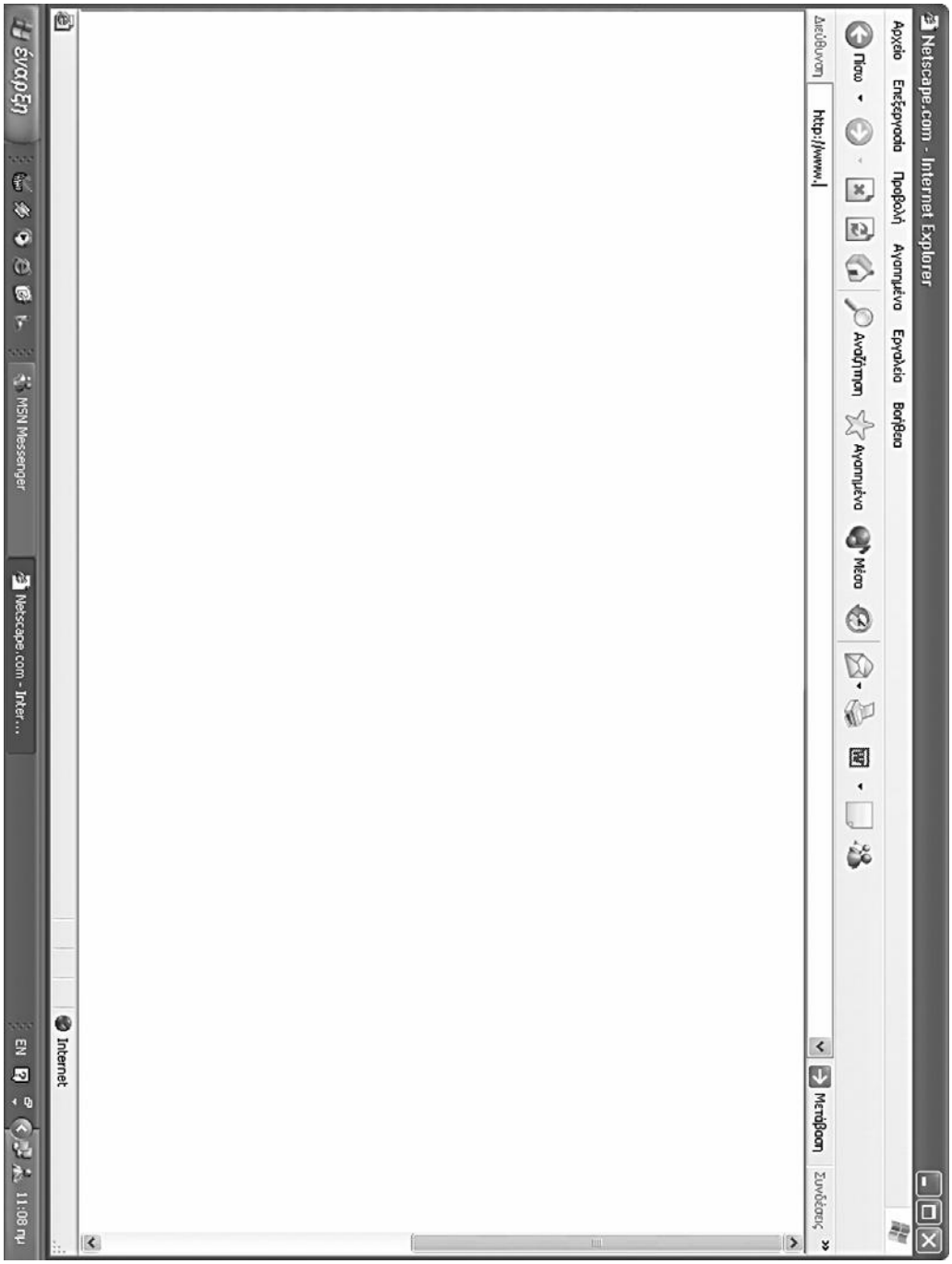

ΦΥΛΛΟ ΕΡΓΑΣΙΑΣ 18: ΣΕΡΦΑΡΟΝΤΑΣ ΣΤΟ ΚΥΚΛΟΦΟΡΙΚΟ ΣΥΣΤΗΜΑ ΤΟΥ ΑΝΘΡΩΠΟΥ

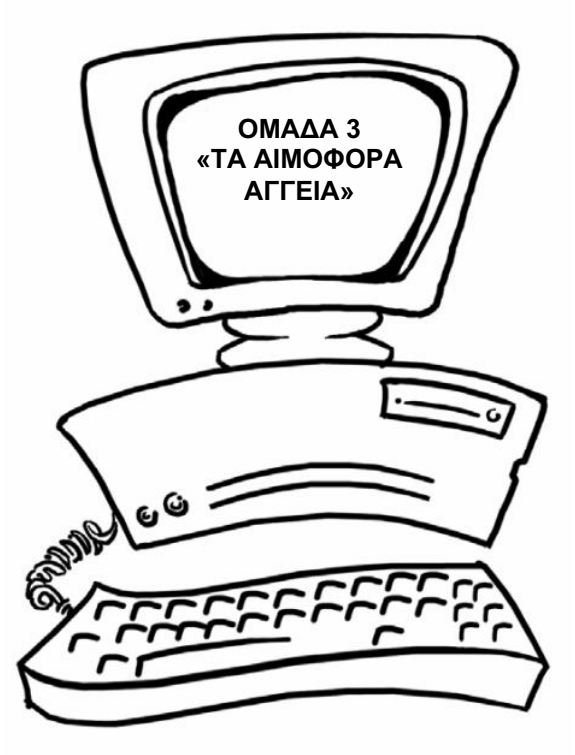

Σας έχει ανατεθεί, ως ομάδα, να ετοιμάσετε μια ιστοσελίδα με θέμα τα αιμοφόρα αγγεία.

1. Συζητήστε μεταξύ σας για τη θεματολογία της ιστοσελίδας. Μην παραλείψετε να συμπεριλάβετε θέματα όπως: δομή των αιμοφόρων αγγείων, χαρακτηριστικά τους, διαφορές κ.ά. Θα χρειαστεί να διαβάσετε το σχετικό μάθημα για τα αιμοφόρα αγγεία από το σχολικό σας βιβλίο.

2. Ετοιμάστε, στο φύλλο χαρτιού που σας δίνεται, την ιστοσελίδα σας, για να τη μοιράσετε στους συμμαθητές σας. Θα χρειαστεί να σημειώσετε τη διεύθυνση του δικτυακού τόπου (www. _ _ _ _ _ _ _ .gr) και να διαμορφώσετε το περιεχόμενο με τα θέματα – συνδέσεις.

3. Συζητήστε μεταξύ σας για τον τρόπο παρουσίασης της ιστοσελίδας. Η παρουσίαση στην τάξη θα είναι προφορική. Μπορείτε να επιλέξετε τον τρόπο παρουσίασης της αρεσκείας σας, όπως κατασκευή αφίσας με σχέδια δικά σας ή από αυτά που σας έδωσε ο καθηγητής σας, διαφάνεια με εικόνα κάθε είδους αγγείου, κουίζ αλληλεπιδραστικό (ερωτήσεις - απαντήσεις) κ.ά.

4. Ετοιμαστείτε για την παρουσίαση στην τάξη.

Χρόνος προετοιμασίας 30 λεπτά!

ΚΑΛΗ ΕΠΙΤΥΧΙΑ!

ΙΣΤΟΣΕΛΙΔΑ: «ΤΑ ΑΙΜΟΦΟΡΑ ΑΓΓΕΙΑ»

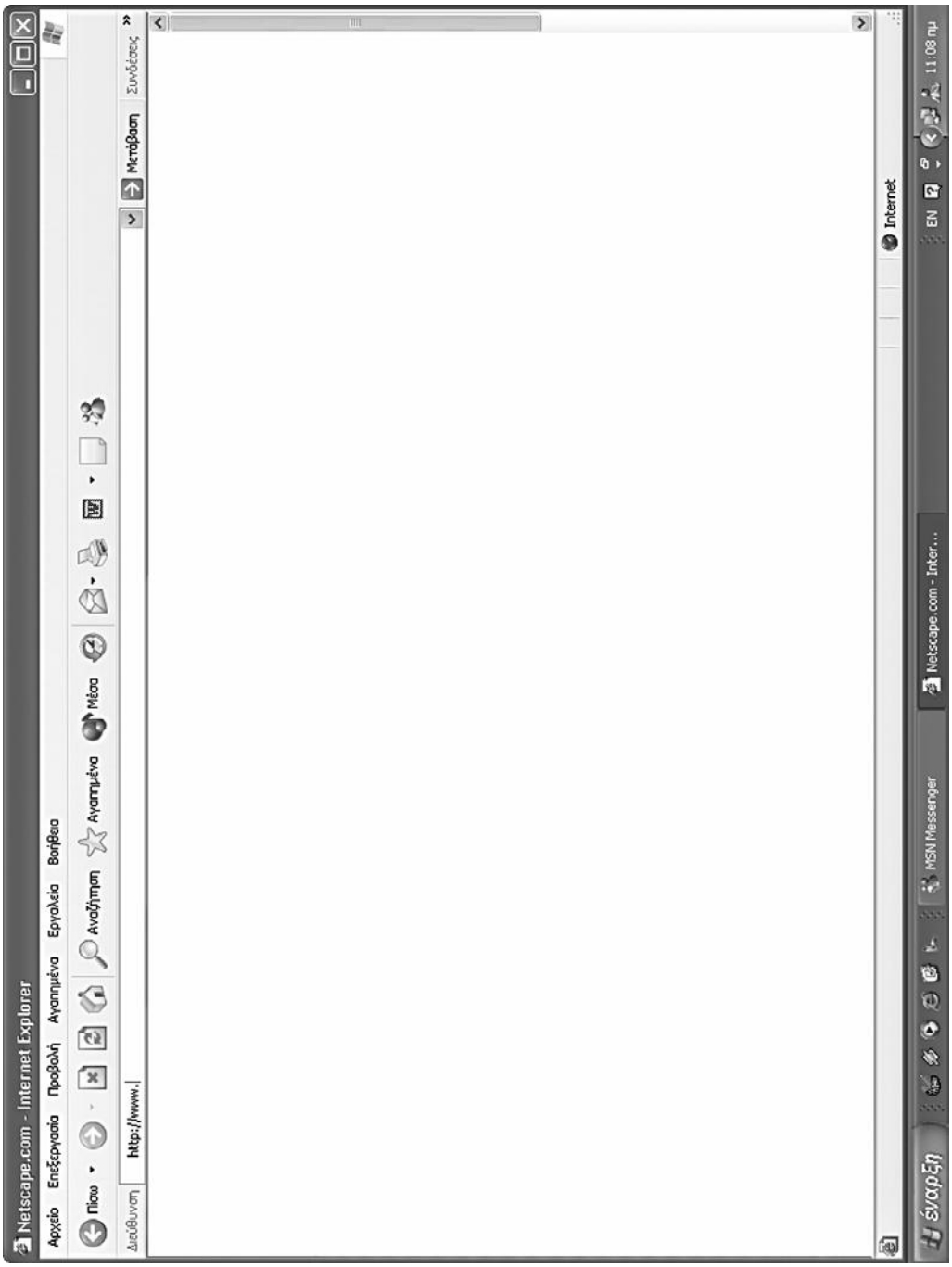

ΦΥΛΛΟ ΕΡΓΑΣΙΑΣ 19: Η ΚΑΡΔΙΑ ΜΑΣ

1. Η καρδιά είναι ένα ζωτικό όργανο του ανθρώπινου σώματος και λειτουργεί σε όλη μας τη ζωή σαν διπλή αντλία.

− Εντοπίστε στο πρόπλασμα του ανθρώπινου σώματος την καρδιά και μετά ο καθένας τη θέση της δικής του καρδιάς στο σώμα του.

− Σφίξτε τη γροθιά σας και θα έχετε το μέγεθος της καρδιάς σας.

− Για να καταλάβετε το ρόλο της καρδιάς σαν διπλής αντλίας, ένας από σας:

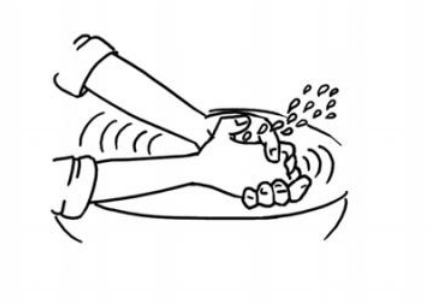

- Στην αρχή να βάλει τα χέρια του στο νερό της λεκάνης (που αντιστοιχεί στο αίμα) και να τα ανοίγει και να τα κλείνει, όπως φαίνεται στο παρακάτω σχέδιο.

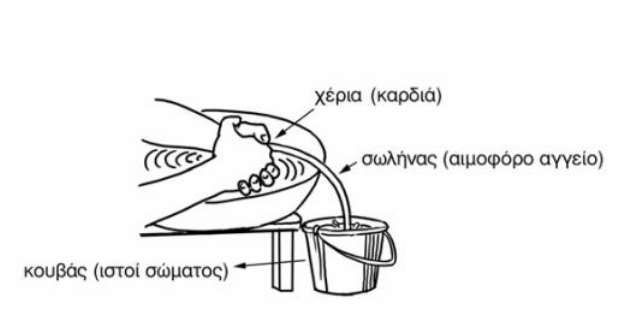

- Στη συνέχεια, να πάρει το λάστιχο (που αντιστοιχεί στα αιμοφόρα αγγεία) και να βάλει τη μια άκρη του σε έναν κουβά (που αντιστοιχεί στους ιστούς του σώματος) και την άλλη άκρη να την κρατήσει ανάμεσα στα χέρια του, όπως φαίνεται στο παρακάτω σχέδιο.

- Στο τέλος, να ανοίγει και να κλείνει τις παλάμες των χεριών του, για να αναπαραστήσει τη χαλάρωση και τη συστολή των μυών της καρδιάς.

2.

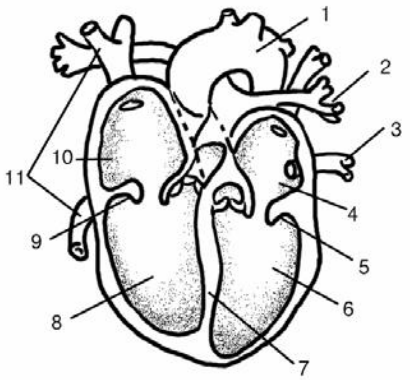

Η παρακάτω εικόνα δείχνει το εσωτερικό της καρδιάς με τα αγγεία.

− Μελετήστε την εικόνα και χρωματίστε τα μέρη της καρδιάς και τα αγγεία

1. Αορτή
2. Πνευμονική αρτηρία
3. Πνευμονικές φλέβες
4. Αριστερός κόλπος
5. Βαλβίδα
6. Αριστερή κοιλία
7. Χώρισμα κοιλιών
8. Δεξιά κοιλία
9. Βαλβίδα
10. Δεξιός κόλπος
11. Άνω και κάτω κοίλη φλέβα

− Συμπληρώστε τα κενά στο κείμενο που ακολουθεί:

Η ανθρώπινη καρδιά αποτελείται από δύο …… στο επάνω μέρος και από δύο …… στο κάτω μέρος. Το αίμα φτάνει στην καρδιά από τους ιστούς του σώματος στον …….. ……. με την …… φλέβα και κινείται προς την …… ……. Στη συνέχεια φεύγει στους πνεύμονες με την …… αρτηρία. Το αίμα από τους πνεύμονες φτάνει στην καρδιά στον …… ……. με τις ……. φλέβες, στη συνέχεια κινείται προς την …… …….. και φεύγει για τους ιστούς του σώματος με την ……..

3.

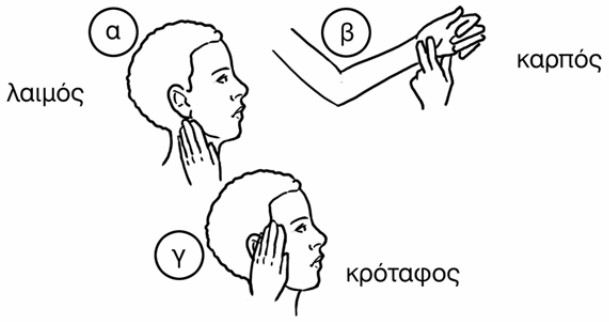

Η λειτουργία της καρδιάς περιλαμβάνει τρεις φάσεις: τη ***συστολή των κόλπων***, τη ***συστολή των κοιλιών*** και τη ***διαστολή της καρδιάς***. Αυτή η ρυθμική συστολή και διαστολή της καρδιάς λέγεται ***καρδιακός παλμός***. Αυτός μεταφέρεται το ίδιο σε όλα τα αγγεία του σώματος και μπορεί να γίνει αντιληπτός μόνο στα αγγεία που είναι κοντά στην επιφάνεια του δέρματος, όπως στο λαιμό (α), στον καρπό (β), στον κρόταφο (γ).

   Ο αριθμός των καρδιακών παλμών που αντιστοιχούν σε ένα λεπτό λέγεται ***σφυγμός*** και μπορείτε να τον μετρήσετε, αν πιέσετε ελαφρά με τα μεσαία σας δάχτυλα ένα από τα σημεία που φαίνονται στα παρακάτω σχέδια:

- Μετρήστε τους παλμούς σας (χτύπους) στον καρπό του αριστερού χεριού σας για 15 δευτερόλεπτα. Τον αριθμό που βρήκατε θα τον πολλαπλασιάσετε με το 4 για να βρείτε το σφυγμό σας.
- Γράψτε το σφυγμό σας …….
  - Υπάρχει διαφορά ανάμεσα στους σφυγμούς σας; ΝΑΙ / ΟΧΙ (υπογράμμισε)
- Τρέξτε επιτόπου για 1 λεπτό και ξαναμετρήστε το σφυγμό σας.
  - Είναι ο ίδιος με αυτόν που βρήκατε προηγουμένως; ΝΑΙ ή ΟΧΙ (υπογράμμισε)
  - Συζητήστε μεταξύ σας γιατί συμβαίνει αυτό.

ΦΥΛΛΟ ΕΡΓΑΣΙΑΣ 20: ΚΥΚΛΟΦΟΡΙΑ ΤΟΥ ΑΙΜΑΤΟΣ

Η κυκλοφορία του αίματος στον άνθρωπο είναι διπλή, γιατί περιλαμβάνει τη μικρή και τη μεγάλη κυκλοφορία. Το τμήμα της κυκλοφορίας του αίματος από την καρδιά στους πνεύμονες και επιστροφή πάλι στην καρδιά λέγεται ***μικρή κυκλοφορία***, ενώ το τμήμα της κυκλοφορίας από την καρδιά στους ιστούς και επιστροφή πάλι στην καρδιά λέγεται ***μεγάλη κυκλοφορία***.

− Ετοιμαστείτε να παίξετε την κυκλοφορία του αίματος, με βάση τις παρακάτω οδηγίες:

ΟΔΗΓΙΕΣ ΓΙΑ ΤΗΝ ΠΡΟΕΤΟΙΜΑΣΙΑ ΤΟΥ ΠΑΙΧΝΙΔΙΟΥ

1.

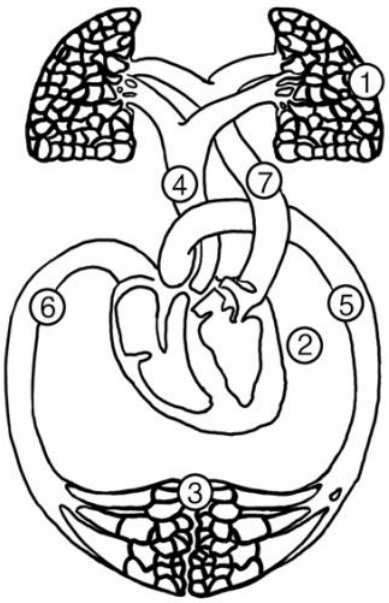

Μελετήστε την παρακάτω εικόνα με την κυκλοφορία του αίματος (ανάλογη εικόνα είναι σχεδιασμένη στο δάπεδο της αίθουσας).

1. πνεύμονες
2. καρδιά
3. ιστοί με τριχοειδή αγγεία
4. πνευμονική αρτηρία
5. αορτή
6. άνω και κάτω κοίλη φλέβα
7. πνευμονική φλέβα

- Εντοπίστε στην παραπάνω εικόνα την καρδιά, τους πνεύμονες, τις αρτηρίες (αορτή, πνευμονική αρτηρία), τις φλέβες (άνω και κάτω κοίλη φλέβα, πνευμονική φλέβα), τα τριχοειδή αγγεία και τους ιστούς του σώματος.

- Συζητήστε στην ομάδα σας για τη διαδρομή που κάνει το αίμα στη μικρή και στη μεγάλη κυκλοφορία.

2. Ετοιμαστείτε για τους ρόλους σας:

ΟΜΑΔΑ 1η (όργανα): Θα εξηγήσετε το έργο της καρδιάς, των πνευμόνων.

ΟΜΑΔΑ 2η (αγγεία): Θα εξηγήσετε το έργο των φλεβών, των αρτηριών και των τριχοειδών αγγείων.

ΟΜΑΔΑ 3η (αίμα): Κατά τη διαδρομή σας να είστε έτοιμοι να εξηγήσετε τι συμβαίνει με το αίμα στην κυκλοφορία (πνεύμονες – ιστοί).

ΟΔΗΓΙΕΣ ΓΙΑ ΤΗΝ ΥΛΟΠΟΙΗΣΗ ΤΟΥ ΠΑΙΧΝΙΔΙΟΥ

- Τα παιδιά της 1ης ΟΜΑΔΑΣ (όργανα) δείχνετε στο σχέδιο της κυκλοφορίας του αίματος (πάτωμα) τη θέση της καρδιάς, των πνευμόνων και εξηγείτε στην τάξη τι δουλειά κάνετε στην κυκλοφορία του αίματος.

- Τα παιδιά της 2ης ΟΜΑΔΑΣ (αγγεία) δείχνετε στο σχέδιο της κυκλοφορίας του αίματος (πάτωμα) τις αρτηρίες (αορτή, πνευμονική αρτηρία), τις φλέβες (άνω και κάτω κοίλη φλέβα, πνευμονική φλέβα), τους ιστούς με τα τριχοειδή αγγεία και εξηγείτε το ρόλο σας στην κυκλοφορία.

- Τα παιδιά της 3ης ΟΜΑΔΑΣ (αίμα) τρέχοντας κατά μήκος της διαδρομής της κυκλοφορίας εξηγείτε το ρόλο σας φτάνοντας στους πνεύμονες, στην καρδιά και στους ιστούς.

ΜΕΤΑ ΤΟ ΤΕΛΟΣ ΤΟΥ ΠΑΙΧΝΙΔΙΟΥ

Όλες οι ομάδες καθίστε στις θέσεις σας και ετοιμαστείτε για τη συζήτηση στην τάξη.

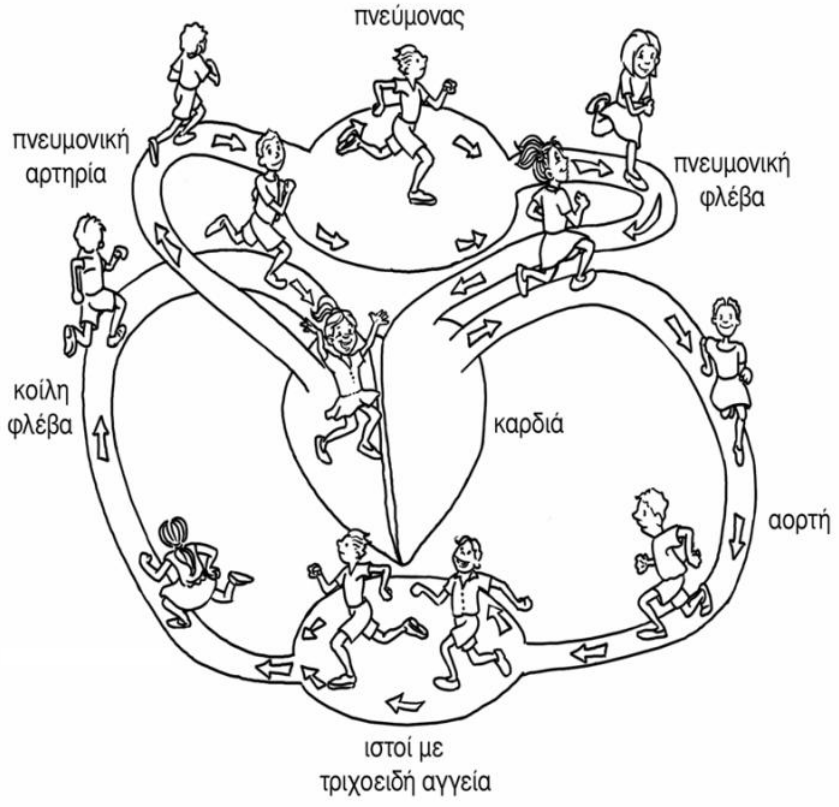

ΠΑΙΧΝΙΔΙ «Η ΚΥΚΛΟΦΟΡΙΑ ΤΟΥ ΑΙΜΑΤΟΣ»

(ΣΧΕΔΙΟ ΣΤΟ ΠΑΤΩΜΑ)

ΦΥΛΛΟ ΕΡΓΑΣΙΑΣ 21: Η ΑΝΑΠΝΟΗ ΣΤΟΝ ΑΝΘΡΩΠΟ

Τα όργανα του ανθρώπινου σώματος που σχετίζονται με την αναπνοή αποτελούν το ***αναπνευστικό σύστημα***.

1. Το αναπνευστικό σύστημα στον άνθρωπο αποτελείται από τα εξής μέρη (όργανα): ΜΥΤΗ, ΣΤΟΜΑ, ΦΑΡΥΓΓΑΣ, ΛΑΡΥΓΓΑΣ, ΤΡΑΧΕΙΑ, ΔΕΞΙΟΣ ΒΡΟΓΧΟΣ, ΑΡΙΣΤΕΡΟΣ ΒΡΟΓΧΟΣ, ΠΝΕΥΜΟΝΕΣ, ΒΡΟΓΧΙΚΟ ΔΕΝΔΡΟ, ΚΥΨΕΛΙΔΕΣ, ΔΙΑΦΡΑΓΜΑ.

− Βρείτε καθεμία από τις παραπάνω λέξεις στο παρακάτω κρυπτόλεξο, ψάχνοντας οριζόντια, κάθετα και διαγώνια.

ΚΑΛΗ ΔΙΑΣΚΕΔΑΣΗ!

Α	**Β**	*Ε*	**Α**	**Σ**	**Ι**	**Α**	**Χ**	**Ε**	**Π**	**Δ**	**Σ**	**Α**	**Χ**	**Α**
Β	**Ρ**	**Κ**	**Ι**	**Τ**	**Α**	**Κ**	**Α**	**Ζ**	**Τ**	**Ι**	**Τ**	**Σ**	**Η**	**Δ**
Ε	**Ο**	**Ι**	**Θ**	**Α**	**Ψ**	**Μ**	**Υ**	**Τ**	**Η**	**Β**	**Ρ**	**Τ**	**Δ**	**Φ**
Ι	**Γ**	**Ο**	**Σ**	**Κ**	**Δ**	**Ε**	**Λ**	**Ψ**	**Η**	**Φ**	**Α**	**Ω**	**Χ**	**Α**
Κ	**Χ**	**Ι**	**Ω**	**Τ**	**Σ**	**Ι**	**Δ**	**Α**	**Ε**	**Ο**	**Χ**	**Υ**	**Ι**	**Ρ**
Α	**Ι**	**Φ**	**Υ**	**Σ**	**Ε**	**Π**	**Α**	**Ι**	**Κ**	**Λ**	**Ε**	**Α**	**Β**	**Υ**
Ν	**Κ**	**Ε**	**Α**	**Ι**	**Θ**	**Ρ**	**Α**	**Φ**	**Λ**	**Χ**	**Ι**	**Μ**	**Ξ**	**Γ**
Β	**Ο**	**Μ**	**Μ**	**Α**	**Ι**	**Β**	**Ο**	**Χ**	**Ρ**	**Ζ**	**Α**	**Δ**	**Η**	**Γ**
Γ	**Δ**	**Σ**	**Υ**	**Ο**	**Ψ**	**Ρ**	**Γ**	**Σ**	**Ν**	**Α**	**Η**	**Ρ**	**Ε**	**Α**
Π	**Ε**	**Δ**	**Ε**	**Ξ**	**Ι**	**Ο**	**Σ**	**Β**	**Ρ**	**Ο**	**Γ**	**Χ**	**Ο**	**Σ**
Η	**Ν**	**Ε**	**Δ**	**Ι**	**Β**	**Ι**	**Δ**	**Ρ**	**Κ**	**Ρ**	**Σ**	**Μ**	**Χ**	**Α**
Λ	**Δ**	**Σ**	**Π**	**Ν**	**Ε**	**Υ**	**Μ**	**Ο**	**Ν**	**Ε**	**Σ**	**Φ**	**Α**	**Σ**
Φ	**Ρ**	**Α**	**Δ**	**Ο**	**Ν**	**Ε**	**Σ**	**Γ**	**Ο**	**Μ**	**Τ**	**Ο**	**Φ**	**Ι**
Γ	**Ο**	**Σ**	**Ω**	**Η**	**Ε**	**Υ**	**Η**	**Χ**	**Α**	**Τ**	**Ο**	**Ξ**	**Γ**	**Δ**
Η	**Ε**	**Χ**	**Ε**	**Σ**	**Α**	**Ο**	**Τ**	**Ο**	**Δ**	**Ι**	**Μ**	**Υ**	**Α**	**Σ**
Ε	**Λ**	**Α**	**Ρ**	**Υ**	**Γ**	**Γ**	**Α**	**Σ**	**Ι**	**Β**	**Α**	**Σ**	**Ν**	**Ο**

2.

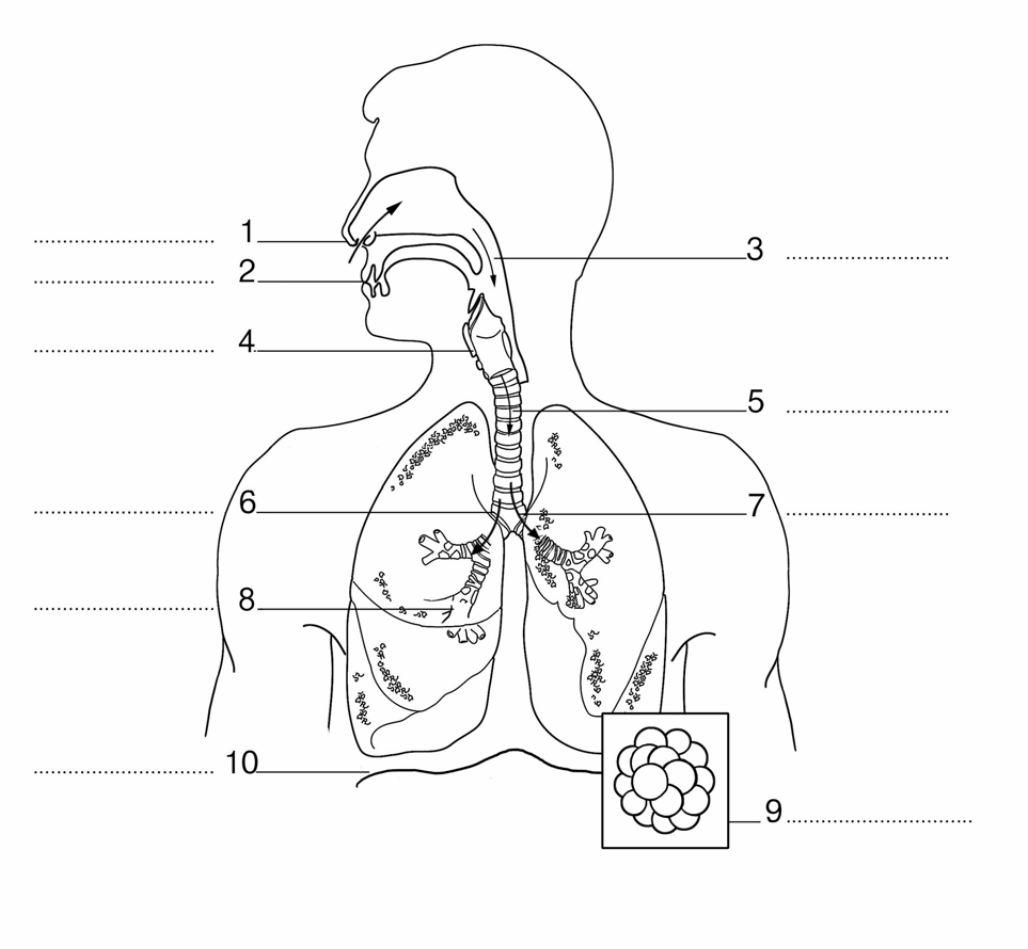

Στο διάγραμμα που ακολουθεί φαίνονται τα μέρη (όργανα) του αναπνευστικού συστήματος του ανθρώπου και με τα βέλη σημειώνεται η πορεία του αέρα στο εσωτερικό του.

− Χρωματίστε τα μέρη του αναπνευστικού συστήματος με διαφορετικά χρώματα.

− Διαβάστε τη λειτουργία κάθε οργάνου του αναπνευστικού συστήματος στο ενημερωτικό κείμενο. Συμπληρώστε στις ενδείξεις τα ονόματα των οργάνων του αναπνευστικού συστήματος.

− Γράψτε με τη σειρά τα μέρη του αναπνευστικού συστήματος από τα οποία περνάει ο αέρας, για να φτάσει από τη μύτη (ρινική κοιλότητα) στις πνευμονικές κυψελίδες:

ρινική κοιλότητα

↓

……..

↓

……..

↓

……

↓

……

↓

……

↓

πνευμονικές κυψελίδες

3. Στις ***πνευμονικές κυψελίδες***, που μοιάζουν με τσαμπιά από σταφύλια, το αίμα που φτάνει με την κυκλοφορία του αίματος αφήνει το ***διοξείδιο του άνθρακα*** και παίρνει το ***οξυγόνο***. Η διαδικασία αυτή λέγεται ***ανταλλαγή* αερίων**.

− Για να καταλάβετε πώς γίνεται η ανταλλαγή των αερίων, παίξτε το παιχνίδι «Ανταλλαγή αερίων στις πνευμονικές κυψελίδες».

Θα χρειαστείτε:

- άσπρα σπόρια, που θα παριστάνουν το οξυγόνο,
- φακές, που θα παριστάνουν το διοξείδιο του άνθρακα και
- καπάκια από μπουκάλια, που θα παριστάνουν τα ερυθρά αιμοσφαίρια.

ΟΔΗΓΙΕΣ ΠΑΙΧΝΙΔΙΟΥ

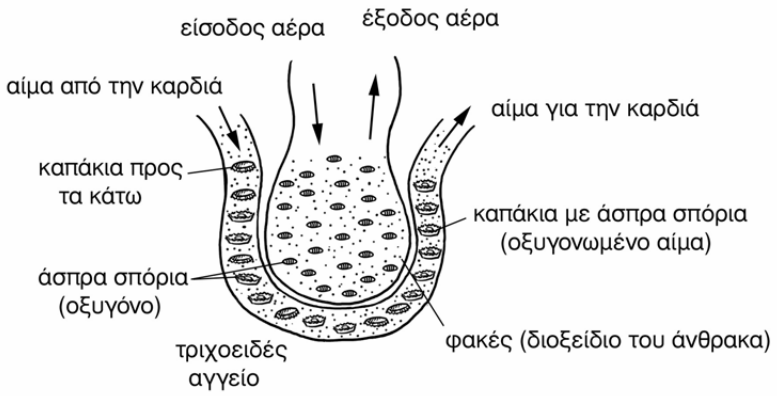

- Σχεδιάστε σε ένα μεγάλο φύλλο χαρτιού μια πνευμονική κυψελίδα και το τριχοειδές αγγείο που την περιβάλλει, όπως στο παρακάτω σχέδιο:

- Χρωματίστε με γαλάζιο χρώμα την πνευμονική κυψελίδα, με μπλε χρώμα το τμήμα του τριχοειδούς αγγείου που προέρχεται από την καρδιά και με κόκκινο χρώμα το τμήμα του τριχοειδούς που οδηγεί στην καρδιά.
- Τακτοποιήστε στο σχεδιάγραμμά σας τα άσπρα σπόρια (οξυγόνο), τις φακές (διοξείδιο του άνθρακα) και τα καπάκια (ερυθρά αιμοσφαίρια), όπως φαίνονται στο παραπάνω σχέδιο.
- Παίξτε το παιχνίδι ως εξής: στο τμήμα του τριχοειδούς αγγείου που προέρχεται από την καρδιά, μετακινήστε τις φακές (διοξείδιο του άνθρακα) από το τριχοειδές αγγείο στην πνευμονική κυψελίδα και γυρίστε τα καπάκια προς τα πάνω. Στο τμήμα του τριχοειδούς αγγείου που οδηγεί στην καρδιά, μετακινήστε τα άσπρα σπόρια (οξυγόνο) από την πνευμονική κυψελίδα στο τριχοειδές αγγείο και τοποθετήστε τα μέσα στα καπάκια.

- Συζητήστε μεταξύ σας τη διαδικασία ανταλλαγής αερίων και ετοιμαστείτε να την περιγράψετε στην τάξη.

ΔΡΑΣΤΗΡΙΟΤΗΤΑ 2: ΕΝΗΜΕΡΩΤΙΚΟ ΚΕΙΜΕΝΟ

ΤΑ ΜΕΡΗ ΚΑΙ ΟΙ ΛΕΙΤΟΥΡΓΙΕΣ ΤΟΥ ΑΝΑΠΝΕΥΣΤΙΚΟΥ ΣΥΣΤΗΜΑΤΟΣ

ΜΥΤΗ (ρινική κοιλότητα)	Μια μύτη είναι μια μύτη! Είναι το όργανο της όσφρησης! Από εδώ ξεκινά το αναπνευστικό σύστημα. Φιλτράρει και υγραίνει τον εισερχόμενο αέρα με τα τριχίδια και τη βλέννα. «Μπρος! έξω μικροοργανισμοί και διοξείδιο του άνθρακα» λέει!
ΣΤΟΜΑ	Η άλλη είσοδος και έξοδος του αέρα και όχι μόνον!
ΦΑΡΥΓΓΑΣ	Το κοινό τμήμα του πεπτικού και του κυκλοφορικού συστήματος. Προσοχή! Δεν είναι δυνατόν να εισπνέεις και να καταπίνεις ταυτόχρονα! Η επιγλωττίδα να είναι καλά…
ΛΑΡΥΓΓΑΣ	Αφήνει να περάσει ο εισερχόμενος αέρας. Όταν, όμως, περνάει ο εξερχόμενος αέρας παράγει με τις φωνητικές χορδές τη φωνή!
ΤΡΑΧΕΙΑ	Είναι ένα σωλήνας από χόνδρινους δακτυλίους που πριν μπει στους πνεύμονες χωρίζεται στους δύο βρόγχους.
ΑΡΙΣΤΕΡΟΣ & ΔΕΞΙΟΣ ΒΡΟΓΧΟΣ	Οδηγούν, αντίστοιχα, στον αριστερό και δεξιό πνεύμονα.
ΒΡΟΓΧΙΚΟ ΔΕΝΔΡΟ	Μοιάζει με κλαδιά δένδρου, που στην άκρη τους βρίσκονται οι πνευμονικές κυψελίδες, που είναι σαν τσαμπιά από σταφύλια!
ΠΝΕΥΜΟΝΙΚΕΣ ΚΥΨΕΛΙΔΕΣ	Μοιάζουν με σάκους αέρα που περιβάλλονται από τριχοειδή αιμοφόρα αγγεία. Εδώ γίνεται η ανταλλαγή των αερίων.
ΔΙΑΦΡΑΓΜΑ	Μυς ανάμεσα στο θώρακα και την κοιλιά. Με τις κινήσεις του μεγαλώνει ή μικραίνει τη θωρακική κοιλότητα, με αποτέλεσμα οι πνεύμονες να διευρύνονται ή να συμπιέζονται και ο αέρας να μπαίνει ή να βγαίνει από τους πνεύμονες.

ΦΥΛΛΟ ΕΡΓΑΣΙΑΣ 22: ΠΩΣ ΛΕΙΤΟΥΡΓΟΥΝ ΟΙ ΠΝΕΥΜΟΝΕΣ;

Πώς γίνεται η αναπνοή;
Με τι μοιάζουν οι πνεύμονες;
Πώς λειτουργούν;
Πώς κρατάνε οι δύτες την αναπνοή τους μέσα στο νερό;

1.

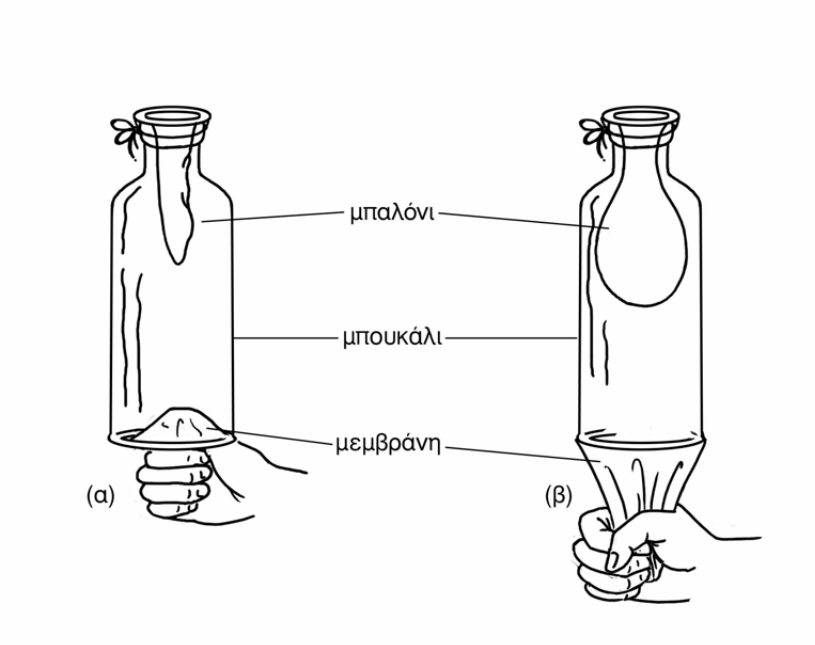

Για να απαντήσετε στα παραπάνω ερωτήματα, θα φτιάξετε μια κατασκευή, ένα μοντέλο του μηχανισμού της αναπνοής, δηλαδή του τρόπου που λειτουργούν οι πνεύμονες.

ΚΑΛΗ ΕΠΙΤΥΧΙΑ!

− Μελετήστε το σχέδιο της κατασκευής και τις οδηγίες που σας δίνονται παρακάτω.

ΟΔΗΓΙΕΣ ΓΙΑ ΤΗΝ ΚΑΤΑΣΚΕΥΗ ΤΟΥ ΜΟΝΤΕΛΟΥ

- Πάρτε το πλαστικό μπουκάλι και κόψτε με ψαλίδι ή κοπίδι ένα μέρος της βάσης του.

- Περάστε το ένα μπαλόνι από το στόμιο του μπουκαλιού στο εσωτερικό του, κρατήστε την άκρη του λαιμού του μπαλονιού απ' έξω και στερεώστε την καλά.

- Κόψτε με ψαλίδι το λαιμό του δεύτερου μπαλονιού. Στερεώστε το υπόλοιπο τμήμα του πάνω στη βάση του μπουκαλιού. Τεντώστε το, για να μη ζαρώνει, και φροντίστε να μην περνάει αέρας.

2. Για να χρησιμοποιήσετε το μοντέλο σας:

(α) Σπρώξτε τη μεμβράνη της βάσης της κατασκευής σας προς τα πάνω και μετά αφήστε την.

(β) Τραβήξτε τη μεμβράνη της βάσης προς τα κάτω και μετά αφήστε την.

- Τι παρατηρείτε να συμβαίνει στο εσωτερικό μπαλόνι;

(α) ……..…….
……
……

(β)……...
……
….……

3. Η αναπνοή στον άνθρωπο περιλαμβάνει δύο φάσεις. Την ***εισπνοή***, που είναι η διαδικασία της εισόδου του αέρα στους πνεύμονες, και την ***εκπνοή***, που είναι η διαδικασία της εξόδου του αέρα από τους πνεύμονες.

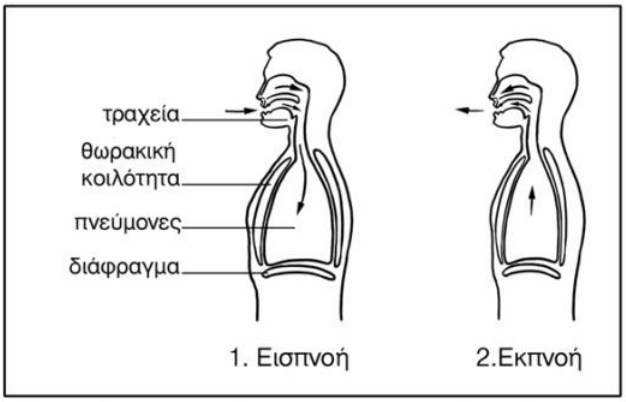

- Μελετήστε τις επόμενες εικόνες της εισπνοής και της εκπνοής:

- Αντιστοιχίστε με βελάκια τα μέρη της κατασκευής σας με τα μέρη του αναπνευστικού συστήματος:

Μπουκάλι	•	• Διάφραγμα
Μπαλόνι	•	• Πνεύμονας
Μεμβράνη βάσης	•	• Θωρακική κοιλότητα

- Συζητήστε μεταξύ σας, ποια κίνηση στην κατασκευή σας αντιστοιχεί στην εισπνοή και ποια στην εκπνοή.

- Συζητήστε μεταξύ σας για τον τρόπο λειτουργίας των πνευμόνων και ετοιμαστείτε για τη συζήτηση στην τάξη.

ΦΥΛΛΟ ΕΡΓΑΣΙΑΣ 23: Η ΑΝΑΠΑΡΑΓΩΓΗ ΣΤΑ ΖΩΑ

1. ***Αναπαραγωγή*** είναι η διαδικασία με την οποία οι οργανισμοί δημιουργούν νέα άτομα, με αποτέλεσμα την αύξηση του αριθμού τους. Αν η αναπαραγωγή γίνεται μόνο από ένα άτομο τότε λέγεται ***μονογονική***, αν όμως χρειάζονται δύο άτομα τότε λέγεται ***αμφιγονική***.

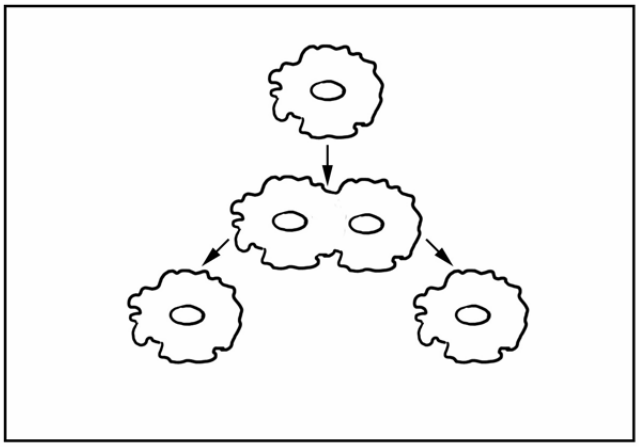

− Μελετήστε τις παρακάτω εικόνες και συμπληρώστε, αντίστοιχα, τους όρους μονογονική και αμφιγονική αναπαραγωγή

……

……

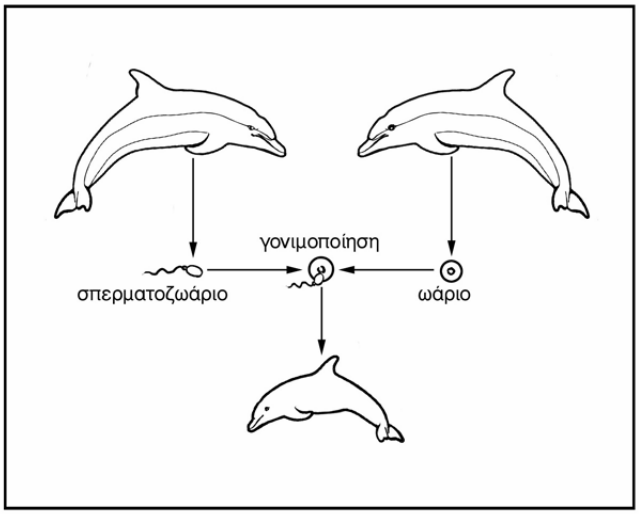

……

……

2. Η ***αμφιγονική αναπαραγωγή*** είναι ο κύριος τρόπος αναπαραγωγής των ζώων. Για να γίνει χρειάζονται δύο άτομα, οι γονείς, οι οποίοι παράγουν ειδικά κύτταρα που λέγονται ***γαμέτες***. Οι θηλυκοί γαμέτες λέγονται ***ωάρια*** και οι αρσενικοί ***σπερματοζωάρια***. Από την ένωση του ωαρίου και του σπερματοζωαρίου, που λέγεται ***γονιμοποίηση***, παράγεται ένα κύτταρο που λέγεται ***ζυγωτό***.

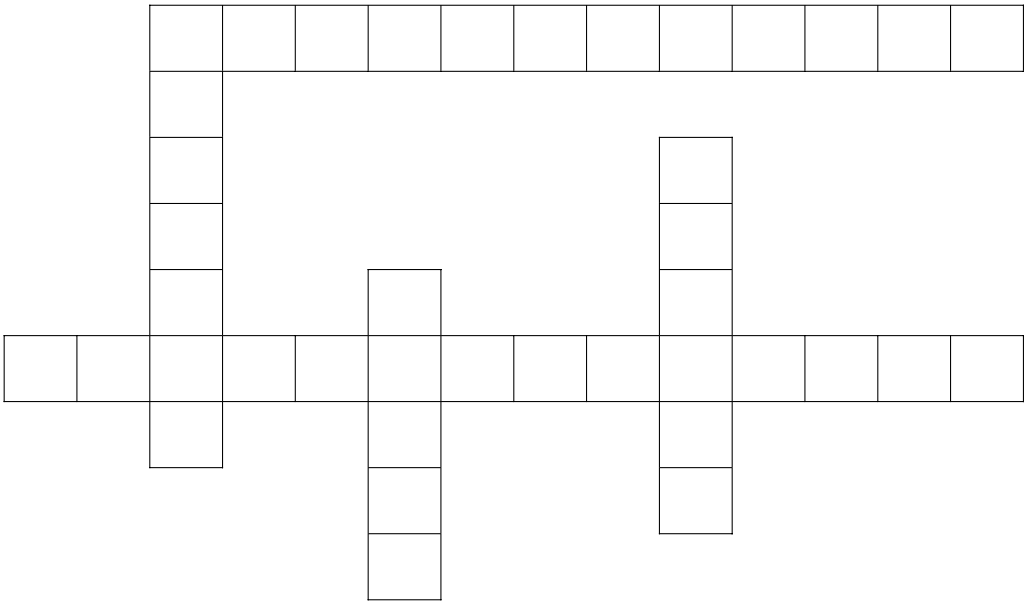

− Τοποθετήστε στο παρακάτω σταυρόλεξο τις λέξεις που αναφέρονται στο κείμενο με έντονα πλάγια γράμματα:

3. Η ανάπτυξη του γονιμοποιημένου ωάριου (ζυγωτού), που δίνει την τελική μορφή στο ζώο, δεν γίνεται κατά τον ίδιο τρόπο σε όλα τα είδη. Κάθε οργανισμός περνάει από διάφορα στάδια ανάπτυξης κατά τη διάρκεια της ζωής του. Το σύνολο των σταδίων αυτών λέγεται ***κύκλος ζωής*** του οργανισμού.

− Μελετήστε τις εικόνες του κύκλου ζωής της πεταλούδας, του ψαριού, του βατράχου, της κότας και του ανθρώπου.

- Συζητήστε μεταξύ σας για τον κύκλο ζωής του κάθε οργανισμού, με τη βοήθεια των εικόνων.

- Συμπληρώστε τον πίνακα που ακολουθεί (κάποιες απαντήσεις είναι ήδη συμπληρωμένες):

Όνομα ζώου	Γεννά αβγά ή νεογνό	Τα νεογέννητα μοιάζουν με τους γονείς ΝΑΙ / ΟΧΙ	Τα νεαρά άτομα τρέφονται με γάλα ή τροφή για ενήλικες	Ονόματα σταδίων της ζωής
Πεταλούδα		ΟΧΙ		
Ψάρι				αβγό - νεαρό άτομο - ενήλικας
Βάτραχος			τροφή για ενήλικες	
Κότα	αβγά			
Άνθρωπος				

- Χρησιμοποιώντας τις πληροφορίες του παραπάνω πίνακα, συζητήστε μεταξύ σας τους κύκλους ζωής δύο οργανισμών που μοιάζουν μεταξύ τους και γράψτε τις ομοιότητες που παρατηρείτε:

……
……
……
……

ΔΡΑΣΤΗΡΙΟΤΗΤΑ 3:

ΚΥΚΛΟΣ ΖΩΗΣ ΠΕΤΑΛΟΥΔΑΣ

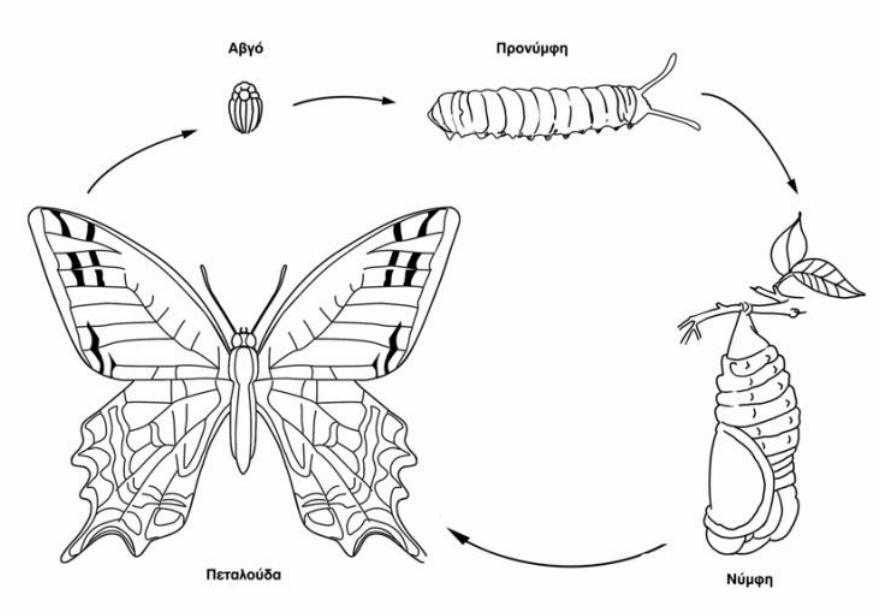

ΚΥΚΛΟΣ ΖΩΗΣ ΨΑΡΙΟΥ

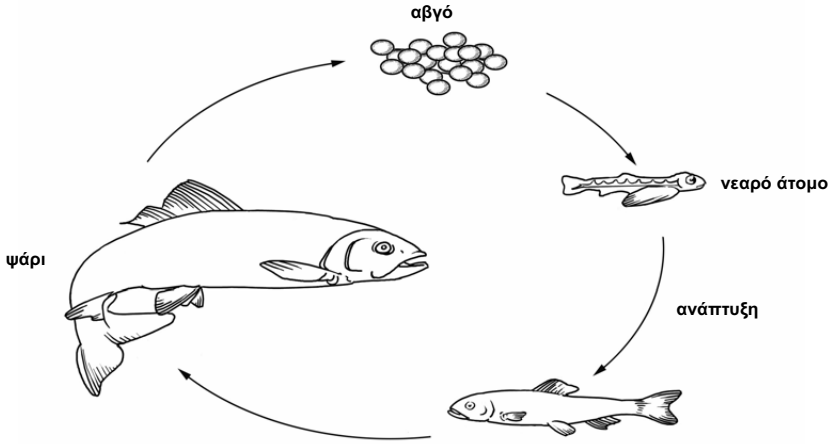

ΚΥΚΛΟΣ ΖΩΗΣ ΚΟΤΑΣ

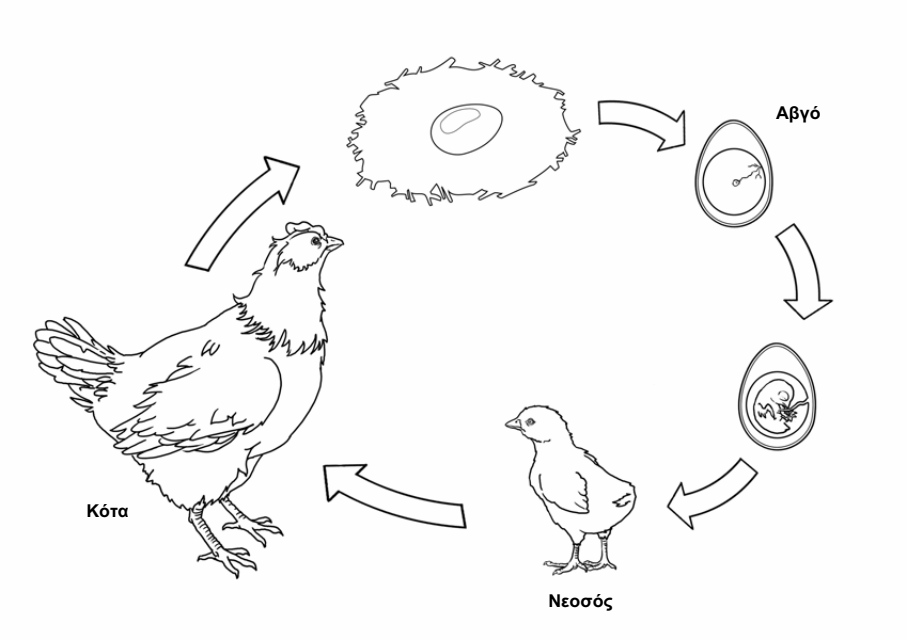

ΚΥΚΛΟΣ ΖΩΗΣ ΒΑΤΡΑΧΟΥ

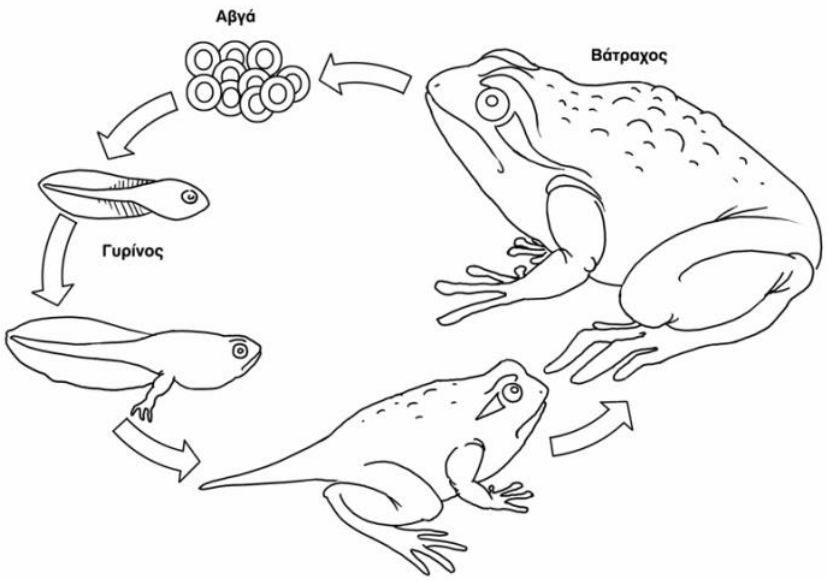

ΔΡΑΣΤΗΡΙΟΤΗΤΑ 3: ΚΥΚΛΟΣ ΖΩΗΣ ΑΝΘΡΩΠΟΥ

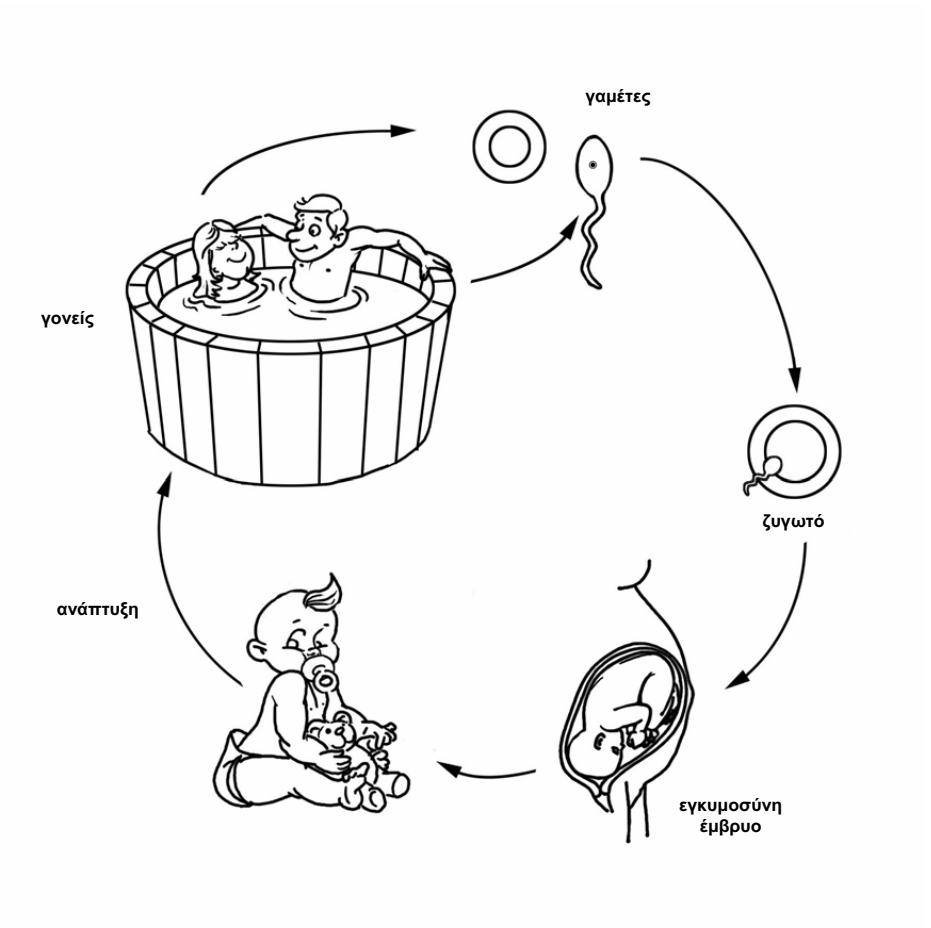

ΦΥΛΛΟ ΕΡΓΑΣΙΑΣ 24: Η ΑΝΑΠΑΡΑΓΩΓΗ ΣΤΟΝ ΑΝΘΡΩΠΟ

1. Το αναπαραγωγικό σύστημα του ανθρώπου είναι διαφορετικό στα δύο φύλα (άνδρα - γυναίκα).

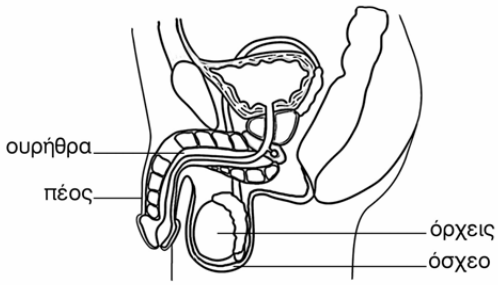

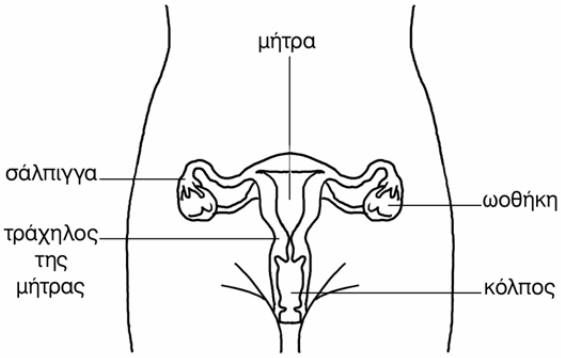

− Μελετήστε τις παρακάτω εικόνες του αναπαραγωγικού συστήματος ενός άνδρα και μιας γυναίκας:

− Συζητήστε μεταξύ σας για τις διαφορές του αναπαραγωγικού συστήματος του άνδρα και της γυναίκας και σημειώστε ένα **Χ** στην αντίστοιχη στήλη του παρακάτω πίνακα εφόσον υπάρχει το αντίστοιχο όργανο:

Όργανα	**Άνδρας**	**Γυναίκα**
Όρχεις		
Μήτρα		
Όσχεο		
Σάλπιγγα		
Πέος		
Ωοθήκη		
Ωάριο		
Σπερματοζωάριο		

2. Η ***γονιμοποίηση*** στον άνθρωπο, δηλαδή η ένωση του ωαρίου με το σπερματοζωάριο, γίνεται στο εσωτερικό της γυναίκας (***εσωτερική γονιμοποίηση***) και μπορεί να γίνει τις ημέρες που ελευθερώνεται ωάριο από την ωοθήκη (***ωορρηξία***).

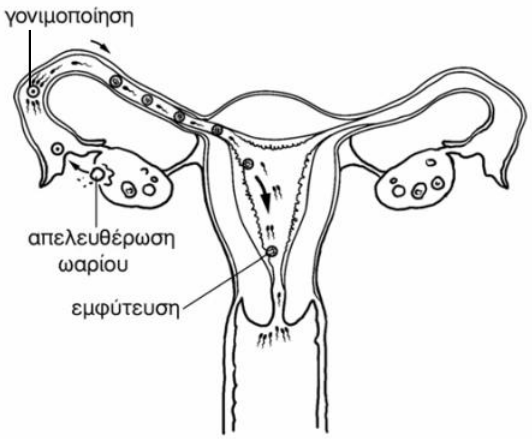

- Μελετήστε την εικόνα και συζητήστε μεταξύ σας την πορεία ανάπτυξης από τη γονιμοποίηση μέχρι την ***εμφύτευση*** στα τοιχώματα της μήτρας.

  - Σε ποιο σημείο του αναπαραγωγικού συστήματος της γυναίκας γίνεται η γονιμοποίηση;

    ……

  - Πού αναπτύσσεται το έμβρυο;

    ……

3.

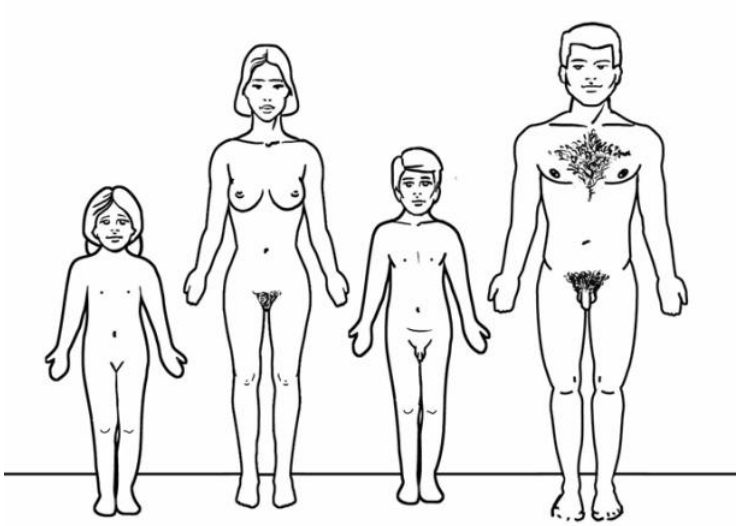

Στην εφηβεία με τη διαδικασία της ωρίμανσης τα αγόρια και τα κορίτσια αλλάζουν και αποκτούν, αντίστοιχα, τα χαρακτηριστικά του άνδρα και της γυναίκας.

- Παρατηρήστε προσεκτικά την παρακάτω εικόνα και συζητήστε μεταξύ σας τις διαφορές ανάμεσα στο κορίτσι και τη γυναίκα και ανάμεσα στο αγόρι και τον άνδρα.

ΦΥΛΛΟ ΕΡΓΑΣΙΑΣ 25: ΤΟ ΑΝΘΡΩΠΙΝΟ ΣΩΜΑ

1. Φαντάσου ότι το «ΑΝΘΡΩΠΙΝΟ ΣΩΜΑ» είναι μια Επιχείρηση και εσύ ως ένα όργανό του, είσαι υπάλληλος της Επιχείρησης αυτής. Πρόσφατα, λόγω αύξησης του κόστους, η Επιχείρηση «ΑΝΘΡΩΠΙΝΟ ΣΩΜΑ» πρέπει να απολύσει εργαζομένους. Χρειάζεται, λοιπόν, να τους γράψεις ένα γράμμα, για να υπερασπιστείς τη θέση σου στην Επιχείρηση. Στο γράμμα θα περιγράψεις τα χαρακτηριστικά του οργάνου που παριστάνεις και θα εξηγήσεις, γιατί είσαι σημαντικό μέλος της Επιχείρησης.

− Ζωγράφισε το όργανο που θα παριστάνεις.

− Για τις πληροφορίες που θα συμπεριλάβεις στο γράμμα, μπορείς να χρησιμοποιήσεις το βιβλίο σου ή να ζητήσεις τη βοήθεια του διπλανού σου ή του καθηγητή σου. Θα χρειαστεί, λοιπόν, να αναφέρεις στο γράμμα:

(1) το όνομα του οργάνου που παριστάνεις
(2) τη θέση σου ως όργανο στο ανθρώπινο σώμα, π.χ. θώρακας, κεφαλή
(3) το σύστημα οργάνων στο οποίο ανήκεις
(4) την εργασία που κάνεις στο σύστημα αυτό
(5) τον κατάλογο των οργάνων που εργάζονται μαζί σου στο σύστημα αυτό
(6) την περιγραφή της λειτουργίας σου στο ανθρώπινο σώμα
(7) πώς κάνεις τις λειτουργίες αυτές
(8) γιατί είσαι σημαντικό όργανο στην εταιρεία και δεν πρέπει να απολυθείς
(9) τι θα συμβεί στο ανθρώπινο σώμα, αν απολυθείς

- Συμπλήρωσε την παρακάτω φόρμα που σου δίνεται ή ακολούθησε το δικό σου τύπο γραφής:

Αγαπητό Ανθρώπινο Σώμα

Ονομάζομαι (1)…… και η θέση μου στο ανθρώπινο σώμα είναι (2) …… Ανήκω στο (3) ……..…. και η εργασία μου είναι (4) ……..….
……
…… Μαζί μου εργάζονται (5) ……..….
…… Η λειτουργία μου στο ανθρώπινο σώμα είναι (6) ……..……
……..……
Καθημερινά (7) ……..…
……
……
……
Θεωρώ ότι είμαι πολύ σημαντικό όργανο γιατί (8) ……
……..…
……
Αν με απολύσετε, (9)……
……
……
Νομίζω ότι θα σκεφτείτε τις συνέπειες μιας ενδεχόμενης απόλυσής μου και δεν θα προχωρήσετε σε μια τέτοια ενέργεια.

Ευχαριστώ για την κατανόησή σας.

Με εκτίμηση

(υπογραφή)

2. Για την παρουσίαση στην τάξη θα χρειαστεί να δείξεις στο ανθρώπινο πρόπλασμα ή στο χάρτη του ανθρώπινου σώματος το όργανο που παριστάνεις και να απαντήσεις σε σχετικές ερωτήσεις των συμμαθητών σου.

ΚΑΛΗ ΕΠΙΤΥΧΙΑ!

Πλήρης αναφορά στο βιβλίο:
Αντωνιάδου, Ν., Ψύλλος, Δ., Τσελφές, Β. και Φασουλόπουλος, Γ. (2004). *Ο Κόσμος της Ζωής – ο Κατασκευασμένος Κόσμος. Δραστηριότητες για τους μαθητές του Γυμνασίου*. Στο πλαίσιο του προγράμματος «Εκπαίδευση Μουσουλμανοπαίδων 2002-2004», Αθήνα, Ελληνικά Γράμματα.

ΥΠΟΥΡΓΕΙΟ ΕΘΝΙΚΗΣ ΠΑΙΔΕΙΑΣ ΚΑΙ ΘΡΗΣΚΕΥΜΑΤΩΝ
ΕΙΔΙΚΗ ΥΠΗΡΕΣΙΑ ΔΙΑΧΕΙΡΙΣΗΣ ΕΠΕΑΕΚ
ΕΥΡΩΠΑΪΚΗ ΕΝΩΣΗ
ΣΥΓΧΡΗΜΑΤΟΔΟΤΗΣΗ
ΕΥΡΩΠΑΪΚΟ ΚΟΙΝΩΝΙΚΟ ΤΑΜΕΙΟ
ΕΥΡΩΠΑΪΚΟ ΤΑΜΕΙΟ ΠΕΡΙΦΕΡΕΙΑΚΗΣ ΑΝΑΠΤΥΞΗΣ

ΕΛΛΑΔΑ 2008

ΠΑΙΔΕΙΑ ΜΠΡΟΣΤΑ
2ο Επιχειρησιακό Πρόγραμμα
Εκπαίδευσης και Αρχικής
Επαγγελματικής Κατάρτισης

Έκδοση της πράξης «Εκπαίδευση Μουσουλμανοπαίδων 2002-2004»,
ΕΠΕΑΕΚ ΙΙ, με συγχρηματοδότηση της Ευρωπαϊκής Ένωσης και του
Ελληνικού Δημοσίου κατά 75% και 25% αντίστοιχα